نماذج امتحانات كتاب الوزارة وأجاباتها

نموذج اختبار (١)

السؤال الاول : (أ) اى العبارات الاتية صحيح وأيهما خطأ ، ولماذا

١- عقد الملك رمسيس الثالث معاهدة مع ملك الحيثيين عام ١٢٧٨ق. م( )

٢- ظهر مصطلح الجيوبولتيك لاول مرة على يد العالم الجغرافى راتزل ( )

٣- تعد الحماية والامن الوظيفة الاكثر اهمية للحدود السياسية ( )

٤- تعد الدولة الفيدرالية اكثر انواع الدول هشاشة( )

(ب) بم تفسر

١- اتساع وتعدد مجالات الجغرافيا السياسية ؟

٢- نشأة حلف شمال الاطلسى ؟

٣- يعد المجلس الوزارى الجهاز التنفيذى لمجلس التعاون لدول الخليج العربى ؟

(ج)

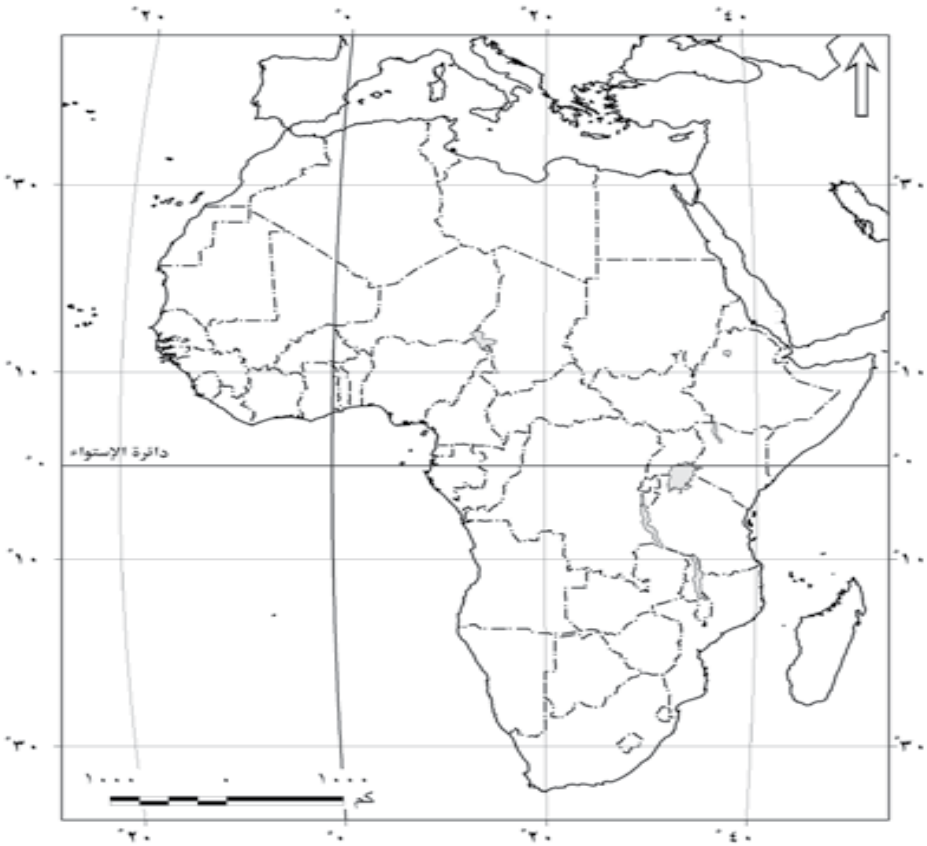

امامك خريطة صماء لافريقيا ، اكتب ما تدل عليه الارقام على الخريطة ؟

١- مضيق ٢- بحيرة ٣- ممر مائى ٤- دولة حبيسة

السؤال الثانى :

(أ) تعد الحدود السياسية ظاهرة بشرية لان الانسان هو الذى يقوم بتخطيطها تبعا لمصالحه الاقتصادية والعسكرية والسياسية

فى ضوء هذه العبارة وضح

١- الفرق بين الحدود السياسية والتخوم ؟

٢- تعد مرحلة التعريف والتخطيط من أهم مراحل تخطيط الحدود السياسية ؟

(ب) ما العلاقة بين

١- العلاقات الدولية - الثورة الصناعية ؟

٢- اللغة - قوة الدولة السياسية ؟

٣- حجم السكان وقوة الدولة ؟

(ج) ما النتائج المترتبة على

١- وجود نسبة كبيرة من البطالة بين السكان

٢- اسهامات فردريك راتزل فى الجغرافيا السياسية

السؤال الثالث :

(ا) تجرى الانتخابات فى كل مكان بالعالم فهى لا تقتصر على الجانب السياسى ولكنها موجودة فى كل مجالات المجتمع

فى ضوء هذه العبارة وضح

١- دلل جغرافيا ترتبط الجغرافيا بالعملية الانتخابية

(ب) ما المقصود بالمفاهيم الجغرافية الاتية

١- الاحلاف العسكرية ٢- الدولة الكونفدرالية

٣- النظام الانتخابى ٤- المياه المحايدة

(ج)

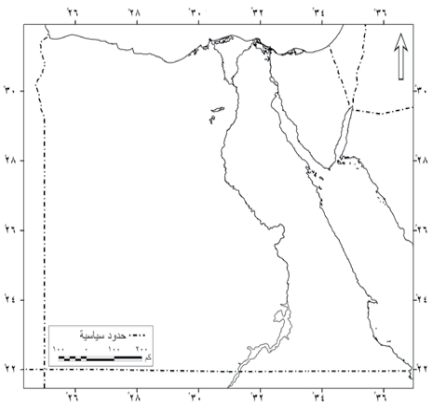

امامك خريطة صماء لمصر انقلها فى كراسة اجابتك ثم وضح عليها

١- دائرة عرض ١٢ شمالا

٢- خليج العقبة

٣- خط طول ٢٥ شرقا

٤- قناة السويس

السؤال الرابع : (أ) ماذا يحدث اذا

١- لم يتم ترسيم الحدود السياسية وتخطيطها بين الدول ؟

٢- كانت الاقلية مركزة جغرافيا فى مكان ما فى الدولة ؟

٣- تعاون العالم من أجل مواجهة المشكلات الاقتصادية ؟

(ب) اختر الاجابة الصحيحة مما بين القوسين

١- من امثلة الحدود السياسية الجبلية التى تفصل بين فرنسا واسبانيا جبال (البرانس - الالب - الانديز - أطلس)

٢- من امثلة الحدود النهرية نهر ..... بين بولندا ودولتى بيلاروسيا (المسيسبى - بوج - الراين - السين)

٣- ظهر مصطلح الجيوبولتيك على يد العالم السويدى ..... (راتزل - أرسطو - الفردماهان - رودلف كيلين)

٤- اعتبر راتزل .. بمثابة كائن حى تنطبق عليه قوانين الميلاد والنمو والوفاة (الدولة - الاقليم - الامة - الامبراطورية)

(ج) ما الفرق بين

١- الحدود الهندسية - الحدود الانثوغرافية ؟

٢- الجغرافيا الساسية - الجيوبولتيك ؟

اجابة النموذج الاول كتاب الوزارة

اجابة السؤال الاول (أ)

١- (خطأ) رمسيس الثانى لتنظيم الحرب والسلم بين الدولتين .

٢- (خطأ) على يد العالم السويدى كيلين ١٨٩٩م وعرفها انها دراسة الدولة كعضو جغرافى وان الدولة تستخدم قوتها لتحقيق الوحدة والانسجام بين شعبها داخليا والتوسع فى حدودها بالسيطرة والاستيلاء على الدول المجاورة خارجيا

٣- (صح) لان الغرض الاساسى من اقامة الحدود هو الحماية من الاعتداءات المفاجئة وساهمت التقنيات الحديثة بدور كبير فى حماية الحدود من خلال المراقبة الجوية والاقمار الصناعية

٤- (خطأ) الدول الكونفدرالية لانه يعطى الحق لاى دولة من دول الاتحاد ان تنفصل عن الاتحاد فى اى وقت تشاء مثل الاتحاد السوفيتى سابقا

اجابة السؤال (ب) بم تفسر

١- تدرس الدولة كمجال لدراسة الجغرافيا السياسية . - التحليل السياسى للقوة .

-النظام العالمى وما ينتج عنها من تغيرات .

٢- بسبب تشديد حصار الاتحاد السوفيتى لبرلين ١٩٤٩م .

٣- لان من اختصاصاته اقتراح السياسات ووضع التوصيات الهادفة لتطوير التعاون بين الدول الاعضاء

. تنسيق وتشجيع الانشطة القائمة بين الدول الاعضاء . تعين الامناء والمساعدين لمدة ٣ سنوات قابلة للتجديد

اجابة سؤال الخريطة جاوب بنفسك.

اجابة السؤال الثانى (أ)

الفرق بين التخوم والحدود السياسية

الحدود السياسية	التخوم
*خطوط تفصل بين الدول بعضها وبعض	* مناطق جغرافية لها مساحة
* ظاهرة سياسة	* ظاهرة جغرافية
* ظاهرة قانونية شرعية من خلال معاهدة	* ليس لها اساس قانونى أو معاهدة تحدد مكانها يدقة
*قابلة للنقل والحركة والتغير والاختفاء	*ظاهرة ثابتة فى المكان
*لا تظهر بها موارد طبيغية لانها خطوط	* تضم احيانا موارد طبيعية لان لها مساحة

٢- حيث يتم وضع معاهدة للحدود والتى تشمل وصف الحدود والمناطق التى ستخترقها وكلما كان الوصف تفصليا ودقيقا -كلما قلت احتمالات الاحتكاك والنزاع والعكس - ترتبط هذه المرحلة بالقرارات السياسية التى تخصص منطقة الحدود

(ب) اجابة سؤال مالعلاقة

١- زادت العلاقات الدولية بين الدول وزاد اعتماد بعضها على البعض الاخر خاصة منذ الثورة الصناعية والتى نقلت العلاقات بين الدول من علاقات جوار الى آفاق اوسع شملت العالم كله فى عهد القوى الاستعمارية
نقلت معها نوعية العلاقات من مجرد الحرب والسلم الى مجالات اخرى متعددة

٢- تؤدى وحدة اللغة الى قوة الدولة وتماسكها بينما يؤدى تعدد اللغات الى ضعفها وتفككها خاصة اذا كانت الدولة تضم اقليات لغوية ذات نزعة انفصالية وسيلة التفاهم والاتصال وتبادل الافكار والاراء بين الشعوب

٣- حجم سكان الدولة من مقوماتها البشرية ومقياس لقوتها ووزنها السياسى اذا توفرت لها المقومات الاخرى والتى تمكنها بناء قوتها السياسية والعسكرية فتؤدى دور هام فى السياسة الدولية مثل : الولايات المتحدة - الصين - روسيا الاتحادية

اجابة السؤال (ج) ما النتائج

١- ظهور مشكلات اجتماعية وسياسية خطيرة داخل الدولة

٢- اثرت افكاره فى التوسع الاستعمارى لالمانيا على حساب الدول المجاورة والتى اعتبرتها المجال الحيوى لها

اجابة السؤال الثالث (أ)دلل جغرافيا

١- حيث تدرس تقسيم الدولة الى دوائر انتخابية وعدد هذه الدوائر وحدودها ومواقعها ومساحتها وشكلها وعدد سكانها وخصائصهم والتغيرات التى تطرأ على الدوائر الانتخابية.

ج٣ (ب)ما المقصود بالمفاهيم التالية

١- الاحلاف العسكرية : اتفاق رسمى تتعهد بموجبه مجموعة من الدول بأن تتعاون فيما بينها فى مجال الاستخدام المشترك لقدرتها العسكرية ضد دولة او مجموعة من الدول كما تلتزم الدول الموقعة بأستخدام القوة او التشاور باستخدامها فى ظروف معينة

٢- الدولة الكونفدرالية : انضمام دولتين او اكثر فى اتحاد ينظمه معاهدة بينهما لتحقيق اهداف مشتركة وتعهد بممارسة بعض صلاحياتها الى سلطة مركزية مشتركة مع احتفاظ كل دولة بشخصيتها القانونية وسيادتها الداخلية والخارجية

٣- النظام الانتخابى : مجموعة القواعد والتشريعات والقوانين التى تنظم عملية انتخاب ممثلى الشعب

٤- المياه المحايدة : منطقة تلى منطقة المياه التكميلية اتجاه البحر .

ج٣ سؤال الخريطة جاوب بنفسك.

اجابة السؤال الرابع (أ) ماذا يحدث اذا.

١- حدوث مشاكل بين الدول على الحدود * لم يتم الفصل بين الدول * حدوث نزاع على الثروات الطبيعية
* تهريب البضائع عبر الحدود * لم تحافظ الدولة على شخصيتها المستقلة

٢- تكون مطالبها خطرا على استقرار الدولة خاصة لو كانت هناك قوة مجاورة تشجع هذه الاقلية فى مطالبها مثل الباسك فى اسبانيا وسكان تيمور الشرقيةفى اندونسيا

٣- لم تحدث مشكلات الفقر والجوع والجفاف والمياه والطاقة والتخلف فى بعض الاقطار الاسيوية والافريقية وامريكا اللاتينية اى العمل على حل المشكلات وتخفيف من حدتها

ج٤ (ب) اختر الاجابة الصحيحة مما بين الاقواس

١- البرانس ٢- بوج

٣- رودلف كيلين ٤- الدولة

ج٤ (ج) ما الفرق بين (١)

الحدود الهندسية	الحدود الانثوغرافية
* حدود فلكية تتفق مع خطوط الطول ودوائر العرض * خطوط مستقيمة تصل بين نقطتين معلومتين * حدود على ابعاد متساوية من ساحل او سلسلة جبلية	* اللغة من اهم المظاهر الحضارية المستخدمة فى ترسيم الحدود بين الدول وتعد الحدود السياسية وسط اوروبا من اشهر الحدود التى تم ترسيمها على اساس اللغة بعد الحرب العالمية الاولى * الدين عنصر حضارى مهم قد يستخدم لتحديد الحدود بين الدول مثل الحدود بين الهند وباكستان

الجغرافيا السياسية	الجيوبولتيك
* تهتم بتحليل العوامل الطبيعية والبشرية والاقتصادية للوحدة السياسية وتأثيرها على السلوك السياسى للدولة * تدرس الكيان القائم للدولة كما هو فعلا * تميل الى الثبات	* تقوم بنفس الدراسة ولكن من وجهة نظر الدولة ماذا تريد وما مطالبها الخارجية * ترسم تصورلما يجب ان تكون عليه الدولة * تتسم بالتطور والحركة

نموذج اختبار (٢)

السؤال الاول : (أ) دلل على صحة أو خطأ العبارات الاتية جغرافيا

١- تتعدد المجالات الفرعية التى ترتبط بالنظام العالمى ؟

٢- قوة الدولة فى المجال العسكرى تلعب دور مؤثرا فى العلاقات الدولية ؟

٣- الحدود السياسية على الجبال تأخذ عدة اشكال مختلفة ؟

(ب) تأثرت خريطة العالم السياسية فى السنوات العشر الاخيرة من القرن العشرين بحدث عالمى تمثل فى سقوط الاتحاد السوفيتى وتفتيته الى دول . فى ضوء هذه العبارة وضح

١- ما المقصود بالنظام العالمى الجديد ؟

٢- وضح اهداف النظام العالمى الجديد

٣- وضح مظاهر تأثير النظام الدولى العالمى الجديد على الدول المتقدمة والنامية ؟

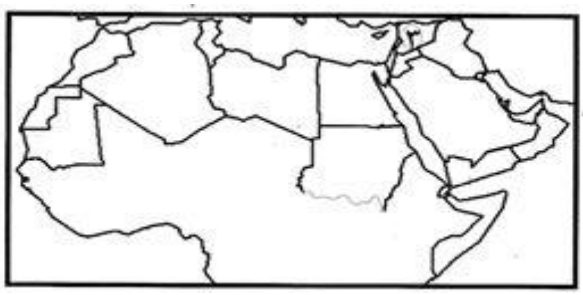

(ج) امامك خريطة صماء للوطن العربى اكتب كا تدل عليه الارقام على الخريطة

١- خليج .....

٢- المحيط .....

٣- البحر .....

٤- دائرة عرض .....

السؤال الثانى : (أ) بم تفسر

١- تعد المقومات العسكرية من مقومات نجاح واستمرار التكتل الاقتصادى ؟

٢- انهيار حلف وارسو ؟

٣- يعد ارسطو اشهر من كتب فى الجغرافيا السياسية ؟

٤- سيطرة الاوربيين على مضيق جبل طارق ؟

(ب) اكتب المفهوم أو المصطلح الجغرافى الذى تدل عليه كل العبارات الاتية

١- منطقة تشكل أهمية وثقلا اقتصاديا أو سكانيا أو ثقافيا فى الدولة

٢- العواصم التى ظلت لقرون عدة المركز الاقتصادى والثقافى الرئيسى فى الدولة ٣

٣- نطاق من المياه البحرية تحدد حافته الخارجية من جهة البحر الحد الساسى البحرى للدولة

(ج) ماذا يحدث اذا

١- تواجد حجم سكانى مناسب فى الدول التى يضمها التكتل الاقتصادى

٢- لم يطبق مبدأ الفصل بين السلطات

٣- استطاعت الدولة ان تحقق اكتفاء ذاتى من الغذاء

السؤال الثالث : (أ) ما النتائج المترتبة على

١- تقسيم الاستعمار لمستعمراته عند نشأة الحدود السياسية

٢- تأثير الحرب العالمية الاولى والثانية على خريطة العالم السياسية

٣- التقدم العلمى التكنولوجى وتأثيره على مناخ الدولة

(ب) ما اوجه الشبه والاختلاف بين

١- الدولة والامة

٢- الجغرافيا السياسية والجيوبولتيك

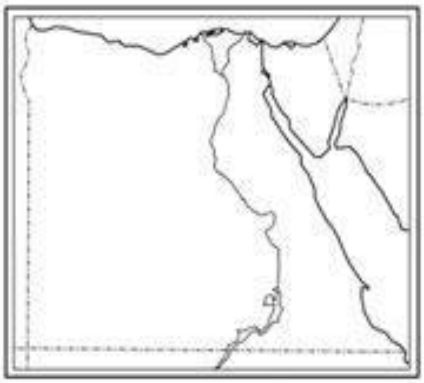

(ج) امامك خريطة صماء لمصر وقع عليها ما يلى

١- اسم الدولة المجاورة لمصر جنوبا ٣- حدين هندسيين

٢- خليج العقبة ٤- حدين طبيعيين

السؤال الرابع : (أ) لقد شهدت خريطة الوطن العربى السياسية بعض المشكلات الحدودية التى اوجدها الاستعمار الاوربى فى ضوء هذه العبارة وضح

١- اسباب حدوث مشكلة كشمير

٢- ما المقصود بالمشكلة الساسية

(ب) ما العلاقة بين

١- الجغرافيا السياسية - العلوم السياسية

٢- تطور وسائل الاتصالات - تطور علم الجغرافيا السياسية

٣- التنظيم الحكومى - قوة الدولة

(ج) ما النتائج التى تترتب على

١- تأثير الثورة الصناعية على الجغرافيا السياسية

٢- ترسيم الحدود السياسية فى اقليم السافانا الافريقية بين دول الاقليم

٣- حصار الاتحاد السوفيتى السابق لبرلين عام ١٩٤٨م

اجابة النموذج الثانى كتاب الوزارة

اجابة السؤال الاول (أ)

١- (صح) التكتلات الاقتصادية والسياسية مثل السوق الاوروبية المشتركة واتفاقيات منظمة التجارة العالمية وأثرها على الدول - الاحلاف العسكرية مثل حلف الاطلنطى

ظاهرة العولمة والتى ظهرت بوضوح منذ منتصف التسعينات من القرن العشرين

٢- (صح) ما زالت روسيا الاتحادية الوريث الاكبر للاتحاد السوفيتى السابق تلعب دور مؤثرا فى كثير من الاحداث العالمية مثل مشكلة أوكرانيا والاوضاع فى سوريا

٣- (صح) حيث يمتد خط الحدود مع خط تقسيم المياه على طول امتداد القمم الجبلية أو عند أقدام الجبال يكون على طول منحدرات الجبال المواجهة للدولة

اجابة السؤال (ب)

١- مجموعة اجراءات وقوانين تضبط العلاقات الدولية وتحدد الخريطة السياسية لعالم ما بعد الحرب الباردة

٢- احترام سيادة كل دولة واستقلالها وعدم المساس بوحدتها الوطنية

نشر قيم الديموقراطية واحترام حقوق الانسان

المحافظة على الاستقرار العالمى واحترام دور الامم المتحدة وحق الشعوب فى تقرير مصيرها

٣- الاحتكار المطلق للسلاح والمال والتكنولوجيا من قبل دول الغرب الراسمالية وتحويل كثير من المساعدات الاقتصادية والمالية والتكنولوجية والتبادل التجارى لصالح العلاقات الجديدة بين دول شرق اوروبا والغرب على حساب الدول النامية

- وجود صراع حول التكنولوجيا لتوظيفها من اجل الوصول لاعلى معدلات الانتاج ولذلك يدور الصراع الخفى حول المواد الخام التى تدخل فى الصناعات التكنولوجية المتقدمة

تضاؤل الدور الذى تلعبه حركة عدم الانحياز فى العلاقات الدولية والتى كانت تضم غالبية الدول النامية .

اجابة السؤال (ج) الخريطة اجب بنفسك

اجابة السؤال الثانى (أ)

١- لان التكتل الاقتصادى يواجه منافسة من التكتلات الاقتصادية الاخرى وبعض هذه المنافسات ينتج عنها نزاعات تستخدم فيها القوة الاقتصادية فلابد ان تستند لقوة عسكرية تحميها .

٢- فشل سياسة الرئيس السوفيتى جورباتشوف فى ايجاد نظام اكثر تطور - تسارع التغيرات فى عام ١٩٩٠م حيث انتقلت عدوى الاصلاح الذى دعا اليه جورباتشوف فى الاتحاد السوفيتى الى دول اوروبا الشرقية فتم هدم سور برلين واعلنت الوحدة الالمانية - بدأت الجمهوريات السوفيتية بأعلان نفسها دول مستقلة مستغلة الفوضى السياسية فى الاتحاد السوفيتى

٣- تناول فى مؤلفه الدولة المثالية وحدد عناصرها فى ٥ موضوعات (السكان - الموارد الاقتصادية - العاصمة - الجيش - الحدود السياسية) كما حدد مدى قوة او ضعف الدولة كمركب سياسى فى عدد سكانها ومواردها الاقتصادية والعلاقة بينهما

ناقش موضوع الحدود السياسية المحصنة وموقع الدولة الجغرافى وتأثير المناخ عليها

٤- لانه ذات موقع استراتيجى

اجابة السؤال (ب) اكتب المهوم الجغرافى .

١- قلب الدولة ٢- العواصم الدائمة ٣- المياه الاقليمية

اجابة السؤال (ج) ماذا يحدث اذا.

١- ضمان وجود سوق بين دول التكتل الاقتصادى تشجع على قيام الانشطة الاقتصادية

وجود حجم من العمالة قادرة على استغلال الموارد التى تعد عنصر اساسى فى كل دول التكتل

٢- تمركز سلطات الدولة فى يد هيئة واحدة ولما استقلت كلا من السلطة التنفيذية والتشريعية والقضائية فى صلاحياتها ومسؤلياتها

٣- يمنع تعرض الدولة واالشعب للضغوط الخارجية - تحقيق الامن القومى للدولة

اجابة السؤال الثالث (أ) ماالنتائج المترتبة على

١- نشأة الحدود الخطية فى افريقيا مثل (المستعمرات الفرنسية والانجليزية والايطالية) فى اسيا وامريكا الجنوبية

٢- تغيرات سريعة حيث اختفت دول وظهرت دول وعدلت حدود دول واختفت امبراطوريات وحل محلها قوى عظمى جديدة مثلما حدث فى المانيا وانقسامها

٣- يسهم فى التقليل السلبى للمناخ على الدولة حيث يظهر ذلك من خلال تقدم وسائل النقل والمواصلات

وسائل التكييف - الزراعة الحديثة فى البيوت البلاستيكية

اجابة سؤال ما اوجه الشبة والاختلاف بين (ب)

وجه المقارنة	الدولـــــة	الامـــــة
الشبه	عناصـــــــــر التكويـــــــن الارض - الشعب	
الاختلاف	* تتطلب سلطة حاكمة * ليس من الضرورى توافر الكثير من عناصر الامة مثل اللغة - العادات والتقاليد مثل الولايات المتحدة يعيش بها سكان من جنسيات ولغات متعددة - سويسرا بها ٤ لغات * وحدة سياسية تشغل منطقة من سطح الارض وتضم سكان دائمين وتحكومها حكومة لها السيادة على شئونها الداخلية والخارجية	* لا تتطلب سلطة حاكمة * من الضرورى توافر عناصر تكوينها مثل اللغة والعادات * يمكن ان تكون فى اكثر من دولة ولكل منها سلطاتها الخاصة * جماعة من البشر تعيش على رقعة من الارض لفترة زمنية طويلة يربط افرادها روابط مشتركة (الدين - اللغة - التاريخ - العادات والتقاليد)

٢- التشابة :كلاهما يقوم بدراسة الدولة فى اطار الظروف الجغرافية المتاحة.

المقارنة	الجغرافيا السياسية	الجيوبولتيك
الاختلاف	* تهتم بتحليل العوامل الطبيعية والبشرية والاقتصادية للوحدة السياسية وتأثيرها على السلوك السياسى للدولة * تدرس الكيان القائم للدولة كما هو فعلا * تميل الى الثبات	* تقوم بنفس الدراسة ولكن من وجهة نظر الدولة ماذا تريد وما مطالبها الخارجية * ترسم تصور لما يجب ان تكون عليه الدولة * تتسم بالتطور والحركة

السؤال (ج) الخريطة جاوب بنفسك.

اجابة السؤال الرابع (أ)

١- قامت بريطانيا بتقسيم الهند الى قسمين جمهورية الهند ويضم اغلبية هندوسية والثانية باكستان وتضم اغلبية مسلمة وترك الاستعمار منطقة كشمير خارج التقسيم وفى نفس الوقت قسمت باكستان الى قسمين باكستان الشرقية وباكستان الغربية ورغم ان الديانة السائدة فى كشمير هى الاسلام لكن السلطة الحاكمة هندوسية لذلك كان حاكم كشمير لم يرغب فى الانضمام الى اى من الدولتين فى البداية وفضل ان يبقى بعيدا عن الصراع بين الهند وباكستان

ولان الغالبية العظمى من سكان كشمير مسلمين ولان تقسيم شبه القارة الهندية تم على اساس دينى فقد بدأت الثورة الداخلية فى كشمير ضد الهندوس فاستعان حاكم كشمير بالهند التى اسرعت بالتدخل بجيوشها فى كشمير لمساعدته ثم تدخلت باكستان لمساعدة الشعب واستمر القتال بين الهند وباكستان نحو عام وتوقف عام ١٩٤٩م بتدخل الامم المتحدة وقسمت كشمير على اساس خط وقف اطلاق النار

٢- اى تهديد للدولة يمس سيادتها على اراضيها أو استقرار شعبها وتماسكه من الخارج او الداخل.

ج٤ (ب) ما العلاقة بين

١- تدرس الجغرافيا السياسية التفاعل بين الظواهر السياسية والعلوم الجغرافية فى مكان ما لا يمكن فهم شكل الحكومة (مركزية - فيدرالية) الا اذا درسنا مساحة الدولة وخصائصها الجغرافية

يجب على دارس الجغرافيا التعرف على مفاهيم ونظريات العلوم السياسية لانه يدرس الخصائص المكانية للعملية السياسية

٢- اصبح العالم وحدة واحدة (القرية الكونية) نتيجة لسرعة نقل المعلومات عبر حدود الدول - استفادت الجغرافيا السياسية من هذه التكنولوجيا التى جعلت منها جغرافيا حية على الهواء

٣- هناك اوجه مختلفة من التنظيم الحكومى لها علاقة بقوة الدولة منها التقسيم الادارى للدولة - درجة مركزية الحكومة والاستقلال الذاتى

المؤسسات التنظيمية التى انشأتها الدولة لتساعدها فى اتخاذ القرارات - قدرة الحكومة على السيطرة على كل اجزاء الدولة

ان تكون الادارة الحكومية على درجة عالية من الكفاءة

ج٤ (ج) ما النتائج المترتبة على .

١- تغير النظرة الى الكرة الارضية كمجال لدراسة الجغرافيا السياسية

قيام الجغرافيين بوصف الانماط المكانية السياسية فى العالم

ظهور النظريات الاستراتيجية فى الجغرافيا السياسية وتنوعها - اعتمادها على بعض الاسس والافكار

٢- حدوث العديد من المشاكل السياسية مثلما يحدث فى غرب السودان الان بين الشمال والجنوب

٣- فشل الحصار وتقسيم المانيا الى دولتين هما المانيا الشرقية والمانيا الغربية

انشاء حلف شمال الاطلسى . ثم حلف وارسو.

بداية الحرب الباردة بين الاتحاد السوفيتى والولايات المتحدة .

نموذج اختبار ٣

السؤال الاول :(أ) اختر الاجابة الصحيحة مما بين القوسين

١- تفصل مصر عن السودان حدود ..... (طبيعية - هندسية - اثنوغرافية - حضارية)

٢- من الدول الكونفدرالية..... (الهند - البرازيل - الاتحاد الاوربى - استراليا)

٣- من الدول البحرية المجزأة التى تفصل بين اراضيها دول اخرى دولة ..... (اليابان - الولايات المتحدة - ايطاليا - افغانستان)

٤- تعد ..... قمة اجهزة الاتحاد الاوربى ويكون من رؤساء الدول والحكومات التى يتشكل منها الاتحاد الاوربى (البرلمان الاوربى - المجلس الاوربى - المفوضية الاوربية - مجلس الاتحاد الاوربى)

(ب) بم تفسر

١- اهمية الحكومة وعلى رأسها الحاكم بالنسبة للدولة

٢- عدم صلاحية الانهار كحدود سياسية

٣- أهمية المقومات البشرية والتكنولوجية فى قيام التكتلات الاقتصادية

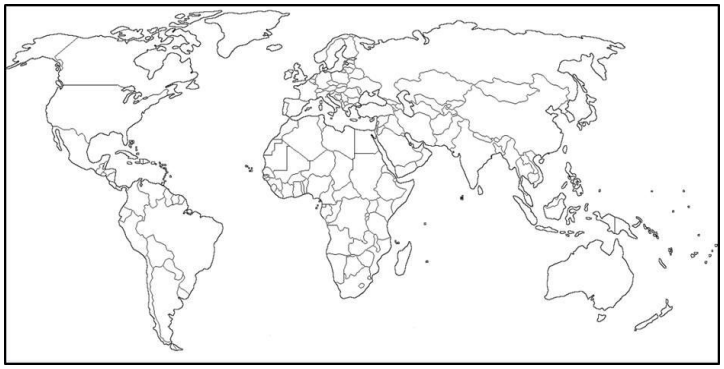

(ج) امامك خريطة صماء للعالم . وضح ما تدل عليه الارقام على الخريطة

١- جبال تفصل بين الهند والصين

٢- نهر يفصل بين الولايات المتحدة والمكسيك

٣- المحيط

٤- بحيرة

السؤال الثانى : (أ) دلل جغرافيا على صحة او خطأ العبارات الاتية

١- تتعدد وظائف الحدود السياسية

٢- تدعى بعض الدول سيادتها على المياه المحايدة

(ب) قارن بين

١- اسهامات ارسطو وابن خلدون فى مجال الجغرافيا السياسية

٢- المجلس الاوربى - المجلس الاعلى لدول الخليج العربى

٣- خصائص النظام الرئاسى - خصائص النظام البرلمانى

(ج) ما المقصود بالمفاهيم الجغرافية الاتية

الهجرة غير شرعية - الحدود السياسية - العواصم المستحدثة - قوة الدولة

السؤال الثالث : (أ) التكتلات الاقتصادية وسيلة تلجأ اليها دول معينة ضمن حيز مكانى لتحقيق اهداف معينة .

فى ضوء هذه العبارة وضح

١- اجراءات تحقيق التكامل الاقتصادى

٢- العلاقة بين مجلس الاتحاد الاوربى والبرلمان الاوربى

٣- بم تفسر نشأة حلف الاطلسى (الناتو)

(ب) ما النتائج التى تترتب على

١- النظام الدولى الجديد بالنسبة للدول النامية

٢- تركز سكان الدول فى جهات محددة

(ج) امامك عدد من الخرائط الخاصة بأشكال الدول المختلفة . صنف هذه الاشكال نظرا الكتاب ص١٥٠

ايهما اكثر اهمية فى الجغرافيا السياسية ولماذا ؟

السؤال الرابع : (أ) ماذا يحدث اذا

١- كانت الاقلية مركزة جغرافيا فى مكان ما فى الدولة

٢- لم يوجد تماثل بين انظمة الدول السياسية بالنسبة للتكتلات الاقتصادية

(ب) امامك مجموعة من انواع المناطق المائية المختلفة والتى تدعى بعض الدول سيادتها على عدة مناطق من البحر خارج حدودها البحرية لتحقيق اهداف خاصة . انسب كل منطقة الى انواع المناطق المائية

١- نطاق من المياه البحرية تحدد حافته الخارجية من جهة البحر الحد السياسى البحرى للدولة وتمارس الدولة سيادتها كاملة عليه مثل ممارستها على اليابس — (أ) المياه التكميلية او الملاصقة

٢- تمارس الدولة فى هذه المياه سلطات جمركية واجراءات خاصة بالرقابة والاشراف لتحقيق الامن والسلامة — (ب) المياه الاقليمية

٣- تضم كل الاشكال المائية المتصلة بالبحر وتقع فوق يابس الدولة وتشمل البحيرات الساحلية ومصبات الانهار — (ج) المياه الداخلية

٤- منطقة تدعى بعض الدول سيادتها عليها وتمنع الدولة ممارسة العسكرية الاجنبية فيها — (د) أعالى البحار (المياه الدولية)

٥- مناطق بحرية مفتوحة للجميع بدون قيود والتى لا تدعى دولة ملكيتها اى مشاع للبشرية — (هـ) الرصيف القارى

٦- امتداد لليابس تحت مياه البحر ويمتد من خط الساحل حتى عمق ١٠٠ قامة — (و) المياه المحايدة

(ج) فى ضوء دراستك للنظام السياسى والانتخابات بالدولة . وضح ما هى مكونات النظام الانتخابى

اجابة النموذج (٣) كتاب الوزارة

اجابة السؤال الاول (ا)

١- حدود هندسية ٢- الاتحاد الاوربى

٣- اليابان ٤- المجلس الاوربى

ج١ (ب) بم تفسر

١- * تنظيم شئون الدولة * تصدر القوانين * توفر الخدمات للشعب * تحفظ الامن

٢- * لان الانهار غير مستقرة تغير مجاريها * ضفافها غير ثابتة بسبب الفيضان والنحت والارساب مثل نهر ريوجراند بين الولايات المتحدة والمكسيك الذى غير مجراه فتحولت منطقة بانكو بعد عام ١٨٩٨م تابعة للمكسيك

٣- * وجود حجم سكانى مناسب فى الدول التى يضمها التكتل الاقتصادى * ضمان سوق بين دول التكتل تشجع على قيام الانشطة الاقتصادية * وجود حجم من العمالة قادرا على استغلال موارد الدول فى التكتل هذه العمالة عنصر اساسى فى دول التكتل * وجود مستوى تكنولوجى متقارب بين دول التكتل يساعد على ان تعم الفائدة على الدول الاعضاء دون ان تستأثر دولة من دول التكتل بمزايا التكتل

ج١ (ج) الخريطة

١- الهيمالايا ٢- نهر الريوجراند

٣- المحيط الاطلنطى ٤- بحيرة فيكتوريا

اجابة السؤال الثانى (أ) دلل جغرافيا على صحة او خطأ العبارة .

١- الفصل بين الدول حيث توضع على طول الحدود الحواجز ونقط التفتيش ومراكز حراسة

الحماية والامن من الاعتداءات المفاجئة خاصة التى تتعرض لاخطار الغزو والتهريب

الحماية الاقتصادية تحدد نصيب كل دولة من موارد الثروة الطبيعية

الوظيفة السياسية والقانونية للحد تسعى كل دولة الى المحافظة على شخصياتها السياسية داخل حدودها - تنظيم التبادل الدولى

٢- الاعتراف بالدولة التى تدعى هذا الحق يعتمد على قوة الدولة وتمنع الدولة ممارسة العمليات العسكرية الاجنبية فيها وقد حددت بعض الدول القوية لنفسها مناطق وسط المحيط لتجرى فيها تجاربها النووية

ج٢ (ب) قارن بين

١- اسهامات ارسطو وابن خلدون فى مجال الجغرافيا السياسية .

اسهامات ارسطو	اسهامات بن خلدون
حدد عناصر الدولة (عدد سكانها - مواردها الاقتصادية - العاصمة - الجيش - الحدود السياسية)	ركز على أهم ظاهرتين (القبيلة - المدينة)
حدد مدى قوة او ضعف الدولة فى (عدد سكانها - الموارد الاقتصادية والعلاقة بينهما	وضع الاطار العام المعروف بدورة حياة الدولة (النشاة - الثبات - النضج - الاضمحلال)
ناقش الحدود السياسية المحصنة	تحدث عن عوامل قيام الدولة ونهضتها وسقوطها
ناقش مسألة موقع الدولة الجغرافى وتأثير المناخ عليها	

٢- المجلس الاوروبى – المجلس الاعلى لدول الخليج

المجلس الاوربى	المجلس الاعلى لدول الخليج العربى
يتكون من رؤساء الدول والحكومات التى يتشكل منها الاتحاد من اختصاصاته تحديد اتجاه واولويات السياسة العامة للاتحاد	يتكون من رؤساء وملوك الدول الست ورئاسة دورية من اختصاصاته التصديق على ميزانية الامانة العامة وضع السياسة العامة للمجلس تعيين الامين العام تشكيل هيئة تسوية المنازعات حسب طبيعة الاحلاف

٣- خصائص النظام الرئاسى وخصائص النظام البرلمانى .

النظام الرئاسى	النظام البرلمانى
السلطة التنفيذية مستقلة عن السلطة التشريعية السلطة التشريعية لها وحدها حق التشريع السلطة القضائية مستقلة عن باقى السلطات تتميز بالاستقلال التام للسلطات التخصص مثل النظام الرئاسى الامريكى	وجود برلمان مصدر السلطة والتشريع ومنتخب من الشعب وجود رئيس او ملك (يسود ولا يحكم) رئيس الوزراء يتولى مسئولية الحكم وجود رقابة متبادلة بين الحكومة والبرلمان مثل المملكة المتحدة

ج٢ (ج) ما المقصود بالماهيم التالية

١- الهجرة غير الشرعية : انتقال شخص من دولة الى اخرى بطرق غير قانونية التى تنظم انتقال الاشخاص بين الدول ومن غير المنافذ الرسمية للدول

٢- الحدود السياسية :الحدود التى نشأت فى البداية كخطوط هدنة بين قوتين متصارعتين فى منطقة ما وتحولت الى حدود تفصل بينها فى مرحلة لاحقة

٣- العواصم المستحدثة : العواصم التى قررت الحكومات نقلها من اماكنها الى مدن اخرى لسبب او لاخر

٤- قوة الدولة : هى قدرة الدولة على تحريك عوامل القوة المتاحة لها وتحويلها الى طاقة فعالة ترفع مستوى معيشة مواطنيها وتؤثر فى غيرها من الدول وفى توجيه سلوكها الى ما يحقق المصلحة القومية للدولة

اجابة السؤال الثالث (أ)

١- تحرير التبادل التجارى بين الدول الاعضاء
* تنسيق السياسات المالية والنقدية بين الدول الاعضاء
تحقيق نوع من الحماية لمنتجاتها الوطنية
* تنسيق السياسات الاقتصادية
المساعدة فى مواجهة المشكلات والازمات الاقتصادية
* التفاوض كعضو واحد فى الاتفاقيات

٢- مجلس الاتحاد الاوربى يشارك البرلمان الاوربى فى مسئولية اصدار قوانين الاتحاد الاوروبى

٣- بسبب حصار الاتحاد السوفيتى لبرلين ١٩٤٨م
و الدفاع عن اوروبا الغربية ضد الاتحاد السوفيتى ودول حلف وارسو فى سياق الحرب الباردة

ج٣ (ب) ما النتائج المترتبة على :

١- ادى الى تحويل كثير من المساعدات الاقتصادية والمالية والتكنولوجية والتبادل التجارى لصالح العلاقات الجديدة بين الشرق والغرب على حساب الدول النامية

جعل الدول النامية خاصة فى قارة افريقيا مطمعا للدول المتقدمة حيث تتوافر بها المواد الخام التى تدخل فى الصناعات التكنولوجية المتقدمة مثل اليورانيوم

تضاءل الدور الذى تلعبه حركة عدم الانحياز فى العلاقات الدولية

التدخل الامريكى فى الشئون الداخلية لبعض الدول

اختراق الامن الثقافى العربى من خلال احلال قيم العولمة

انتشار العنف وقيام الحروب الاهلية وحروب الحدود كما حدث فى الصومال والكونغو وافغانستان

٢- ادى الى ضعف استثمار جميع مواردها كما هو فى الوطن العربى

وجود خطر على سلامة واستقرار الدولة لانه يساعد الدول المعادية على توجيه ضرباتها العسكرية الى تلك المدن لاضعاف الجبهة الداخلية للدولة

ج٣ (ج) اشكال الدول .

١- فرنسا : منتظم او مندمج ٢- تشيلى : مستطيل نحيل ٣- اليابان : بحرية مجزأة

٤- ليسوتو : محتوى ٥- افغانستان : مندمج ذو بروز

الاكثراهمية فى الجغرافيا السياسية هو الشكل المندمج

حيث قدرة الحكومة على تحقيق افضل اتصال وسيطرة على اجزاء الدولة لان اطرافها تكون على ابعاد متساوية من مركز الدولة

حسن الادارة الداخلية للدولة لان طول حدود الدولة يكون قصيرا بالنسبة الى مساحتها

يقلل من فرص الاحتكاك والنزاع على الحدود توفر لجيشها الحرية المكانية للحركة

اجابة السؤال الرابع (أ) ماذا يحدث اذا

١- تكون مطالبها خطر على استقرار الدولة خاصة لو كانت هناك قوى مجاورة تشجع هذه الاقلية فى مطالبها مثل الباسك فى اسبانيا ومكان تيمور الشرقية فى اندونيسيا

٢- فشلت التكتلات الاقتصادية

ج٤ (ب) انسب كل منطقة الى انواع المناطق المائية :

١- المياه الاقليمية ٢- المياه التكميلية او الملاصقة

٣- المياه الداخلية ٤- المياه المحايدة

٥- اعالى البحار (المياه الدولية) ٦- الرصيف القارى

ج٤ (ج) مكونات النظام الانتخابى .

* تقسيم الدوائر الانتخابية . * فرز الاصوات الناخبين
* الترشح للانتخابات . تحديد الفائزين
* اجراء الانتخابات.

نموذج اختبار (٤)

السؤال الاول : (أ) اى العبارات الاتية صحيح وايهما خطأ مع ذكر السبب

١-تتشابه الدول البحرية من حيث اشرافها على المسطحات المائية .

٢- تحدد الدول الرسوم الجمركية على السلع المستوردة.

٣- يتم اخيار مدينة ما عاصمة للدولة على بناء على عدة عوامل.

٤- أثبتت الاحداث العالمية ان للنظام العالمى الجديد أثر كبير على دول العالم المختلفة .

(ب) ما النتائج المترتبة على

١- التكامل الذى تسعى اليه التكتلات الاقتصادية

٢- زيادة عدد السكان فى قارة اوروبا وتأثيرها على حدود القارة

٣- توزيع حجم الثروة على القطاعات الاقتصادية المختلفة

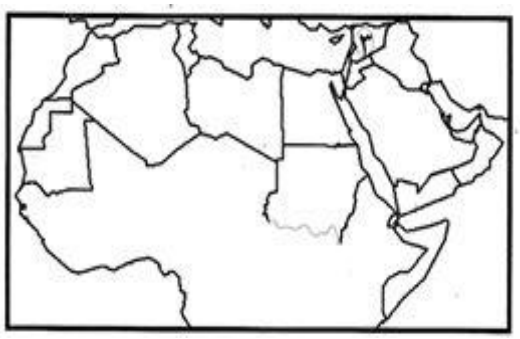

(ج) امامك خريطة صماء للوطن العربى اكتب ما تدل عليه الارقام على الخريطة

١- مدينتى .....و.....

٢- دائرة عرض .....

٣- البحر .....

٤- المحيط .....

السؤال الثانى : (أ) بم تفسر

١- نشاة الحدود السياسية الخطية بين الدول

٢- صعوبة استخدام الانهار كحدود سياسية

(ب) ما المقصود بالمفاهيم الجغرافية الاتية

الاقليات – الحدود الطبيعية – الاحلاف العسكرية – العواصم القديمة

(ج) ما العلاقة بين

١- زيادة السكان – حرفة الرعى

٢- الثروات المعدنية والمصايد – المياه المحايدة والارصفة القارية

السؤال الثالث (أ) شهدت خريطة العالم السياسية تغيرات سريعة فى العشر الاواخر من القرن العشرين

فى ضوءهذة العبارة وضح

١- الى اى مدى تنطبق العبارة السابقة على خريطة العالم السياسية الان

٢- دلل جغرافيا على صحة هذه العبارة حدوث تغيرات تؤثر على مستقبل خريطة العالم السياسية

٣- ما الفرق بين الحدود السياسية والتخوم .

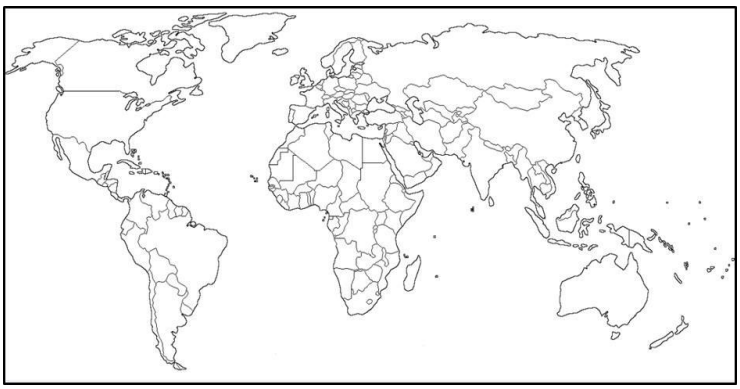

(ب) امامك خريطة صماء للعالم حدد عليها ما يلى

١- جبال تفصل بين فرنسا واسبانيا

٢- مضيق جبل طارق

٣-دولة لها حدود بحرية على بحيرة

٤-اكبر دول العالم مساحة

٥-بحيرة فيكتوريا

(ج) ما الفرق بين

١- المفوضية الاوربية – الامانة العامة لدول الخليج العربى

٢- المياه الاقليمية – المياه التكميلية

السؤال الرابع

(أ) امامك مجموعة من العوامل والمناطق التى ظهرت ونشات حدودها السياسية بسب تاثير عدة عوامل انسب كل منطقة الى اسباب نشأتها ولماذا

١- المستعمرات الفرنسية والانجليزية والايطالية فى افريقيا	(أ) زيادة السكان
٢- من امثلتها ما حدث بقارة اوروبا حيث كانت الجبال والغابات بمثابة تخوم فاصلة وبأزلة الغابات انكشفت الارض	(ب) تقسيم الاستعمار لمستعمراته
٣- قيام بعض الدول بأكتشاف واستغلال مواردها الاقتصادية فى المناطق الصحراوية	(ج) الحروب
٤- ظهرت هذه الحدود السياسية خشية طغيان دولة قوية على جارتها الضعيفة	(د) المعاهدات المبرمة بين الدول
٥- مثال ذلك حدود الغالب والمغلوب وحدود الهدنة التى اصبحت بمثابة حدود سياسية	(ه) الحاجة الى تنمية المناطق الهامشية وعدم الرضا عنها

(ب) دلل جغرافيا على صحة او خطأ العبارات الاتية

١- تتميز الدولة الفيدرالية بعدة خصائص

٢- الطابع السهلى للدولة له اثار اجابية

٣- قوة الدولة فى المجال العسكرى تلعب دورا مؤثرا فى العلاقات الدولية

٤- تتعدد وظائف الحدود السياسية فى العالم

(ج) تحظى الجغرافيا السياسية باهتمام كبير فى الوقت الحاضر لاهميتها المختلفة فى ضوء هذه العبارة وضح

١- من وجهة نظرك هل كان للعلماء المسلمين دور فى مجال الجغرافيا وضح ذلك ؟

٢- ما اوجه الاختلاف بين الدولة والامة

اجابة نموذج (٤) كتاب الوزارة

اجابة السؤال الاول (أ)

١- (خطأ) هناك دول تشرف بواجهة بحرية واحدة مثل سوريا وشيلى - ودول تشرف بوجهتين بحريتين مثل مصر والمغرب – دول تشرف على البحر من جميع جهاتها مثل اليابان والفلبين

٢- (صح) لحماية منتجاتها المحلية

٣- (صح) العامل التاريخى مثل القاهرة – سهولة المواصلات مثل مدريد – الحماية والدفاع مثل انقرة السيادة القومية مثل موسكو

٤- (صح) له تأثير على دول العالم المتقدم منها والنامى حيث احتكار مطلق للسلاح والمال والتكنولوجيا من قبل دول الغرب الرأسمالية – تحويل الكثير من المساعدات الاقتصادية والمالية والتكنولوجية والتبادل التجارى لصالح العلاقات الجديدة بين شرق اوروبا والغرب على حساب الدول النامية

ج١ (ب)

١- يؤدى الى الاندماج الاقليمى والمزيد من التنمية فى الاقتصاد العالمى اى عولمة التجارة وأطلاق حرية السوق والمنافسة من حيث فتح الاسواق وتدفق الاستثمارات والايدى العاملة

تنسيق السياسة المالية والاقتصادية بين الدول الاعضاء وتسهيل حركة السلع والخدمات ورؤوس الاموال حيث تقوم ا لدول بأزالة الحواجز الجمركية وتخفيض تكاليف الانتاج داخل دول اعضاء التكتل

٢- ازالة الغابات التى كانت بمثابة التخوم الفاصلة بين دول القارة فأنكشفت الارض وبالتالى رسمت الحدود الخطية للفصل بين الدول بدلا من التخوم

٣- يترتب على ذلك توضيح توازن أو عدم توازن المركب الاقتصادى للدولة مما يعطى فكرة عامة عن قوة الدولة ودرجة الكفاية الذاتية واستقرارها الاقتصادى

ج١ (ج)

١- سبتة ومليلة ٢- ٢٢ شمالا

٣ – المتوسط ٤- الاطلنطى

اجابة السؤال الثانى (أ)

١- بسبب زيادة السكان – الحاجة الى تنمية المناطق الهامشية وعدم الرضا عنها – الحروب المعاهدات الموقعة بين الدول – تصفية الاستعمار لمستعمراته

٢- لان الانهار غير مستقرة حيث انها تغير مجاريها – ضفافها غير ثابتة بسبب الفيضان والنحت والارساب مثل نهر ريوجراند بين الولايات المتحدة والمكسيك الذى غير مجراه فتحولت منطقة بانكو بعد عام ١٨٩٨م تابعة للمكسيك

ج ٢ (ب) ما المقصود بما يلى

الاقليات : مجموعة بشرية ذات سمات وخصائص تختلف عن مثيلاتها فى مجتمع الاكثرية وكل اقلية لها سمات مشتركة بين افرادها

الحدود الطبيعية : الحدود السياسية التى يتم رسمها على اساس ظاهرات طبيعية واضحة مثل الجبال والانهار والبحار والبحيرات والممرات الملاحية والخلجان

الاحلاف العسكرية : اتفاق رسمى تتعهد بموجبه مجموعة من الدول بأن تتعاون فيما بينها فى مجال الاستخدام المشترك لقدرتها العسكرية ضد دولة أو مجموعة من الدول كما تلتزم الدول الموقعة بأستخدام القوة او التشاور بأستخدامها فى ظروف معينة

العواصم الدائمة : التى ظلت لقرون عديدة مركز اقتصاديا وثقافيا رئيسيا فى الدولة مثل روما و القاهرة

ج ٢ (ج) ما العلاقة بين

١- مع زيادة السكان حولت بعض الدول جزءا من اراضيها الرعوية الى زراعة وبالتالى قلت المراعى واصبحت هناك نزاعات بين الرعاة والمزارعين داخل العديد من دول افريقيا

٢- اكتشاف العديد من الثروات المائية فى الفترات الاخيرة فى المياه المحايدة والارصفة القارية ومنها المصايد فمعظم مصايد الاسماك الكبيرة فى العالم تقع فى هذا النطاق

البترول والغاز الطبيعى امام سواحل بعض الدول مثل دول الخليج

اجابة السؤال الثالث (أ)

١- تمثلت هذه التغيرات فى انهيار الكتلة الشيوعية وانفراط عقد حلفها العسكرى وارسو

تفتيت الاتحاد السوفيتى الى عدة دول – تفتيت دولة يوغوسلافيا الى عدة دول

اتحاد المانيا الشرقية والغربية فى دولة واحدة – انتصار الرأسمالية بزعامة الولايات المتحدة

٢- تتمثل هذه التغيرات فى انتهاء الصراع الايدلوجى بين الكتلة الشيوعية والكتلة الرأسمالية بانهيار

الاتحاد السوفيتى – سياسة الاحتواء والتى تمثلت فى التوسع شرقا لحلف الناتو على حساب حلف وارسو وعلى حساب

ا لاتحاد السوفيتى – العولمة وظهور الشركات متعددة الجنسيات التى اثرت على تطور خريطة العالم – تدخل البنك ا لدولى وصندوق النقد الدولى فى السياسات الداخلية للدول

سباق التسلح فى الدول خاصة منطقة الشرق الاوسط – مشكلة الاجئين والهجرة غير الشرعية

الصراع على المياه

اجابة السؤال الخاص بالحدود السياسية والتخوم سبق الاجابة علية .

ج ٣ (ب) سؤال الخريطة اجب بنفسك .

ج السؤال الثالث (ج) ماالفرق انظر الصفحة القادمة.

اجابة السؤال الرابع (أ) اجابة سؤال انسب وفسر بنفسك.

١-ب ٢-أ ٣-هه ٤-د ٥-ج

مالفرق بين المفوضية الاوروبية والامانة العامة لدول الخليج

المفوضية الاوربية	الامانة العامة لدول الخليج
الجهاز التنفيذى للاتحاد حيث يحق لها تقديم اقتراحات بقوانين الى البرلمان والمجلس الاوربى – تشرف على ميزانية الاتحاد الاتفاقيات والمعاهدات بالاشتراك مع محكمة العدل الدولية البرامج التى يشرف عليها الاتحاد تمثل الاتحاد الاوربى على المسرح الدولى سياسيا واقتصاديا	اعداد الدراسات الخاصة بالتعاون والتنسيق والخطط والبرامج المتكاملة للعمل المشترك بين اعضاء المجلس

ما الفرق بين المياة الاقليمية والتكملية ؟

المياه الاقليمية	المياه التكميلية
نطاق من المياه البحرية تحدد حافته الخارجية من جهة البحر الحد السياسى البحرى للدولة وتمارس الدولة سيادتها كاملة عليه مثل سيادتها على اليابس	تمتد من نهاية المياه الاقليمية للدولة الساحلية الى مساحة محددة فى اتجاه البحر وتمارس الدولة سلطات جمركية واجراءات خاصة بالرقابة والاشراف الضرورين لتحقيق الامن والسلامة للمحافظة على مصالحها الحيوية

ج٤ (ب)دلل جغرافيا على صحة او خطأ العبارة

١- العبارة صحيحة : يكون للشعب حق المشاركة فى ادارة الشئون المركزية – تتمتع بدستور فيدرالى - تحقيق التوازن بين السلطة المركزية والسلطات المحلية لكل ولاية – تنقسم السلطة بها الى السلطة المركزية (الحكومة) تختص بالامور المتعلقة بالسيادة – السلطة المحلية تمارس الوظائف الداخلية – لا يمكن ان تتحول الى اتحاد كونفدرالى

٢-العبارة صحيحة : حيث تنوع الانتاج الزراعى مثل المناطق السهلية لنهر النيل تطور العمران والانشطة الصناعية والتجارية نظرا لسهولة النقل والمواصلات وانشاء البنية التحتية مثل السهل الاوربى العظيم

سهولة الاتصال والامتزاج الثقافى وتعزيز الوحدة بين سكانها مما يقوى سيادة الدولة

٣-العبارة صحيحة : حيث مازالت روسيا الاتحادية الوريث الاكبر للاتحاد السوفيتى السابق والتى تلعب دورا مؤثرا فى كثير من الاحداث العالمية مثل مشكلة اوكرانيا والاوضاع فى سوريا

٤-العبارة صحيحة : تتمثل هذه الوظائف فى الفصل بين الدول والحماية والامن والحماية الاقتصادية والوظيفة السياسية والقانونية للحد

ج٤ (ج)سؤال مقالى

١-اسهامات بن خلدونحيث ركز على اهم ظاهرتين فى البناء السياسى بالعالم العربى وقتذاك وهما القبيلة – المدينة

وضع ما عرف بدورة حياة الدولة وهى النشأة – الثبات – النضج – الاضمحلال

تحدث عن عوامل قيام الدول ونهضتها وسقوطها

.....

٢-تتشابه الدولة والامة فى عناصر التكوين من ارض وشعب ويختلفان فى

*الدولة : تتطلب سلطة حاكمة – ليس من الضرورى تواجد الكثيرمن العناصر مثل اللغة الواحدة – العادات والتقاليد مثل الولايات المتحدة – سويسرا

*الامة : لا تتطلب سلطة حاكمة – يمكن ان تكون فى اكثر من دولة لكل منها سلطاتها الخاصة

اللغة الواحدة – العادات والتقاليد من العناصر الهامة لتكوينها مثل الامة العربية

نموذج اختبار (٥)

السؤال الاول : (أ) اختر الاجابة الصحيحة مما بين القوسين

١-ظهر مصطلح الجيوبولتيك لاول مرة على يد ..... العالم السويدى ١٨٩٩م

(راتزل – ماكيندر – ارسطو – رودلف كوين)

٢-اكبر القارات بها دول حبيسة هى قارة

(افريقيا – اوربا – اسيا – امريكا الجنوبية)

٣-يطلق على الثورة الصناعية الثالثة اسم

(الثورة العلمية – الثورة التكنولوجية – الثورة المعلوماتية – الثورة الزراعية)

٤-توفر البنية الاساسية من المقومات ..... لقيام التكتل

(السياسية – العسكرية – الاقتصادية – الجغرافية)

(ب) دلل جغرافيا على صحة العبارات الاتية

١-هناك اختلاف وتشابه بين الدول والامة ؟

٢-الطابع السهلى له أثار ايجابية على الدولة ؟

٣-تمارس الدولة سيادتها كاملة على المياه الاقليمية ؟

٤-توجد العديد من الاجراءات لتحقيق التكامل الاقتصادى بين الدول ؟

٥-قيام النظام الدولى العالمى الجديد على عدة اسس؟

(ج) حدد على خريطة العالم السياسية موقع المدن الاتية

(القاهرة – برازيليا – باريس – طوكيو)

ثم صنف هذه العواصم الى اشكالها المختلفة

السؤال الثانى : (أ) ما العلاقة بين

١-الجغرافيا السياسية – علم التاريخ ؟

٢-الموارد الصناعية وقوة الدولة السياسية ؟

(ب) بم تفسر

١-اهمية الموقع البحرى للدولة

٢-ظهور اهمية الرصيف القارى

٣-يعد المجلس الوزارى الجهاز التنفيذى لمجلس التعاون لدول الخليج العربى

(ج) قارن بين

١-اسهامات ارسطو – اراء الفردماهان فى الجغرافيا السياسية

٢-البرلمان الاوربى – المجلس الاعلى لدول الخليج العربى

السؤال الثالث : (أ) وضح كيف يتم تقسيم الدوائر الانتخابية مع التطبيق على بلدك مصر

(ب) ما النتائج المترتبة على

١-التنوع المناخى بالنسبة لقوة الدولة

٢-الاغراءات التى تقدمها بعض الدول المتقدمة امام العلماء

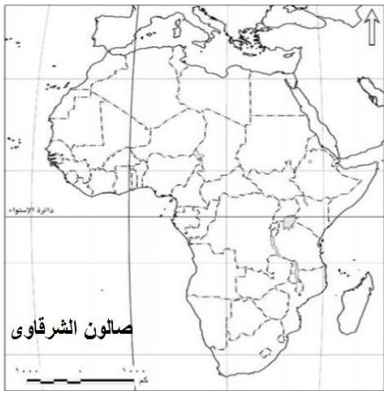

(ج) امامك خريطة صماء لافريقيا اكتب ما تدل عليه الارقام على الخريطة

١-خط طول .....

٢-مضيق .....

٣-دولة ذات شكل مندمج ذو بروز .....

٤-المحيط .....

السؤال الرابع : (أ) ماذا يحدث اذا

١-كانت الاقلية مركزة جغرافيا فى مكان ما فى الدولة

٢-لم توجد قوة عسكرية لدى اعضاء التكتل الاقتصادى

(ب) ما المقصود بالمفاهيم الاتية

التكتلات الاقتصادية النظام السياسى المياه التكميلية

اجابة نموذج (٥) كتاب الوزارة

اجابة السؤال الاول (أ)

١- رودلف كيلين

٢- افريقيا

٣- الثورة المعلوماتية

٤- الاقتصادية

اجابة السؤال (ب) دلل جغرافيا سبق الاجابة عليه فى النماذج السابقة .

ج١ (ج) اجب بنفسك على الخريطة

القاهرة : عاصمة طبيعية دائمة تاريخية — برازيليا : عاصمة صناعية

باريس : عاصمة طبيعية دائمة — طوكيو : عاصمة مستحدثة

اجابة السؤال الثانى (أ) ما العلاقة بين .

١- يتكون علم التاريخ من ٣ أبعاد (الانسان – الزمان – المكان)

تتكون الجغرافيا السياسية من بعدين (الارض – الانسان)

يمد التاريخ الجغرافيا السياسية بما تحتاجه من مجريات الاحداث التاريخية ولا يمكن فهم الخصائص السياسية للبيئة فى الوقت الحاضر الا فى ضوء الماضى

٢- تعتبر الصناعة ركيزة اساسية لاقتصاد اى دولة حيث اصبح مصطلح الدول الصناعية مرادفا للدولة المتقدمة والدول الغنية فالدول الكبرى العالمية هى صناعية والدول غير الصناعية تتميز بضعف اقتصادها

لا يمكن لاى سياسة سواء دفاعية او هجومية ان يكون لها تأثير اذا لم تساندها قدرة على تصنيع الالات الحربية

الصناعات الاستراتيجية تعطى الدولة اهمية خاصة مثل صناعة صهر المعادن والصناعات الهندسية والكيماوية

ج٢ (ب) بم تفسر

١- وسيلة اتصال الدولة بالعالم الخارجى دون عوائق او تحكم دولة اخرى - زيادة احتكاك الدولة حضاريا بغيرها من الدول - تمتعها بالثروات البحرية المختلفة الموجودة فى مياهها الاقليمية

زيادة دخل الدولة الناتج عن السياحة الشاطئية

٢- تحديد المياه الاقليمية يضمن للدول حقوقا مختلفة منها ما هو اقتصادى أو عسكرى بعد اكتشاف العديد من الثروات المدفونة فى قاع المسطحات المائية

٣- يتكون من وزراء خارجية الدول الاعضاء ومن اختصاصاته اقتراح السياسات ووضع التوصيات الهادفة لها العمل على تنسيق وتشجيع الانشطة القائمة بين الدول الاعضاء – تعين الامناء والمساعدين ٣ سنوات قابلة للتجديد

- اجب بنفسك على باقى النموذج..

امتحان (١)

السؤال الأول:

(أ)

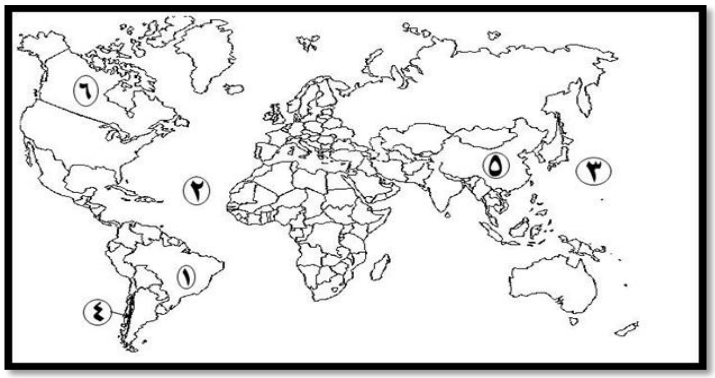

أمامك خريطة للعالم، اكتب ما تدل عليه الأرقام:-

١- دولة قوة اقتصادية بأمريكا الجنوبية.....

٢- المحيط.....

٣- المحيط.....

٤- دولة مستطيلة الشكل.....

٥- دولة عظمى .....

(ب) اذكر:

١- مراحل تكوين التكتلات الاقتصادية؟

٢- أهداف النظام العالمى الجديد؟

ج) ما المقصود بكل من.....؟

١- الأقليات. ٢-القوة الديموغرافية للدولة.

السؤال الثانى:

(أ) ما الفرق بين.....؟

١- المياه المحايدة، والمياه التكميلية. ٢- الأنهار المحلية، والأنهار الدولية.

(ب) وضح رأيك فى:-

١- كيف يمكن إنهاء أزمة الطاقة حالياً.

٢- كيفية الاستفادة من إيجابيات العولمة وتجنب سلبياتها.

(جـ) ضع علامة (√) أمام العبارة الصحيحة، وعلامة (X) أمام العبارة غير الصحيحة ومع ذكر السبب:-

١- منظمة الأمم المتحدة لها دور فعال فى حل بعض المشكلات الدولية. ( )

٢- اتجه زعماء حلف شمال الأطلسى إلى إعادة النظر فى استراتيجية الحلف. ( )

٣- يُعد سقوط الاتحاد السوفيتى جرس إنذار للدول النامية. ( )

٤- التقدم العلمى لم يؤثر فى تقليل الأثر السلبى للمناخ على الدولة. ( )

السؤال الثالث: (أ) ما النتائج المترتبة على.....؟

١- استخدام نظم الاستشعار عن بُعد والخرائط الإلكترونية فى الجغرافيا السياسية.

٢- نشوب الحربين العالميتين الأولى والثانية بالنسبة للعلاقات الدولية.

٣- إعلان جورباتشوف استقالته من الاتحاد السوفيتى.

(ب) اختر الإجابة الصحيحة مما بين القوسين:

١-فقد العالم التوازن فى القوى عقب.....

(تكون حلف الناتو – تكون حلف وارسو – انهيار الاتحاد السوفيتى – تكون الاتحاد الأوروبى)

٢.أكثر القارات بها دول حبيسة.....

(آسيا – إفريقيا – أوروبا – أمريكا الجنوبية)

أبداعات الصفوة فى الواحة والصالون

(جـ) بم تفســـــر.....؟

١ - مخالفة اليابان لمبدأ الحماية والدفاع فى اختيار عاصمتها المستحدثة.

٢ - تعد المقومات العسكرية من مقومات نجاح التكتلات الاقتصادية.

٣ - أهمية الرصيف القارى لبعض دول العالم.

==========

السؤال الرابع:

٤ • (أ) "يُعد حجم سكان الدولة من المقومات البشرية ومقياس لقوتها ووزنها السياسى إذا توافرت لها المقومات الأخرى". من خلال دراستك وضح:

١. مميزات وسلبيات الحجم الكبير لسكان الدولة.

٢. المقومات الطبيعية لقوة الدولة.

٣. الجهود التى تبذلها الدول للحفاظ على موارد الثروة الموجودة عند الحدود.

(ب) ما العلاقة بين.....؟

١- حجم السكان فى الصين، والعلاقات الدولية.

(جـ) قارن بين:

١- التكتلات الاقتصادية، والأحلاف العسكرية من حيث:

* الأهداف. * المفهوم

امتحان (٢)

السؤال الأول:

١- (أ) اى العبارات الآتية صحيحة، وأيها خطأ.....؟ ولماذا؟

١- عقد الملك رمسيس الثالث معاهدة مع ملك الحيثيين عام ١٢٧٨ ق.م.

٢- ظهر مصطلح الجيوبولتيك لأول مرة على يد العالم الجغرافى هوسهوفر.

٣- تعد الحماية والأمن الوظيفة الأكثر أهمية للحدود السياسية.

٤- تعد العاصمة ضابط إيقاع لكل أجزاء الدولة.

(ب) بم تفســـــر.....؟

٢- فشل وانهيار منظمة عصبة الامم ؟.

٣- يُعد المجلس الوزارى الجهاز التنفيذى لمجلس التعاون لدول الخليج العربى.

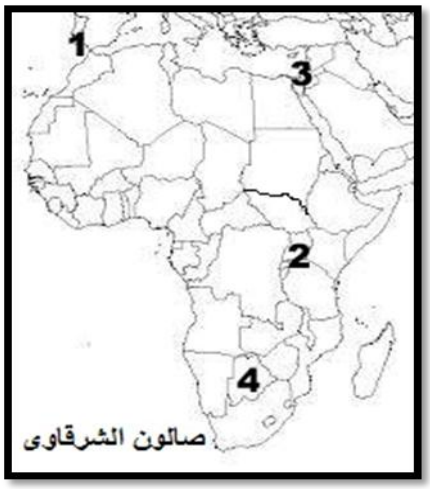

(جـ) أمامك خريطة صماء لإفريقيا، اكتب ما تدل عليه الأرقام:

١- مضيق.....

٢- بحيرة.....

٣- ممر مائى.....

٤- دولة حبيسة.....

السؤال الثانى:

-(أ) = تُعدالحدود السياسية ظاهرة بشرية، لأن الإنسان هو الذى يقوم بتخطيطها تبعاً لمصالحه الاقتصادية والعسكرية والسياسية=. فى ضوء هذه العبارة أجب عن الأسئلة الآتية:

١- ما الفرق بين الحدود السياسية، والتخوم؟

٢- لماذا تُعد مرحلة التعريف والتخطيط من أهم مراحل تخطيط الحدود السياسية؟

(ب) ما العلاقة بين.....؟

١- العلاقات الدولية، والثورة الصناعية.

٢- اللغة، وقوة الدولة السياسية.

(جـ) ما النتائج المترتبة على.....؟

١- إسهامات فردريك راتزل فى الجغرافيا السياسية.

السؤال الثالث:

(أ) ما المقصود بالمصطلحات الجغرافية الآتية.....؟

١- الأحلاف العسكرية.

٢- الدولة الكونفدرالية.

٣- المياه المحايدة.

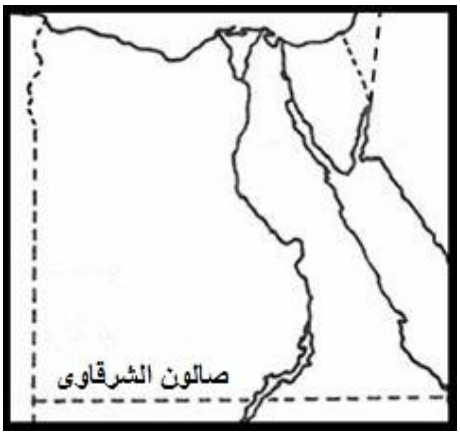

(جـ) أمامك خريطة صماء لمصر، انقلها فى كراسة إجابتك ثم وضح عليها:

١- دائرة عرض ٢٢° شمالاً

٢- خليج العقبة.

٣- خط طول ٢٥° شرقاً.

٤- البحر المتوسط.

٥- قناة السويس.

السؤال الرابع

(أ) ماذا يحدث إذا.....؟

١- لم يتم ترسيم الحدود السياسية وتخطيطها بين الدول.

٢-كانت الأقلية مركزة جغرافياً فى مكان ما فى الدولة.

٣.تعاون العالم من أجل مواجهة المشكلات الاقتصادية.

(ب)اختر الإجابة الصحيحة مما بين القوسين:

١- من أمثلة الحدود السياسية الجبلية التى تفصل بين فرنسا وإسبانيا جبال.....

(البرانس – الألب – الإنديز – أطلس)

٢- يُعد..... من أهم أساتذة الجيوبولتيك وهو الذى كتب عن القوة البحرية.

(راتزل – أرسطو – ألفرد ماهان – رودلف كيلين)

٣.من مجالات الجغرافيا السياسية قديماً.....

(دراسة العلاقات السياسية بين الدول – التحليل السياسى للقوة – الدولة – سياسة النظام العالمى)

(جـ) ما الفرق بين.....؟

١- الحدود الهندسية، والحدود الإثنوغرافية.

٢- الجغرافيا السياسية، والجيوبولتيك.

امتحان (٣)

السؤال الأول:

(أ) دلل جغرافياً على صحة أو خطأ العبارات الآتية:

١- قوة الدولة فى المجال العسكرى تلعب دوراً مؤثراً فى علاقاتها الدولية.

٢- الحدود السياسية على الجبال تأخذ عدة أشكال مختلفة.

(ب) تأثرت خريطة العالم السياسية فى السنوات العشر الأخيرة من القرن العشرين بحدث عالمى تمثل فى سقوط الاتحاد السوفيتى وتفتيته إلى دول. فى ضوء هذه العبارة وضح:

١- المقصود بالنظام الدولى العالمى الجديد.

٢- خصائص النظام الدولى العالمى الجديد.

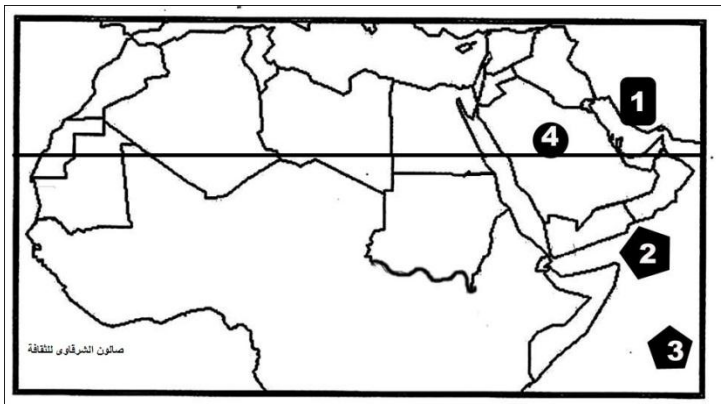

(جـ) أمامك خريطة صماء للوطن العربى،

اكتب ما تدل عليه الأرقام:

١- خليج.....

٢- المحيط.....

٣- البحر.....

٤- دائرة عرض.....

==========

السؤال الثانى:

(أ) بم تفسر.....؟

١- تُعد المقومات العسكرية من مقومات نجاح واستمرار التكتل الاقتصادى.

٢- انهيار حلف وارسو.

٣- يُعد أرسطو أشهر من كتب فى الجغرافيا السياسية.

٤- حدوث مشكلة كشمير.

(ب) اكتب المصطلح الجغرافى الذى تدل عليه كل من العبارات الآتية:

١- منطقة تشكل أهمية وثقلاً اقتصادياً أو سكانياً أو ثقافياً فى الدولة.

٢- العواصم التى ظلت لقرون عدة المركز الاقتصادى والثقافى الرئيسى فى الدولة.

٣- حدود سياسية نشأت بعد نشأة المظاهر الحضارية وتفصل بين مجموعات لغوية.

٤- نطاق من المياه البحرية تحدد حافته الخارجية من جهة البحر الحد السياسى البحرى للدولة.

(جـ) ماذا يحدث إذا.....؟

١- تواجد حجم سكانى مناسب فى الدول التى يضمها التكتل الاقتصادى.

٢- كان هناك عدم ثقة فى إجراءات العملية الانتخابية.

٣- استطاعت الدولة أن تحقق اكتفاءً ذاتياً من الغذاء.

السؤال الثالث:

(أ) ما النتائج المترتبة على.....؟

١- تصفية الاستعمار لمستعمراته عند نشأة الحدود السياسية.

٢- تأثير الحرب العالمية الأولى والثانية على خريطة العالم السياسية.

٣- التقدم العلمى التكنولوجى وتأثيره على مناخ الدولة.

(ب) ما أوجه الشبه والاختلاف بين.....؟

١- الدولة، والأمة.

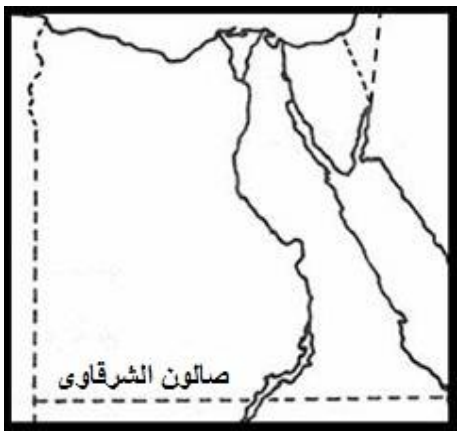

(جـ) أمامك خريطة صماء لمصر وضح عليها ما يلى:

١- اسم الدولة المجاورة لمصر جنوباً.

٢- خليج العقبة.

٣- حدين هندسيين.

٤- حدين طبيعيين.

السؤال الرابع:

أ) لقد شهدت خريطة العالم السياسية بعض المشكلات الحدودية التى أوجدها الاستعمار.

فى ضوء هذه العبارة أجب عما يأتى:

١- ما المقصود بالمشكلة السياسية؟

(ب) ما العلاقة بين.....؟

١- التنظيم الحكومى، وقوة الدولة.

(جـ) ما النتائج المترتبة على.....؟

١- ترسيم الحدود السياسية فى إقليم السافانا الإفريقية بين دول الإقليم.

٢- حصار الاتحاد السوفيتى السابق لبرلين عام ١٩٤٨م.

امتحان (٤)

السؤال الأول:

١ - (أ) اختر الإجابة الصحيحة مما بين القوسين:

١- الحد السياسى بين مصر وليبيا حد..... فى معظمه.

(فلكى – جبلى – بحيرى – حضارى)

٢- الحدود السياسية بين مصر والسودان تتماشى مع دائرة عرض..... شمالاً.

(٢٧° - ٢٥° - ٢٣° - ٢٢°)

٣- من الدول البحرية المجزأة التى تفصل المياه بين جزرها، دولة.....

(اليابان – روسيا – بلجيكا – أفغانستان)

٤- يعتبر..... قمة أجهزة الاتحاد الأوروبى، يتكون من رؤساء الدول والحكومات التى يتشكل منها الاتحاد الأوروبى.

(البرلمان الأوروبى – المجلس الأوروبى – المفوضية الأوروبية - مجلس الاتحاد الأوروبى)

(ب) بم تفســــــر.....؟

١- أهمية الحكومة وعلى رأسها الحاكم بالنسبة للدولة.

٢- عدم صلاحية الأنهار كحدود سياسية أحياناً.

٣- أهمية المقومات البشرية والتكنولوجية فى قيام التكتلات الاقتصادية.

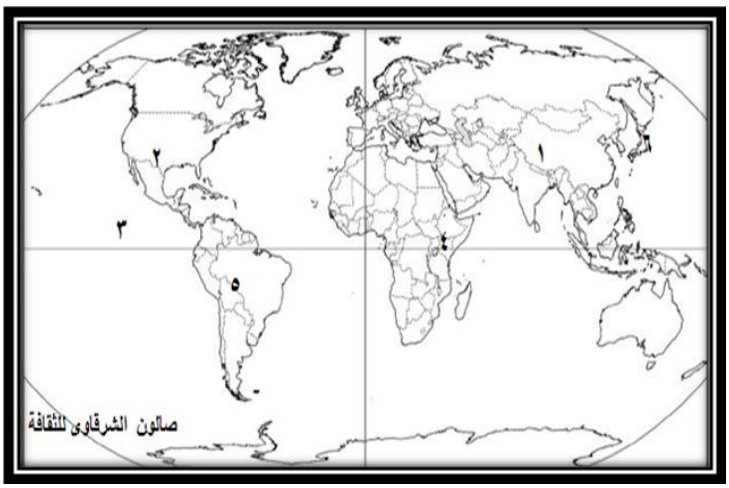

(جـ) أمامك خريطة للعالم، وضح ما تدل عليه الأرقام:

١- جبال تفصل بين الهند و الصين.....

٢- نهر يفصل بين الولايات المتحدة والمكسيك.....

٣- المحيط.....

٤- بحيرة.....

٥- دولة حبيسة.....

٦- دولة بحرية مجزأة.....

السؤال الثانى:-

(أ) دلل جغرافياً على صحة العبارات الآتية:

١- تتعدد وظائف الحدود السياسية فى العالم.

٢- تدعى بعض الدول سيادتها على المياه المحايدة.

٣- لحلف شمال الأطلسى جهود فى حفظ السلام العالمى.

(ب) قارن بين:

١- إسهامات أرسطو، وابن خلدون فى مجال الجغرافيا السياسية.

٢- المجلس الأوروبى، والمجلس الأعلى لمجلس التعاون لدول الخليج العربى.

٣- خصائص النظام الرئاسى، وخصائص النظام البرلمانى.

(جـ) ما المقصود بالمصطلحات الجغرافية الآتية.....؟

١. الهجرة غير الشرعية. ٢. العواصم القديمة ٣. النظام الانتخابى.

السؤال الثالث:

٢- (أ) التكتلات الاقتصادية وسيلة تلجأ إليها دول معينة ضمن حيز مكانى، لتحقيق أهداف محدودة. فى ضوء هذه العبارة وضح:

١- إجراءات تحقيق التكامل الاقتصادى.

٢- العلاقة بين مجلس الاتحاد الأوروبى والبرلمان الأوروبى.

٣- أسباب نشأة حلف شمال الأطلسى (الناتو).

السؤال الرابع:

٤- (أ) ماذا يحدث إذا.....؟

١- كانت الأقلية مركزة جغرافياً فى مكان ما فى الدولة.

٢- لم يوجد تماثل بين أنظمة الدول السياسية المكونة للتكتل الاقتصادى.

(ب) أمامك مجموعة من أنواع المناطق المائية المختلفة، انسب كل منطقة مما يأتى إلى المنطقة المائية المناسبة لها:

١- نطاق من المياه البحرية تحدد حافته الخارجية من جهة البحر الحد السياسى البحرى للدولة وتمارس الدولة سيادتها كاملة عليه مثل ممارستها على اليابس.

٢- تمارس الدولة فى هذه المياه سلطات جمركية وإجراءات خاصة بالرقابة والإشراف لتحقيق الأمن والسلامة.

٣- تضم كل الأشكال المائية المتصلة بالبحر وتقع فوق يابس الدولة وتشمل البحيرات الساحلية ومصبات الأنهار.

٤- منطقة تدعى بعض الدول سيادتها عليها وتمنع الدولة ممارسة العلميات العسكرية الأجنبية فيها.

٥- مناطق بحرية مفتوحة للجميع بدون قيود والتى لا تدعى دولة ملكيتها أى مشاع للبشرية.

٦- امتداد لليابس تحت مياه البحر ويمتد من خط الساحل حتى عمق ١٠٠ قامة

(أ) المياه التكملية أو الملاصقة

(ب) المياه الإقليمية

(جـ) المياه الداخلية

(د) أعالى البحار (المياه الدولية)

(هـ) الرصيف القارى

(و) المياه المحايدة

امتحان (٥)

السؤال الأول:

(أ) أى العبارات الآتية صحيح، وأيها خطأ.....؟ مع ذكر السبب:

١- تتشابه الدول البحرية من حيث إشرافها على المسطحات المائية.

٢- يتم اختيار مدينة ما عاصمة للدولة بناءً على عدة عوامل.

٣- اعتمد النظام الدولى الجديد على مبدأ المشروعية الدولية.

(ب) ما النتائج المترتبة على.....؟

١- التكامل الذى تسعى إليه التكتلات الاقتصادية.

٢- زيادة عدد السكان فى قارة أوروبا وتأثيرها على حدود القارة.

٣- توزيع حجم الثروة على القطاعات الاقتصادية المختلفة.

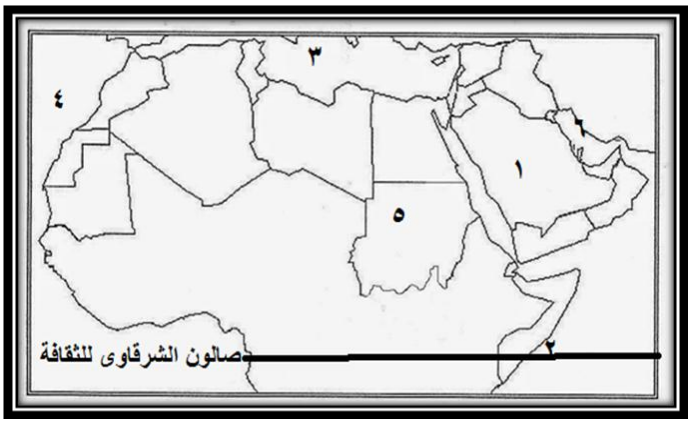

(جـ) أمامك خريطة صماء للوطن العربى، اكتب ماتدل عليه الأرقام:

١- مدينة مقر مجلس التعاون لدول الخليج العربى.....

٢- دائرة عرض.....

٣- البحر.....

٤- المحيط.....

٥- دولة .....

٦- خليج.....

السؤال الثانى:

(أ) بم تفسر.....؟

١- فشل وانهيار عصبة الأمم.

٢- نشأة الحدود السياسية الخطية بين الدول.

٣- عدم صلاحية الأنهار كحدود سياسية أحياناً.

(ب) ما المقصود بالمصطلحات الجغرافية الآتية.....؟

١- الأقليات.

٢- الأحلاف العسكرية.

(جـ) ما العلاقة بين.....؟

١- الهجرة الداخلية فى الدولة، والهجرة الإجبارية.

٢- زيادة السكان، وحرفة الرعى.

السؤال الثالث:

٢- (أ) شهدت خريطة العالم السياسية تغيرات سريعة فى السنوات العشر الأخيرة من القرن العشرين. فى ضوء هذه العبارة وضح:

١- إلى أى مدى تنطبق العبارة السابقة على خريطة العالم السياسية الآن.

٢- دلل جغرافياً على صحة هذه العبارة: "حدوث تغيرات تؤثر على مستقبل خريطة العالم السياسية".

٣- ما الفرق بين معاهدة باريس ١٨٥٦م، واتفاقية برشلونة ١٩٢١م الخاصة بالأنهار الدولية.

(ب) ما الفرق بين.....؟

١- المفوضية الأوروبية فى الاتحاد الأوروبى، والأمانة العامة لمجلس التعاون بدول الخليج العربى.

٢- المياه الإقليمية، والمياه التكميلية.

٤-(أ) أمامك مجموعة من العوامل والمناطق التى ظهرت ونشأت حدودها السياسية بسبب تأثير عدة عوامل، انسب كل منطقة إلى أسباب نشأتها ولماذا؟

١- المستعمرات الفرنسية والإنجليزية والإيطالية فى إفريقيا.

٢- من أمثلتها ما حدث بقارة أوروبا حيث كانت الجبال والغابات بمثابة تخوم فاصلة وبإزالة الغابات انكشفت الأرض.

٣- قيام بعض الدول باكتشاف واستغلال مواردها الاقتصادية فى المناطق الصحراوية.

٤- ظهرت هذه الحدود السياسية خشية طغيان دولة قوية على جارتها الضعيفة.

٥- مثال ذلك حدود الغالب والمغلوب وحدود الهدنة التى أصبحت بمثابة حدود سياسية.

(أ) زيادة السكان

(ب) تصفية الاستعمار لمستعمراته

(جـ) الحروب

(د) المعاهدات المبرمة بين الدول

(هـ) الحاجة إلى تنمية المناطق الهامشية وعدم الرضا عنها

(ب) دلل جغرافياً على صحة أو خطأ العبارات الآتية:

١- تتميز الدولة الفيدرالية بعدة خصائص.

٢- الطابع السهلى للدولة له آثار إيجابية.

٣- قوة الدولة فى المجال العسكرى تلعب دوراً مؤثراً فى العلاقات الدولية.

٤- تتعدد وظائف الحدود السياسية فى العالم.

(جـ) تحظى الجغرافيا السياسية باهتمام كبير فى الوقت الحاضر لأهميتها المختلفة.

فى ضوء هذه العبارة وضح:

١- من وجهة نظرك هل كان للعلماء المسلمين دور فى مجال الجغرافيا السياسية.

٢- أوجه الشبه والاختلاف بين الدولة، والأمة.

امتحان(٦)

السؤال الأول

١- (أ) أكمل العبارات الآتية:

١- ظهر مصطلح الجيوبولتيك لأول مرة على يد..... العالم السويدى ١٨٩٩م.

٢- أكبر القارات بها دول حبيسة هى قارة..... وتليها قارة.....

(ب)دلل جغرافياً على صحة العبارات الآتية:

١- هناك اختلاف وتشابه بين الدولة والأمة.

٢- الطابع السهلى له آثار إيجابية على الدولة.

٣- تمارس الدولة سيادتها كاملة على المياه الإقليمية.

٤- توجد العديد من الإجراءات لتحقيق التكامل الاقتصادى بين الدول.

٥- قيام النظام الدولى العالمى الجديد على عدة أسس.

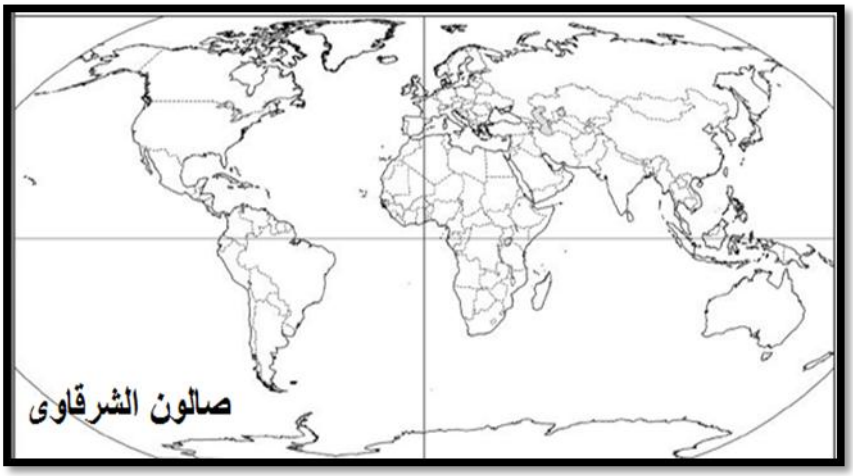

(جـ) وضح على خريطة العالمة السياسية موقع العواصم الآتية، ثم صنفها وفقاً للمعيار الذى يناسبها:

١- القاهرة.

٢- لندن.

٣- باريس.

٤- طوكيو.

٥- كانبرا.

السؤال الثانى

(أ) ما العلاقة بين.....؟

١- الموارد الصناعية، وقوة الدولة السياسية.

(ب)بم تفســــــــــــر.....؟

١- أهمية الموقع البحرى للدولة.

٢- ظهور أهمية الرصيف القارى.

٣- يُعد المجلس الوزارى الجهاز التنفيذى لمجلس التعاون لدول الخليج العربى.

(جـ) قارن بين:

١ - البرلمان الأوروبى، والمجلس الأعلى لدول التعاون لدول الخليج العربى.

السؤال الثالث:

(أ) وضح كيف يتم تقسيم الدوائر الانتخابية.

(ب)ما النتائج المترتبة على.....؟

١ - إحاطة دولة بدولة أخرى من جميع الجهات.

٢ - التنوع المناخى للدولة سياسياً.

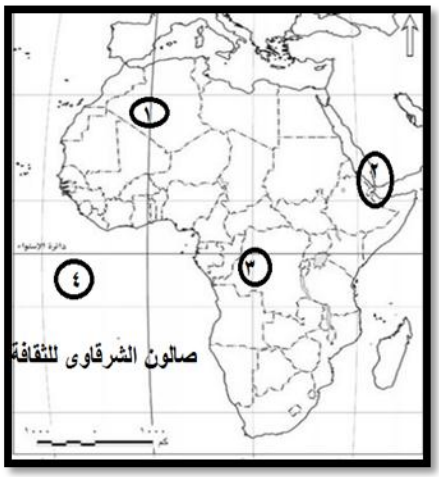

(جـ) أمامك خريطة صماء لإفريقيا، اكتب ما تدل عليه الأرقام:

١ - خط طول.....

٢ - مضيق.....

٣ - دولة ذات شكل مندمج ذو بروز.....

٤ - المحيط.....

السؤال الرابع:

(أ) يتكون نظام الانتخاب فى الأساس من مجموعة من المكونات والمقومات.

فى ضوء هذه العبارة وضح:

١ - دلل جغرافياً على صحة هذه العبارة: " يتميز النظام البرلمانى بعدة سمات وخصائص".

(ب)ماذا يحدث إذا.....؟

١ - كانت الأقلية مركزة جغرافياً فى مكان ما فى الدولة.

٢ - لم توجد قوة عسكرية لدى أعضاء التكتل الاقتصادى.

(جـ) ما المقصود بالمصطلحات الآتية.....؟

١ - التكتلات الاقتصادية.

٢ - النظام السياسى.

٣ - قلب الدولة.

٤ - المياه التكميلية.

امتحان (٧)

السؤال الأول:

(أ)

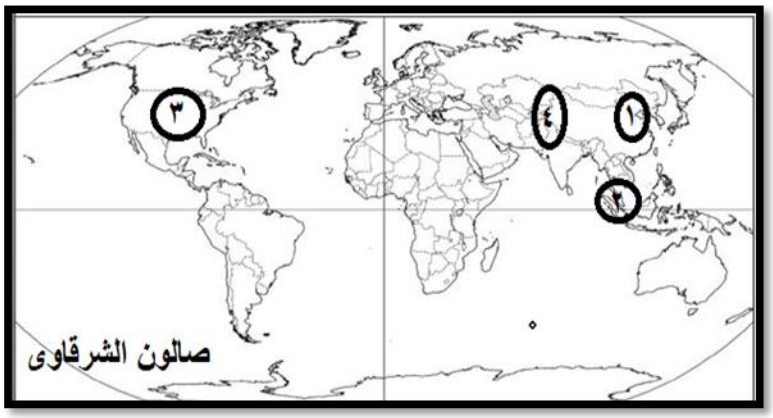

أمامك خريطة صماء للعالم، اكتب ما تدل عليه الأرقام:

١-دولة وحدوية ضخمة المساحة.....

٢- مضيق.....

٣- دولة ذات نظام سياسى رئاسى....

٤- مشكلة حدودية.....

(ب)اختر الإجابة الصحيحة مما بين القوسين:

١- تسيرالحدودالسياسية بين فرنسا وإسبانيا مع جبال.....
(الألب – القوقاز – البرانس – الأورال)

٢- جاء الميلاد الحقيقى للجغرافيا السياسية على يد العالم.....
(ابن خلدون – ألفرد ماهان – فرديرك راتزل – ماكيندر)

٣- ظهرت التكتلات الاقتصادية فى صورة مشروعات قدمتها الولايات المتحدة للدول الأوروبية ودول.....
(شرق أسيا – شمال أفريقيا – أمريكا اللاتينية – الشرق الأوسط)

(جـ) ما العلاقة بين...؟

١- حجم السكان فى الصين، والعلاقات الدولية.

السؤال الثانى:

(أ) ضع علامة (√) أمام العبارة الصحيحة، وعلامة (X) أمام العبارة غير الصحيحة،:

١- المياه الدولية مشاع لدول العالم. ( )

٢- للجغرافيا السياسية أهمية بالنسبة للسياسيين والعسكريين.( )

(جـ) قارن بين كل من:

١- المجلس الأوروبى، والبرلمان الأوروبى.

٢- الجغرافيا السياسية، والجيوبولتيك.

السؤال الثالث :

(أ) الدولة إحدى الظاهرات السياسية على خريطةالعالم ومحور دراسةالجغرافياالسياسية.

فى ضوء هذه العبارة أجب:

١- ما المقصود بمفهوم الدولة؟ وما أهم أركانها؟

٢- ما أهم الصفات المشتركة لسكان الأمة؟

(ب)ما النتائج المترتبة على.....؟

١- تصفية الاستعمار لمستعمراته منذ الحرب العالمية الثانية.

(جـ) ما المقصود بكل من.....؟

١- العولمة.

٢- النظام السياسى فى صورته التنظيمية.

٣- القوة الديموغرافية.

٤- الأنهار الدولية.

السؤال الرابع

(أ)

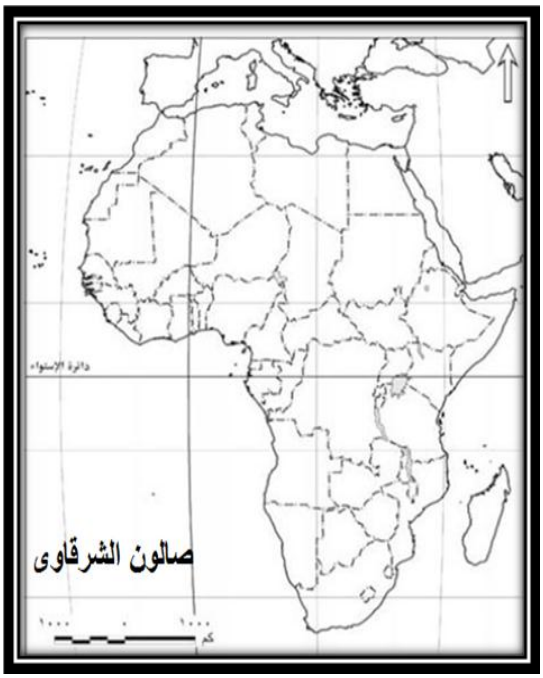

أمامك خريطة صماء لإفريقيا، حدد عليها ما يلى:

١- مضيق باب المندب.

٢- دولة محتواة.

٣- بحيرة فيكتوريا.

٤- دولة حبيسة.

٥- دولة مندمج ذات بروز

٦- خط الطول الرئيسى.

٧- دائرة الاستواء.

(ب)دلل على صحة العبارات الآتية:

١- للهجرة السكانية آثار إيجابية وأخرى سلبية على الدول المرسلة والدول المستقبلة للمهاجرين.

٢- ساعد النظام العالمى الدولى الجديد على سيطرة الدول الرأسمالية الكبرى على موارد دول العالم.

امتحان (٨)

السؤال الأول

١-

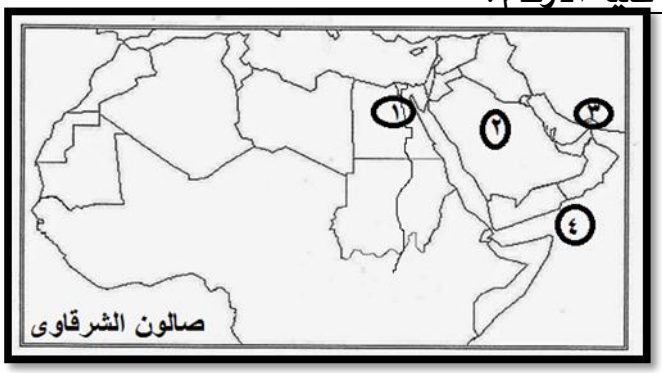

(أ) أمامك خريطة صماء للوطن العربى، اكتب ما تدل عليه الأرقام :

١) نهر دولـــى .....

٢) مقر مجلس التعاون لدول الخليج .....

٣) مضيق .....

٤) مسطح مائى .....

(ب) قارن بين:

١) الدولة الفيدرالية و الدولة الكونفدرالية من حيث الخصائص مع ذكر الأمثلة.

(جـ) ما النتائج المترتبة على ..؟

١- التقدم العلمى و التكنولوجى و تأثيره على مناخ الدولة.

٢- وجود نسبة كبيرة من البطالة بين السكان.

==========

السؤال الثانى

(أ) اختر الإجابة الصحيحة مما بين القوسين:

١- أحد الأجهزة التابعة للأمم المتحدة و يهدف إلى تطوير التعاون الدولى .....

(مركز التجارة الدولى – البنك الدولى للإنشاء و التعمير – منظمة الفاو – صندوق النقد الدولى)

٢- تعد دولة ..... أخر الدول الأوروبية التى انضمت الى الاتحاد الأوروبى حتى عام ٢٠١٣م.

(صربيا – يوغسلافيا – كرواتيا – روسيا)

٣- أعلنت دولة ..... حل حلف وارسو رسمياً.

(روسيا – ألمانيا الشرقية – رومانيا ـ المجر)

٤- رسمت بعض الحدود البحيرية وفقاً لاتفاقيات محددة كما هو الحال فى بحيرة

(إيرى – إنتاريو – هورن – فيكتوريا)

(ب) كان للاستعمار أيادى أثرت سلباً على خريطة الوطن العربى السياسية.

فى ضوء هذه العبارة أجب:

١) ما المقصود بـ : المشكلة السياسية؟

٢) ما علاقة الاستعمار بمشكلة سبتة و مليلة؟

٣) وضح أهم التغيرات التى تعرضت لها خريطة العالم فى نهاية القرن العشرين.

(جـ) ما الفرق بين..؟

١) العاصمة ، وقلب الدولة.

السؤال الثالث

(أ) اذكر:

١) شروط كوبنهاجن للانضمام للاتحاد الأوروبى.

(ب) بم تفسر ..؟

٣) صعوبة هزيمة و احتلال الدول ذات الحجم الكبير من السكان.

٤) النزاع على الأنهار الدولية.

(جـ) ما العلاقة بين ..؟

١) المساحة الكبيرة للدولة و قوة الدولة.

٢) المقومات العسكرية و قيام التكتلات الاقتصادية.

السؤال الرابع

(أ)

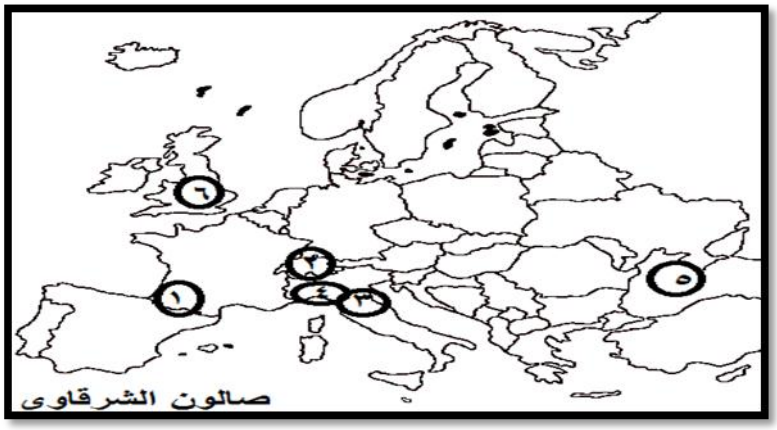

أمامك خريطة لقارة أوروبا اكتب ما تدل عليه الأرقام:

١- حد سياسى طبيعى .....

٢- دولة متعددة اللغات .....

٣- دولة ذات شكل مستطيل .....

٤- دولة قزمية فى عدد سكانها .....

٥- البحر.....

٦- دولة بحرية مجزأة.....

(ب) أثبت بالأدلة صحة العبارات الأتية:

١- موارد الطاقة من أهم الموارد التى لعبت دوراً بارزاً فى الصراعات الدولية.

٢- وظيفة الحد المائى لا تقل أهمية و خطورة بالنسبة للدول عن حدها البرى.

٣- تشعبت العلاقات الدولية بين دول العالم فى الوقت الحالى.

٤- الكثير من عناصر الأمة ليس ضرورى للدولة.

(جـ) ما المقصود بكل من ..؟

١- العلاقات الدولية.

٢- الجغرافيا السياسية.

امتحان (٩)

السؤال الأول

(أ) دلل على صحة أو خطأ العبارات الآتية:

١- تم تهجير أهالى النوبة بسبب دوافع قومية.

٢- توجد قاعدة واحدة لتحديد المياه الإقليمية تلتزم بها كل دول العالم.

٣- يؤثر الموقع الاستراتيجى للدولة فى وزنها السياسى بين الدول.

(ب)

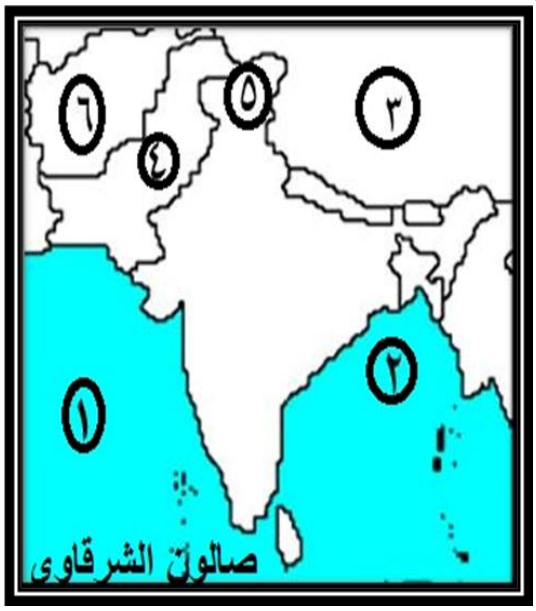

أمامك خريطة للهند، اكتب ما تدل عليه الأرقام:

١- ١ـمسطح مائى .....

٢- ٢ـ مسطح مائى .....

٣- ٣ـ دولة .....

٤- ٤ـ دولة .....

٥ـ مشكلة سياسية حدودية .....

٥- ٦ـ دولة ذات شكل مندمج ذو بروز.....

السؤال الثانى

(أ) اختر الإجابة الصحيحة مما بين القوسين:

١- جامعة الدول العربية من المنظمات.....

(العالمية – الإقليمية – الاقتصادية – العسكرية)

٢- من الدول التى تشرف على البحر بواجهة واحدة.....

(السعودية – شيلى – فرنسا – المغرب)

٣- يتولى مسئولية الحكم فى النظام البرلمانى.....

(رئيس الدولة – الملك – رئيس الوزراء – رئيس البرلمان)

(ب)ما النتائج المترتبة على.....؟

١- إحاطة دولة بدولة أخرى من جميع الجهات.

٢- التطورات الحديثة التى طرأت على وسائل الحرب بالنسبة لوظيفة الحد الآمن للحدود السياسية.

٣- العولمة وظهورالشركات متعددة الجنسيات.

٤- تفكك الاتحاد السوفيتى ويوغسلافيا (بالنسبة للأقليات).

(جـ) ما الفرق بين.....؟

١- الدول البحرية، والدول الحبيسة مع ذكر الأمثلة.

السؤال الثالث

(أ))بم تفســــــــــر.....؟

١- تعد الدولة الكونفدرالية أقل أنواع الدول شيوعاً وأكثرها هشاشة.

٢- تعد التضاريس من العوامل المؤثرة فى قوة الدولة.

٣- فشل وانهيار عصبة الأمم.

(جب) ما العلاقة بين.....؟

١- الحبوب الغذائية، والأمن القومى للدولة.

٢- الخصائص الثقافية للدول، والتكتلات الاقتصادية.

٣- زيادة عدد السكان، وحرفة الرعى.

٤- مساحة الدولة، وقوتها.

السؤال الرابع

(أ) تعد الأحلاف العسكرية قديمة قدم التاريخ، فقد شهد العالم على مر العصور صوراً مختلفة منها، فى ضوء هذه العبارة وضح:

١- أهداف الاحلاف العسكرية.

٢- أهم نشاطات حلف شمال الأطلسى فى حفظ السلام العالمى.

٣- الطرق التى اتبعها زعماء حلف الناتو لتطوير استراتيجية الحلف.

(ب)ما المقصود بكل من.....؟

١- المياه الإقليمية.

٢- الهجرة الدولية.

٣- الحرب.

٤- الدولة الكونفدرالية.

(جـ) ماذا يحدث إذا.....؟

١- لم يتم ترسيم الحدود السياسية وتخطيطها بين الدول.

٢- تواجد حجم سكانى مناسب فى الدول التى يضمها التكتل الاقتصادى.

امتحان (١٠)

السؤال الأول

(أ) اختر الإجابة الصحيحة مما بين القوسين:

١- ظهر مصطلح الجيوبولتيك لأول مرة على يد العالم السويدى.....
(فردريك راتزل – ألفرد ماهان – رودلف كيلين – هالفورد ماكيندر)

٢- يُعتبر..... من مكونات المركب الاقتصادى للدولة.
(الشكل – المساحة – التضاريس – الموارد المعدنية)

٣- اتخذ مجلس التعاون لدول الخليج العربى مدينة..... مقراً له.
(الرياض – أبوظبى – المنامة – الشارقة)

٤- اتجهت الدول لحل النزاعات الدولية بينها فى السلم عن طريق.....
(التحكيم – المساعى الحميدة – الوساطة – جميع ما سبق)

(ب)بم تفســــــــــــــــر.....؟

١- حدوث الهجرة الإجبارية.

٢- أهمية الموقع البحرى للدولة.

٣- تعتبر الجبال بمثابة خطوط دفاعية.

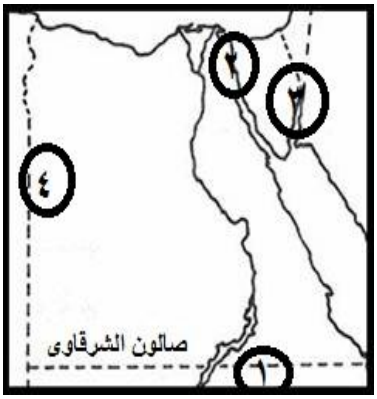

(جـ) أمامك خريطة صماء لمصر، اكتب مدلول الأرقام الموضحة عليها:

١- اسم الدولة المجاورة لمصر جنوباً.....

٢- ممر مائى.....

٣- خليج.....

٤- خط طول.....

السؤال الثانى

(أ) تطالعنا وسائل الإعلام سواء المرئى أو المسموع من حين لآخر بأن بعض الدول تعانى من مشكلات سياسية عديدة.
فى ضوء هذه العبارة وضح أسباب كل مما يأتى:

١- مشكلة كشمير.

٢- تمسك إسبانيا بالسيطرة على مدينة سبتة ومليلة.

٣- قيام بعض الدول القوية بتحديد مناطق لها فى وسط المحيط.

(ب)ما أوجه الشبه والاختلاف بين.....؟

١- الدولة ، والأمة.

٢- الجغرافيا السياسية، والجيوبولتيك.

(جـ) ما المقصود بالمصطلحات الجغرافية الآتية.....؟

١- الدول الحبيسة.

٢- الرصيف القارى.

٣- الأحلاف العسكرية.

==========

السؤال الثالث

(أ) دلل على صحة أو خطأ العبارات الآتية:

١- يؤدى المناخ المتطرف إلى الحد من فاعلية الأنشطة البشرية.

٢- تتعدد وظائف الحدود السياسية فى العالم.

٣- توجد العديد من الإجراءات لتحقيق التكامل الاقتصادى بين الدول.

٤- تمتلك الدول العربية سلاح اقتصادى يمكنها من تحقيق أهدافها السياسية.

(ب)ماذا يحدث إذا.....؟

١- تعاون العالم من أجل مواجهة المشكلات الاقتصادية.

٢- حاولت دولة ما تكوين قوة عسكرية دون أن يكون لديها موارد اقتصادية.

السؤال الرابع

(أ) ما النتائج المترتبة على.....؟

١- تطور وسائل النقل الجوى والأقمار الصناعية بالنسبة للجغرافيا السياسية.

٢- ارتفاع فئة صغار السن فى الدول النامية.

٣- التكامل الذى تسعى إليه التكتلات الاقتصادية.

امتحان (١١)

السؤال الأول

(أ)

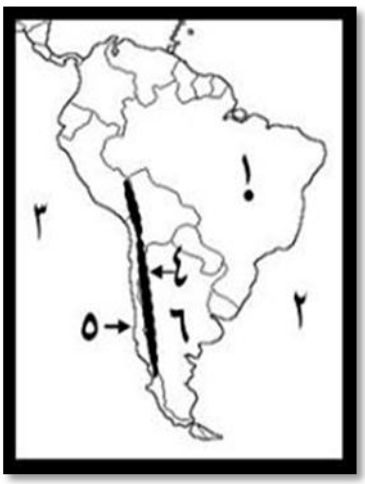

أمامك خريطة لجزء من قارة أمريكا الجنوبية، اكتب ما تدل عليه الأرقام:

١- مدينة صناعية.....

٢- المحيط .....

٣- المحيط.....

٤- دولة.....

٥- دولة مستطيلة الشكل.....

٦- دولة .....

(ب)دلل على صحة العبارات الآتية:

١- هناك العديد من الأهداف المعلنة للنظام الدولى العالمى الجديد.

٢- كان للعلماء المسلمين إسهامات عظيمة فى مجال الجغرافيا السياسية.

٣- تعد وسائل النقل من الأمور الضرورية للدول العصرية.

٤- شهدت خريطة العالم السياسية تغيرات سريعة فى أواخر القرن العشرين.

(جـ) ما المقصود بكل من.....؟

١- السلطة.

٢- الحدود السياسية.

٣- النظام الدولى العالمى الجديد.

٤- الشكل المجزأ للدولة.

السؤال الثانى

(أ) ضع علامة(√) أمام العبارة الصحيحة، وعلامة(X) أمام العبارة غير الصحيحة، مع ذكر السبب فى الحالتين:

١-جاء الميلاد الحقيقى للجغرافيا السياسية على يد هالفورد ماكيندر. ( )

٢-يمنح ضخامة عدد سكان الدولة قوة فى الحروب. ( )

٣-أول من طرح فكرة النظام العالمى الجديد هو الرئيسى الأمريكى جورج بوش الأب. ( )

(ب)بم تفســــــــــــر.....؟

١- الصراع الراهن فى النظام الدولى العالمى حول التكنولوجيا.

٢- لا قاس مساحة الدولة بالكيلو متر مربع فقط .

٣- تعد الحماية والأمن الوظيفة الأكثر أهمية للحدود السياسية.

السؤال الثالث

(أ) وضح:

١- العوامل المؤثرة فى نشأة الحدود السياسية بين الدول.

٢- الأثر الدولى والإقليمى لحلف الناتو.

أبداعات الصفوة فى الواحة والصالون

(ب)اختر الإجابة الصحيحة مما بين القوسين:

١- من الدول التى منحتها الأمم المتحدة حق الفيتو.....

(الولايات المتحدة الأمريكية – الصين – روسيا – جميع ما سبق)

٢- يفصل مضيق..... بين اليمن وبين الصومال وجيبوتى.

(هرمز – باب المندب – ملقا – جبل طارق)

٣- تهدف منظمة..... إلى العناية بالريف بصفة خاصة.

(الأغذية والزراعة–بنك للأنشاء والتعمير – الأمم المتحدة للتنمية الصناعية – صندوق النقد الدولى)

(جـ) قارن بين:

١- المساحة الكبيرة، والمساحة الصغيرة للدولة من حيث الآثار الإيجابية.

٢- الاتحاد الأوروبى، ومجلس التعاون لدول الخليج العربى من حيث الأهداف.

السؤال الرابع

(أ) الدولة وحدة سياسية تحكمها حكومة مستقرة تسيطر على شئونها الداخلية والخارجية ولها حدود مرسومة بكل دقة فرضتها الأوضاع السياسية المحيطة بهذه الدولة.

فى ضوء هذه العبارة أجب:

١- ما العوامل التى تساعد على اختيار عاصمة للدولة؟

٢- دلل: توجد عدة عوامل تؤثر فى أهمية مساحة الدولة.

٣- اذكر أنواع مناطق قلب الدولة حسب الأهمية.

امتحان (١٢)

السؤال الأول

(أ) حدد أى العبارات الآتية صحيحة ، وأيها خطأ، مع ذكر السبب فى الحالتين:

١- تختلف الدول البحرية من حيث إشرافها على المسطحات المائية.

٢- الهجرة السكانية لها آثار إيجابية وأخرى سلبية على الدولة المرسلة والدولة المستقبلة للمهاجرين.

٣- يحق لأى دولة أن تتدخل فى حرية الملاحة فى المياه الدولية.

٤- لا تتنوع الخصائص الطبيعية فى الاتحاد الأوروبى.

٥- القوة والوزن السياسى للدول على المسرح الدولى وجهان لعملة واحدة.

(ب)ما النتائج المترتبة على.....؟

١- تطور وسائل الاتصالات وتكنولوجيا المعلومات على الجغرافيا السياسية.

٢- تركز سكان الدول فى جهات محددة.

٣- إزالة الحواجز الجمركية وتخفيض تكاليف الإنتاج داخل التكتلات الاقتصادية.

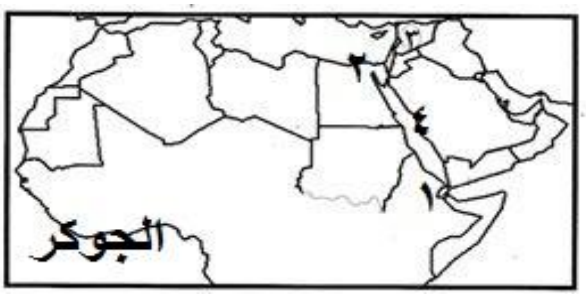

(جـ) أمامك خريطة للوطن العربى، اكتب ماتدل عليه الأرقام:

١- مضيق.....

٢- عاصمة طبيعية.....

٣- مسطح مائى.....

٤- دولة تشرف بواجهة

٥- بحرية واحدة.....

السؤال الثانى

(أ) النظام العالمى الجديد هو مجموعة من الإجراءات والقوانين التى تضبط العلاقات الدولية وتحدد الخريطة السياسية لعالم ما بعد الحرب الباردة. فى ضوء هذه العبارة وضح:

١- أسس قيام النظام الدولى العالمى الجديد.

(ب)ما العلاقة بين.....؟

١- اللغة، وقوة الدولة السياسية.

٢- التوزيع الجغرافي للأقلية وتماسك الدولة واستقرارها.

(جـ) ما المقصود بالمصطلحات الجغرافية الآتية.....؟

١- الحدود الهندسية.

٢- الرصيف القارى.

السؤال الثالث

(أ) بم تفســــــــــــــر.....؟

١- تمثل الغابات مورداً مهماً من الموارد الطبيعية للدولة.

٢- يُعد قياس قوة الدولة من الأمور المعقدة ويصعب على الأفراد القيام بها.

٣- أهمية الحدود السياسية البحرية والمياه الإقليمية.

أبداعات الصفوة فى الواحة والصالون

السؤال الرابع

(أ) تعد الحدود الطبيعية من أقوى الحدود التى تفصل بين الدول. فى ضوء هذه العبارة وضح:

١- المقصود بالحدود الطبيعية.

٢- مزايا وعيوب الأنهار كحدود سياسية.

٣- العوامل والمتغيرات التى تؤثر على مستقبل خريطة العالم السياسية.

(ب)ماذا يحدث إذا.....؟

١- لم يتم ترسيم الحدود السياسية وتخطيطها بين الدول.

(جـ) قارن بين:

١- حلف شمال الأطلسى، وحلف وارسو من حيث:

- النشأة.
- الأهداف.

٢- خصائص النظام الرئاسى، وخصائص النظام البرلمانى.

٣- إسهامات أرسطو، وإسهامات ابن خلدون فى مجال الجغرافيا السياسية.

امتحان (١٣)

السؤال الأول

(أ) اختر الإجابة الصحيحة مما بين القوسين:

١- من مجهودات حلف الناتو تدخله للتخفيف من آثار الزلزال الذى ضرب..... عام ٢٠٠٦م.

(البوسنة – مقدونيا – باكستان – العراق)

٢- عدلت دولة..... حدود مياهها الإقليمية لتصل إلى ٢٠٠ ميل بحرى.

(الصين – الولايات المتحدة الأمريكية – السعودية – مصر)

٣- الحد السياسى بين مصر وليبيا حد..... فى معظمه.

(فلكى – طبيعى – حضارى – جبلى)

(ب)

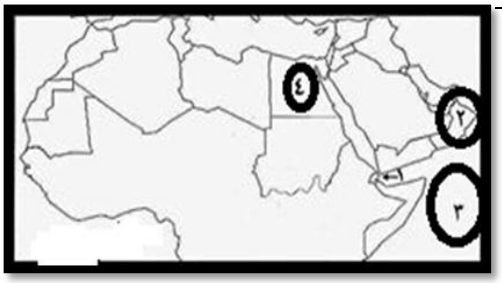

أمامك خريطة صماء للوطن العربى، اكتب ما تدل عليه الأرقام:

١- مضيق.....

٢- من أقدم المناطق المعمورة فى العالم.....

٣- دولة تنتمى لمجلس التعاون لدول الخليج العربى.....

٤- دولة تشرف بواجهتين بحريتين.....

(جـ) بم تفسـر.....؟

١- تحاول الدولة أن تكون عاصمتها محصنة وبعيدة عن الحدود.

٢- زيادة أهمية المياه المحايدة والأرصفة القارية.

٣- أهمية التقسيم الاجتماعى داخل الدولة كأحد مكونات المركب الاقتصادى.

أبداعات الصفوة فى الواحة والصالون

السؤال الثانى (أ) يعد مجلس التعاون لدول الخليج العربى منظمة سياسية واقتصادية إقليمية.

فى ضوء هذه العبارة أجب:

١- قارن بين: المجلس الأعلى، والمجلس الوزارى كمؤسسات لمجلس التعاون لدول الخليج العربى.

٢- وضح أهم الخصائص التى تزيد من تلاحم سكان دول المجلس.

(ب)ما النتائج المترتبة على .....؟

١- الشكل المستطيل للدولة.

٢- التغيرات المناخية التى شهدتها دول غرب إفريقيا فى سبعينيات وثمانينيات القرن العشرين.

٣- إعلان جورباتشوف استقالته من رئاسة الاتحاد السوفيتى.

(جـ) ما العلاقة بين....؟

١- تطور وسائل الاتصالات، وتطور علم الجغرافيا السياسية.

٢- دور الهجرة، والصراعات السياسية المعاصرة.

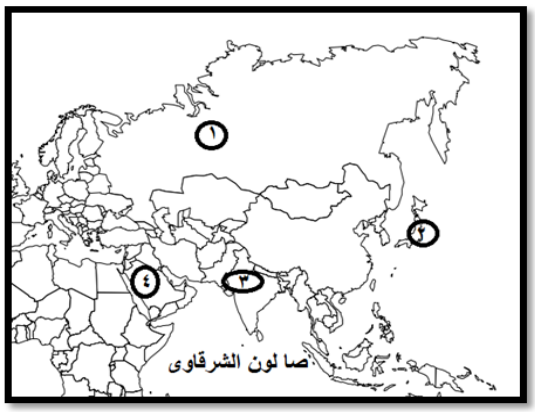

السؤال الثالث

(أ) أمامك خريطة صماء لقارة آسيا اكتب ما تدل عليه:

١- دولة مؤسسة لحلف وارسو.....

٢- دولة بحرية مجـــــزأة.....

٣- دولة بها أقليـــات دينية.....

٤- من دول مجلس التعاون لدول الخليج العربى.....

(جـ) دلل على صحة العبارات الجغرافية الآتية:

١- توجد العديد من الاتفاقيات الخاصة بتنظيم حركة الرعاة.

٢- توجد خلفية تاريخية للنظام الدولى العالمى الجديد.

السؤال الرابع

(أ)إن المشكلات التى تهدد أمن الدول سواء من الداخل أو من الخارج هى فى معظمها إرث الدول الاستعمارية.

فى ضوء هذه العبارة أجب:

١- ما أسباب مشكلة سبتة ومليلة؟

٢- قارن بين: الحجج التى اعتمدت عليها كل من الهند، وباكستان فى المطالبة بكشمير.

٣- اذكر مقترحات الأمم المتحدة لحل نزاع كشمير.

(ب)ما المقصود بكل من.....؟

١- الجغرافيا السياسية.

٢- النظام السياسى فى صورته الاجتماعية.

(جـ) ماذا يحدث إذا....؟

١- تعاون العالم من أجل مواجهة المشكلات الاقتصادية.

٢- تمكنت دولة صغيرة من هزيمة دولة أكبر منها سكاناً.

٣- أزيلت الحواجز الجمركية بين الدول العربية.

امتحان (١٤)

السؤال الأول

(أ) اختر الإجابة الصحيحة مما بين القوسين:

١- يعتبر.....أول من وضع مؤلف علمى فى الجغرافيا السياسية حمل اسمها الحالى.
(أرسطو – راتزل – رودلف كيلين – هوسهوفر)

٢- تتكون أركان الدولة من الأرض والشعب والسلطة و.....
(السيادة – الموارد الطبيعية – الموارد البشرية – القوانين)

٣- مع انهيار الاتحاد السوفيتى انهارت معه منظمة اقتصادية كانت تعرف بـ.....
(الكوميسا – الأوبك – النافتا – الكوميكون)

٤- تم توقيع ميثاق حلف الناتو فى مدينة.....
(بروكسل – لندن – برلين – واشنطن)

(ب)ماذا يحدث إذا.....؟

١- لم توجد قوة عسكرية لدى أعضاء التكتل الاقتصادى.

٢- تعاون العالم من أجل مواجهة المشكلات الاقتصادية.

السؤال الثانى

(أ) بم تفســــــــــر.....؟

١- تعديل الولايات المتحدة الأمريكية لمياهها الإقليمية إلى ٢٠٠ ميل بحرى.

٢- تحولت تبعية منطقة بانكو من تبعية الولايات المتحدة إلى المكسيك.

٣- أهمية الاندماج فى أى تكتل فى الوقت الحالى.

(ب) ما العلاقة بين.....؟

١- مساحة الدولة، وعلاقاتها الدولية.

٢- مجلس الاتحاد الأوروبى، والبرلمان الأوروبى.

السؤال الثالث

(أ) تخطى الجغرافيا السياسية باهتمام كبير فى الوقت الحاضر لأهميتها المختلفة.
فى ضوء هذه العبارة وضح:

١- من وجهة نظرك هل كان للعلماء المسلمين دور فى مجال الجغرافيا السياسية وضح ذلك.

٢- يُعد الشكل المنتظم أكثر الأشكال أهمية للدولة فى الجغرافيا السياسية. دلل جغرافياً؟

٣- من وجهة نظرك هل الدولة الأكثر سكاناً فى العالم تعد الأقوى عسكرياً وسياسياً؟ ولماذا؟

(ب)ما المقصود بالمصطلحات الجغرافية الآتية.....؟

١- العاصمة.

٢- التكنولوجيا.

٣- الأقليـات.

السؤال الرابع

(أ) حدد أى العبارات الآتية صحيحة، وأيها خطأ موضحاً السبب:

١- نظم الاستشعار عن بُعد تساعد متخذى القرار فى اتخاذ القرارات السياسية.

٢- تعد قارة أوروبا أكثر القارات التى بها دول حبيسة وتليها قارة آسيا.

٣- المقومات العسكرية تعتبر شرطاً لقيام أى تكتل اقتصادى بين الدول.

٤- يُعد سقوط الاتحاد السوفيتى جرس إنذار للدول النامية.

(ب) الدولة أكثر الظاهرات السياسية وضوحاً على خريطة العالم السياسية.

فى ضوء هذه العبارة وضح:

١- أسباب أهمية دراسة مقومات الدولة.

٢- أهمية الموقع البحرى للدول.

٣- مزايا وعيوب المساحة الصغيرة للدولة.

٤- نتائج وجود نظام نقل متطور ومتكامل فى الدولة.

امتحان (١٥)

السؤال الأول

(أ) ضع علامة (√) أمام العبارة الصحيحة، وعلامة (X) أمام العبارة غير الصحيحة، مع ذكر السبب فى الحالتين:

١- تعد ظاهرة القوى الكبرى ضمن الظاهرات السياسية التى كانت دائماً موجودة على خريطة العالم السياسية( )

٢- أثر التطور المعرفى والتكنولوجى الذى شهده العالم فى تطور علم الجغرافيا السياسية.( )

٣- تنوع الموارد الاقتصادية الأولية أو الطبيعية عامل أساسى لنجاح التكتلات الاقتصادية.( )

(ب)

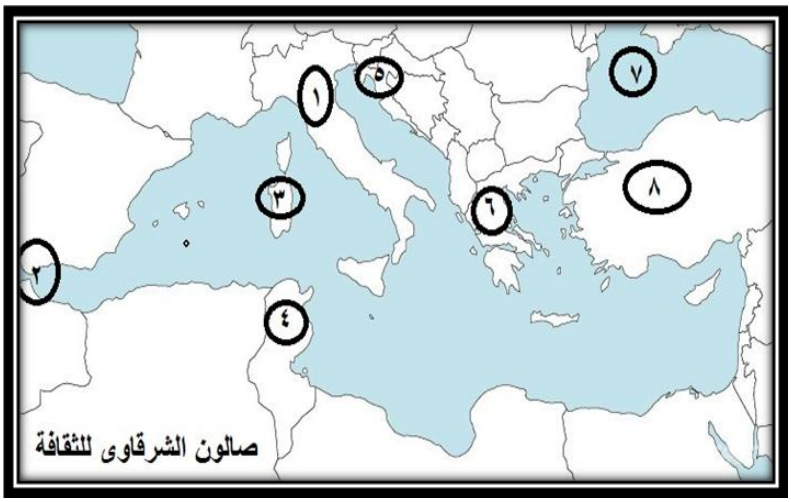

أمامك خريطة لدول حوض البحر المتوسط، اكتب ما تدل عليه الأرقام:

١- دولة برية بحرية مجزأة.....

٢- مضيق.....

٣- جزيرة.....

٤- دولة.....

٥- دولة.....

٦- دولة.....

٧- البحر.....

٨- دولة .....

(جـ) بم تفســــــــــــر.....؟

١- أهمية الدولة كمجال لدراسة الجغرافيا السياسية.

٢- يُعد أرسطو أشهر من كتب فى الجغرافيا السياسية.

٣- تعمل الحدود السياسية على الحماية الاقتصادية للدول.

٤- النزاعات السياسية المترتبة على حركة القبائل بين الوحدات السياسية.

السؤال الثانى

(أ) جاءت الحرب العالمية الثانية بنتائج أحدثت تحولات أساسية فى العلاقات الدولية.

فى ضوء هذه العبارة أجب عما يأتى:

١- وضح تطور العلاقات الدولية فى العصور القديمة.

٢- وضح أهم التغيرات التى طرأت على العلاقات الدولية بعد انتهاء الاتحاد السوفيتى.

(ب)ما المقصود بكل من.....؟

١- المواقع الاستراتيجية.

٢- الهجرة الإجبارية.

٣- التكتلات الاقتصادية.

(جـ) ما العلاقة بين.....؟

١- توزيع الثروة على قطاعات الاقتصاد المختلفة، وقوة الدولة.

٢- التنظيم الحكومى، وقوة الدولة.

السؤال الثالث

(أ)

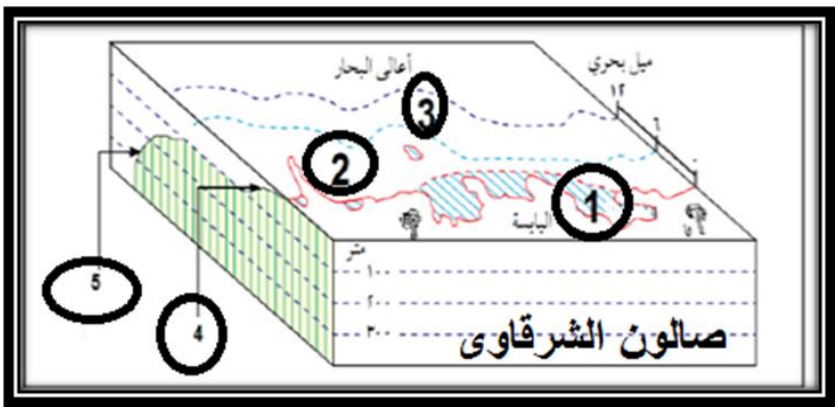

أمامك رسم تخطيطى لأنواع المناطق المائية، اكتب ما تدل عليه الأرقام الآتية:

١- .....

٢- .....

٣- .....

٤- .....

٥- .....

(ب)ما النتائج المترتبة على.....؟

١- الثورة الصناعية على الجغرافيا السياسية.

٢- وجود نظام نقل متطور ومتكامل داخل الدولة.

٣- انهيار الاتحاد السوفيتى وإلغاء الهيكل العسكرى لحلف وارسو عام ١٩٩١م.

(جـ) حدد نوع قلب الدولة التى ينتمى إليها كل من:

١- إقليم البحيرات العظمى.

٢- جنوب أفغانستان.

٣- مكة المكرمة.

السؤال الرابع

(أ) اختر الإجابة الصحيحة مما بين القوسين:

١- من أصغر خمس دول فى العالم من حيث المساحة.....
(البحرين – الفاتيكان – سويسرا – لبنان)

٢- من الدول التى لديها نوع من الاكتفاء الذاتى النسبى من المنتجات الزراعية دولة.....
(الولايات المتحدة الأمريكية – فرنسا – مصر – العراق)

(ب)دلل على صحة العبارات الآتية.....؟

١- هناك عدة طرق وأساليب لحل النزاعات الدولية سلمياً.

٢- شهدت خريطة العالم السياسية ظاهرة الاستقطاب العالمى فى النصف الثانى من القرن العشرين.

(جـ) ما الفرق بين.....؟

١- مجالات دراسة الجغرافيا السياسية قديماً، وحديثاً.

٢- البرلمان الاوروبى – الامانة العامة لمجلس التعاون لدول الخليج

امتحان (١٦)

السؤال الأول

(أ) حدد أى العبارات الآتية صحيحة، وأيها خطأ موضحاً السبب:

١- الأمة مجموعة من السكان تجمعهم خصائص مشتركة.

٢- توجد أبعاد وعناصر تسهم فى قوة الدولة.

٣- لم تتدخل الأمم المتحدة حتى الآن لحل مشكلة كشمير.

٤- التكامل الاقتصادى بين الدول يقوم بطبيعته على التشابه لا التنوع.

٥- الدولة المحتواة تتبع الدولة التى تحيطها.

(ب)ما النتائج المترتبة على .....؟

١- حصار الاتحاد السوفيتى سابقاً لبرلين عام١٩٤٨م.

٢- وجود نسبة كبيرة من البطالة بين السكان فى أى دولة.

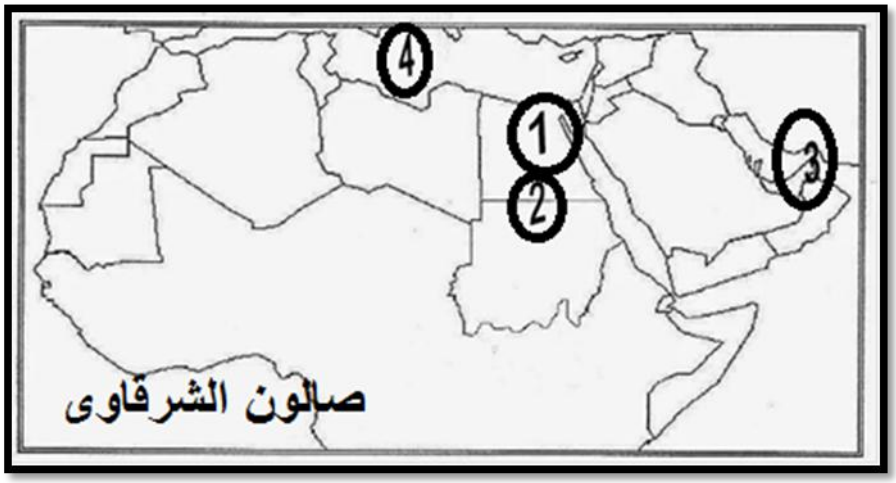

(جـ) أمامك خريطة صماء للوطن العربى، اكتب مدلول الأرقام الموضحة عليها:

١- نهر دولى.....

٢- دائرة عرض.....

٣- مضيق.....

٤- البحر.....

السؤال الثانى

(أ) بم تفســــــــــر.....؟

١- ظهور أهمية الرصيف القارى.

٢- تعد شعوب أوروبا أول من ساهمت فى نشأة التكتلات الاقتصادية.

(ب)ما المقصود بكل من.....؟

١- المياه الدولية.

٢- الكوميسا.

(جـ) ما الفرق بين.....؟

١- خصائص الدولة الفيدرالية، وخصائص الدولة الكونفدرالية.

٢- النظام الرئاسى، والنظام شبه الرئاسى.

السؤال الثالث

(أ) تتعدد وظائف الحدود السياسية باعتبارها خط انتهاء سيادة دولة وبداية سيادة دولة أخرى.
فى ضوء هذه العبارة وضح:

١- الوظيفة السياسية والقانونية للحد.

٢- الفرق بين: الحدود السابقة والحدود التالية.

٣- أشكال الحدود السياسية التى تتبعها الأنهار.

٤- أسباب مطالبة باكستان بضم إقليم كشمير إليها.

(ب)ماذا يحدث إذا.....؟

١- تواجد حجم سكانى مناسب فى الدول التى يضمها التكتل الاقتصادى.

٢- اعترضت مزرعة مسار الحد السياسى عند تحديده فى الطبيعة.

السؤال الرابع

(أ) هل تؤيد أم تعارض كل مما يأتى.....؟ مع ذكر السبب:

١- اهتمام مصر بالعلاقات الاقتصادية مع جميع دول العالم.

٢- تحويل مساحات واسعة من المراعى والغابات إلى أراضى زراعية.

(ب) لا يمكن أن تقوم الدولة دون وجود العنصر البشرى الذى يستثمر الأرض ويعطى لها قيمة.

فى ضوء هذه العبارة وضح:

١- مميزات الحجم الكبير للسكان فى الدولة.

٢- تصنيف الدولة وفقاً للتركيب الدينى.

٣- لماذا تعتبر الصناعة ركيزة أساسية من ركائز اقتصاد أى دولة.

(جـ) دلل جغرافياً على صحة العبارتين الآتيتين:

١- للنظام الدولى العالمى الجديد تأثيرات كبيرة على دول العالم المتقدم والنامى.

٢- تتأثر العلاقات الدولية سلباً وإيجاباً بعوامل كثيرة ومتنوعة.

امتحان (١٧)

السؤال الاول

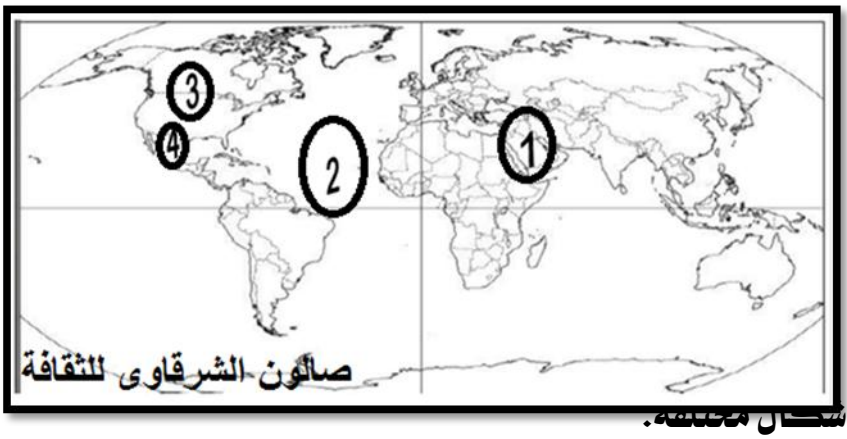

(أ) أمامك خريطة للعالم ، اكتب ماتدل عليه الأرقام

١ . تكتل اقتصادى عربى .....

٢ . المحيط.....

٣ . منطقة قلب ذات أهمية اقتصادية.....

٤ . نهر يفصل بين الولايات المتحدة والمكسيك.....

(ب) دلل على صحة العبارات الأتية :

١ . تظهر الحدود الهندسية بين الدول فى أشكال مختلفة.

٢ . توجد مؤسسات دولية تهتم بالتعاون الدولى لمواجهة المشكلات الاقتصادية

٣ . تختلف التفرقة العنصرية فى دولة جنوب إفريقيا عن الولايات المتحدة الأمريكية.

٤ . يعتبر راتزل المؤسس الحقيقى للجغرافيا السياسية

(جـ) انسب المشكلات الساسية الآتية إلى القارات التى توجد بها ، وحدد أطراف هذه المشكلات مع ذكر أسبابها.

(١) كشمير (٢) سبته و مليلة .

السؤال الثانى

(أ) ما النتائج المترتبة على .....؟

١ . نشوب الحربين العالميتين الاولى والثانية بالنسبة للعلاقات الدولية.

٢ . إسهامات فرديريك راتزل فى الجغرافيا السياسية

السؤال الثالث

(أ) اختر الإجابة الصحيحة مما بين القوسين:

١ . لم توقع.....على ميثاق حلف وارسو ولكنها تعهدت بدعم الأعضاء فى الحلف .

(رومانيا – الاتحاد السوفيتى – الصين – ألمانيا)

٢ . من الانهار الدولية التى تمثل طرق اتصال بالعالم الخارجى نهر.....

(اللوار – السين – المسيسبى – الراين)

(ب)حدد أى العبارات الآتية صحيحة ، وأيها خطأ موضحاً السبب:

(١) لبريطانيا دور كبير فى مشكلة كشمير .

(٢) ارتبط التقدم الصناعى فى اليابان بوجود مصادر الخام الأولية فيها.

(٣) تركز السكان فى منطقة محدودة بالدولة من عوامل الخطر على سلامتها

(جـ) بم تفسر ...؟

(١) أهمية نظام الانتخابات.

(٢) نشأة جغرافيا الإنتخابات

(٣) اهمية الموقع البحرى للدولة

(٤) نشأة حلف وارسو فى مايو ١٩٥٥م

السؤال الرابع

(أ) تشغل التكتلات الاقتصادية بأشكالها المختلفة حيزاً مكانياً على خريطة العالم حيث تضم دولاً مختلفة .
فى ضوء هذه العبارة أجب :

١. ما المقصود بالتكتلات الاقتصادية ؟ وكيف ظهرت هذه التكتلات؟

٢. ما هى مراحل تكون التكتلات الاقتصادية

٣. تتعدد مقومات قيام التكتلات الاقتصادية "اختر اثنين منها وتناولهما بشىء من التفاصيل.

(جـ) ما المقصود بكل من .... ؟

المياه التكميلية . (٢) الدولة الوحودية.

امتحان (١٨)

السؤال الأول

(أ) اختر الإجابة الصحيحة مما بين القوسين :

١. المنظمة العالمية التى تم إنشاءها بعد الحرب العالمية الاولى .....
(اليونيسيف – الأوبك – عصبة الأمم – الأمم المتحدة)

٢. تعد دولة ..... نموذجاً للنظام شبه الرئاسى.
(فرنسا – المملكة المتحدة – مصر – الولايات المتحدة)

٣. تعتبر قارة ..... أكبر قارات العالم التى تحتوى على دول حبيسة .
(أمريكا الجنوبية – أمريكا الشمالية – إفريقيا – أوروبا)

٤. من الدول غير كاملة العضوية فى الامم المتحدة دولة .....
(البحرين – فلسطين – جيبوتى – بتسوانا)

(ب)بم تفســــــــــر.....؟

١-تصاعد مشكلة سبتة ومليلة عام ١٩٨٥م.

٢-تعتبر الجبال بمثابة خطوط دفاعية للدولة.

٣-يعتبر المجلس الأوروبى قمة أجهزة الاتحاد الأوروبى.

٤-اختفاء التخوم من خريطة العالم السياسية.

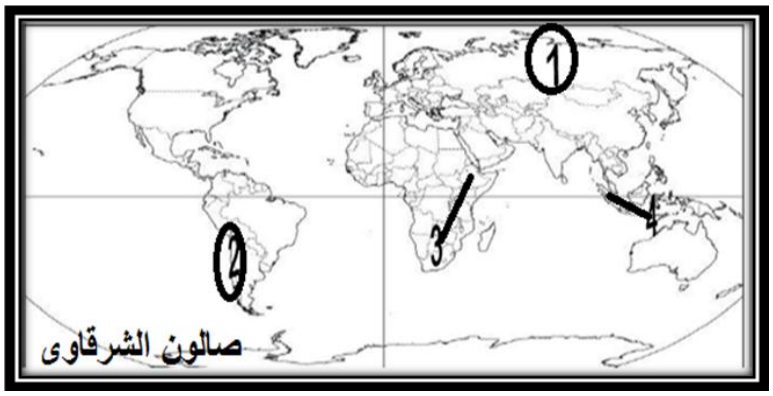

(جـ) أمامك خريطة للعالم، اكتب مدلول الأرقام الموضحة عليها:

١-أكبر دول العالم مساحة.....

٢-دولة مستطيلة الشكل.....

٣-دولة حبيسة.....

٤-مضيق.....

السؤال الثانى

(أ) تؤدى التكتلات الاقتصادية إلى الاندماج الإقليمى والمزيد من التنمية فى الاقتصاد العالمى.
فى ضوء هذه العبارة وضح:

١- إجراءات تحقيق التكامل الاقتصادى.

٢- العلاقة بين مجلس الاتحاد الأوروبى والبرلمان الأوروبى.

(ب)ما النتائج المترتبة على.....؟

١- تطور وسائل الاتصال وتكنولوجيا المعلومات على الجغرافيا السياسية.

٢- تصفية الاستعمار لمستعمراته على نشأة الحدود السياسية.

٣- العولمة وظهور الشركات متعددة الجنسيات.

(جـ) ما المقصود بالمصطلحات الآتية.....؟

١- العواصم المستحدثة.

٢- المياه المحايدة.

٣- التخوم

السؤال الثالث

(أ) حدد أى العبارات الآتية صحيحة، وأيها خطأ مع ذكر السبب:

١ - الوظائف السيادية فى الدولة الفيدرالية من اختصاص الحكومات الإقليمية.

٢ - تتشابه الدول البحرية من حيث إشرافها على المسطحات المائية.

٣ - تعد اللغة أهم عناصر تكوين القوميات فى العالم.

٤ - أثر حصار الاتحاد السوفيتى لبرلين عام ١٩٤٨م على العلاقات الدولية.

(ب) ماذا يحدث إذا.....؟

١ - لم يتركز سكان الدول فى جهات محددة.

٢ - لم يوجد تماثل بين أنظمة الدول السياسية المكونة للتكتل الاقتصادى.

٣ - كانت الأقلية منتشرة (موزعة) جغرافياً داخل الدولة.

السؤال الرابع

(أ) ما العلاقة بين.....؟

١ - الشكل المنتظم للدولة، وسيطرتها على مساحتها وسكانها.

٢ - الثروات المائية والمصايد، والمياه المحايدة والأرصفة القارية.

٣ - الوزن الاقتصادى والسكانى للصين، وعلاقاتها الدولية.

(ب)قارن بين:

١ - إسهامات أرسطو، وآراء ألفرد ماهان فى الجغرافيا السياسية.

٢ - الحدود الجبلية والحدود النهرية من حيث:

سلطان المميزات. سلطان مثال واحد لكل منهما.

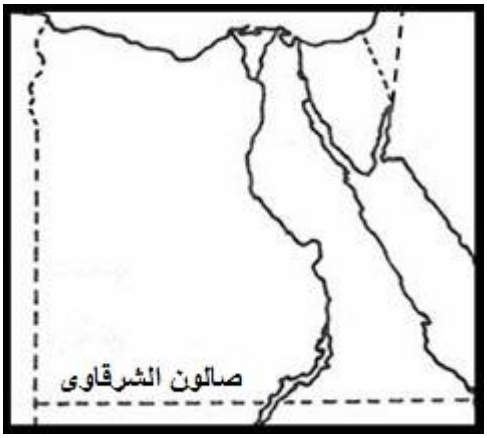

(جـ) أمامك خريطة صماء لمصر انقلها فى كراسة الإجابة ثم وضح عليها ما يلى:

١ - خليج العقبة.

٢ - دائرة عرض ٢٢°

٣ - خط طول ٢٥ شرقاً.

٤ - قناة السويس.

امتحان (١٩)

السؤال الأول

(أ)

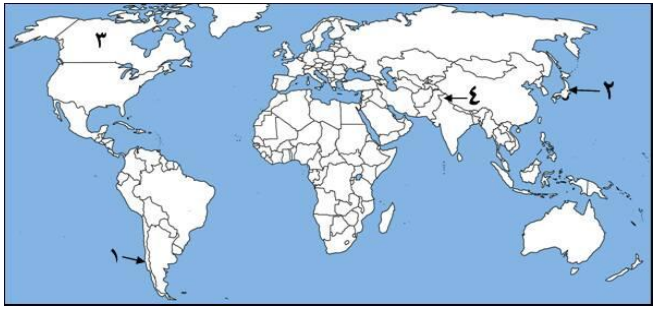

أمامك خريطة صماء للعالم، اكتب ما تدل عليه الأرقام:

١ - دولة نحيلة الشكل .....

٢ - دولة مجزأة بحرية.....

٣ - دولة عضو فى تكتل نافتا .....

٤ - مشكلة سياسية .....

(ب)بم تفســــــــــر....؟

١ - تمثل العاصمة مركز القوة والسلطة فى الدولة.

٢ - تمتلك دول مجلس التعاون الخليجى العربى مقومات كثيرة للتكامل بينها.

٣ - شكل الدولة ميزة مهمة لتحديد قوة الدولة.

(جـ) ما المقصود بكل من.....؟

١ - الرصيف القارى.

٢ - الجغرافيا السياسية.

٣ - جغرافيا الإنتخابات.

السؤال الثانى

(أ) ضع علامة(√) أمام العبارة الصحيحة، وعلامة(X) أمام العبارة غير الصحيحة، مع ذكر السبب :

١ - تخلق الحدود النهرية أحياناً مشاكل سياسية بين دول الجوار.( )

٢ - تلعب الحدود السياسية دوراً رئيسياً فى الفصل بين الدول. ( )

٣ - الاتحاد الكونفدرالى أكثر تماسكاً من الاتحاد الفيدرالى. ( )

٤ - يسعى الاتحاد الأوروبى بقوة ليكون على رأس الشكل الهرمى للنظام الاقتصادى العالمى.( )

(ب) ما النتائج المترتبة على.....؟

١ - الحرب العالمية الأولى والثانية بالنسبة للعلاقات الدولية.

٢ - سقوط الاتحاد السوفيتى وتفتته إلى عدة دول.

٣ - امتلاك بعض الدول موارد اقتصادية هامة مثل البترول واليورانيوم.

٤ - التطورات التكنولوجية بالنسبة لمكونات وعناصر قوة الدولة.

السؤال الثالث

(أ) ما العلاقة بين.....؟

١ - الاستعمار، ومشكلة سبتة ومليلة.

٢ - الدوافع الاقتصادية، وهجرة السكان.

٣ - الصراعات الداخلية فى الدولة، والهجرة الإجبارية.

أبداعات الصفوة فى الواحة والصالون

(جـ) دلل جغرافياً على صحة العبارات التالية:

١ - كان للمعاهدات المبرمة بين الدول تأثير واضح فى ترسيم الحدود السياسية.

٢ - اللغة وسيلة هامة لتجانس الدولة وقوتها.

٣ - للحلف المركزى عدة أهداف.

٤ - منظمة الأمم المتحدة لها دور فعال فى حل بعض المشكلات الدولية.

السؤال الرابع

(أ)لا يجوز فى الدول التى توجد بها أقليات عرقية أو دينية أو لغوية أن تحرم الأشخاص المنتمين إلى الأقليات المذكورة من حق التمتع بثقافتهم الخاصة أو المجاهرة بدينهم وإقامة شعائرهم أو استخدام لغتهم. فى ضوء هذه العبارة أجب:

١ - دلل: تهتم الدول والمنظمات بحقوق الأقليات فى العالم.

٢ - وضح التوزيع الجغرافى للأقلية يؤثر على استقرار الدولة.

٣ - اذكر أنواع الأقليات مع شرح اتنين منهم .

(ب)قارن بين:

١ - المفوضية الأوروبية فى الاتحاد الأوروبى، والأمانة العامة لمجلس التعاون لدول الخليج العربى.

(جـ) اختر الإجابة الصحيحة مما بين القوسين:

١ - اتخذ مجلس التعاون لدول الخليج العربى مدينة..... مقراً له.
(الرياض – أبو ظبى _المنامة – الشارقة)

٢ - الدولة..... توجد بها حكومة واحدة تسيطر على جميع السلطات المحلية فى المحافظات.
(الوحدوية – الفيدرالية – الكونفدرالية – اللامركزية)

٣ - تعد دولة..... من الدول الوحدوية المجزأة.
(باكستان – الفلبين – البرازيل – الصين)

٤ - من الدول التى تشرف على البحر من جميع جهاتها.....
(سوريا – المغرب – فرنسا – بريطانيا)

امتحان (٢٠)

السؤال الأول

(أ)

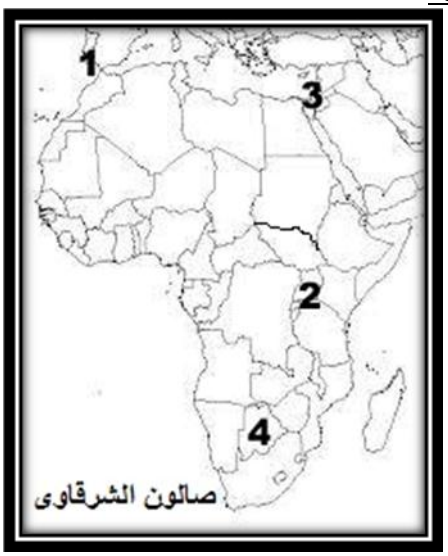

أمامك خريطة صماء لقارة إفريقيا، اكتب مدلول الأرقام التي عليها:

(١) مضيق.....

(٢)بحيرة.....

(٣)منطقة استراتيجية برية.....

(٤) دولة حبيسة .....

(ب)بم تفسر.....؟

١-الطابع السهلي للدولة له آثار إيجابية واخرى سلبية.

٢-يتم اختيار عاصمة للدولة بناء علي عدة عوامل.

(جـ) ما العلاقة بين كل من .....؟

١- تطور وسائل الاتصالات، و الجغرافيا السياسية.

٢- العدد السكاني الضخم للدولة ، والمجال الاقتصادي لها.

السؤال الثانى

(أ) ضع علامة (√) أمام العبارة الصحيحة وعلامة (X) أمام العبارة الغير صحيحة ، مع ذكر السبب:

١- الجغرافيا السياسية تتسم بالتطور و الحركة بينما علم الجيوبولتيك يميل إلي الثبات.( )

٢- تتعدد وظائف الحدود السياسية في العالم.( )

٣- اعتمد النظام الدولي الجديد علي مبدأ المشروعية الدولية. ( )

٤- تتعدد المقومات التي تساعد علي قيام التكتلات الاقتصادية. ( )

٥ـ يؤثر الموقع الاستراتيجي للدولة علي وزنها السياسي بين الدول. ( )

(ب)ما النتائج المترتبه علي.....؟

(١)التنوع المناخي للدولة سياسياً.

(٤)تأثير الثورة الصناعية علي العلاقات الدولية.

(جـ) دلل علي رأيك في الأحداث التالية :

١- لحصار الاتحاد السوفيتي برلين عام ١٩٤٨م أثره علي العلاقات الدولية.

٢ـ نقل اليابان عاصمتها إلي عاصمةطوكيو.

السؤال الثالث

(أ) امامك مجموعة من الدول ذات أشكال مختلفة استخدمهم لملء الفرغات التالية:

(افغانستان_شيلي_فرنسا_سويزلاند)

(١) دولة ذات شكل مستطيل.....

(٢) دولة ذات شكل مندمج ذو بروز.....

(٣) أفضل شكل للدولة يمثل في دولة.....بسبب.....

(جـ)قارن بين:الاتحاد الاوروبي،ومجلس التعاون لدول الخليج العربي من حيث:

☆الدول الأعضاء. ☆الأهداف. ☆اهم المؤسسات التي يعتمد عليها.

السؤال الرابع

(أ)ماذا يحدث اذا .....؟

١ـ لم يتم ترسيم الحدود السياسية و تخطيطها بين الدول.

٢ـ كانت ضفاف نهر الريوجراند ثابتة بين المكسيك الولايات المتحدة.

(ب)تقع كشمير في شمال غربي الهند و تنحصر بين الهند و باكستان و الصين و افغانستان.في ضوء ه هذه العباره وضح :

١ـ لماذا اشتهرت كشمير بأنها مكان سياحي هام زمن الاحتلال البريطاني.

٢ـ أسباب مطالبة كل من الهند و باكستان بضم ولاية كشمير إليها.

٣- دور الأمم المتحدة كمنظمة عالمية في مشكلة كشمير.

(جـ) وضح أنواع قلب الدولة حسب الأهمية ؟

امتحان (٢١)

السؤال الأول

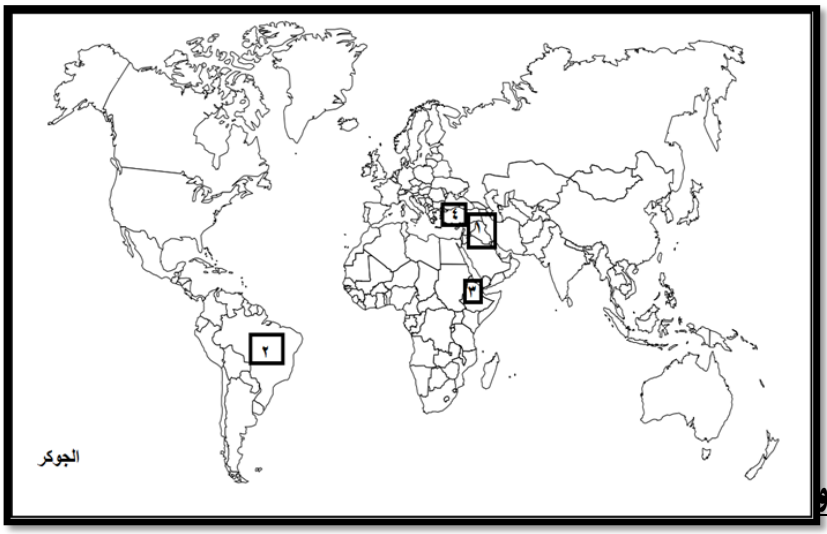

(أ)أمامك خريطة صماء للعالم،

اكتب ما تدل عليه الأرقام:

(١) دولة كانت عضواً في تأسيس حلف بغداد.....

(٢) عاصمة مستحدثة.....

(٣) دول داخلية.....

(٤) دولة في انتظار الانضمام الي عضوية الاتحاد الأوروبي.

(ب) يُعد حجم سكان الدولة مقياساً لقو

في ضوء هذه العبارة أجب:

(١)اذكر مميزات و عيوب حجم السكان الكبير للدولة.

(٢)وضح الآثار الإيجابية والسلبية للهجرة السكانية علي الدول المراسلة.

(٣)ما دور الحكومات بالنسبة لتفاوت الثروة داخل الدولة الواحدة؟

(جـ) دلل علي صحة العبارات الآتيه:

(١) يتميز مجال سياسية النظام العالمي بالشمولية.

(٢) للجغرافيا السياسية دور في اقتراح الحلول للمشكلات السياسية.

(٣)لعبت الحشائش دوراً مهماً في التاريخ.

(٤) تغيرت القوة العسكرية للدولة قديماً وحديثاً.

السؤال الثانى (أ) اختر الإجابة الصحيحة مما بين القوسين:

(١) تعد دولة.....نموذجاً للنظام الرئاسي.

(فرنسا – بريطانيا- الولايات المتحدة الأمريكية - السعودية)

(٤)اخذت دولتي ..... بمبدأ ١٢ ميلاً بحرياً حدوداً للمياه الإقليمية بينهما.

(المغرب وإسبانيا- اليمن وجيبوتي- بيرو وشيلي- مصروالسعوديه)

(ب)بم تفسر.....؟

(١) كثرة الدول المتجاورة سلاح ذو حدين بالنسبة لقوة الدولة.

(٣)اختلف عدد دول أوروبا في أواخر القرن العشرين.

(٤)انتشار الأحلاف العسكرية واتساع نطاق الدول المشتركة فيها.

(جـ)ماذا يحدث اذا.....؟

(١) لم توجد قوة عسكرية لدى أعضاء التكتل الاقتصادي.

(٢) كان مناخ دولة ما متطرف.

السؤال الثالث

(أ) ما المقصود بكل من ....؟

(١)الجغرافيا السياسية. (٢) المياه المحايدة.

(٣) الحدود الهندسية. (٤) القوة الديموغرافية للدولة.

(ب)ما النتائج المترتبه علي....؟

(١) ثورة الاتصالات الحديثة بالنسبة لخريطة العالم السياسية.

(٢) إزلة الحواجز الجمركيةو تخفيف تكاليف الإنتاج داخل التكتلات الاقتصادية.

(٣) ارتفاع فئة صغار السن في الدول النامية.

(٤) سياسة الإصلاح التي اتبعها الرئيس جورباتشوف في الاتحاد السوفيتي.

(جـ) اجب عما يأتي :

(١)بيِّن الجوانب الإيجابية للمرتفعات في الدولة.

(٢) اذكر أهداف حلف الناتو.

(٣)وضح اجراءات تحقيق التكامل الاقتصادي.

السؤال الرابع (أ)قارن بين:

(١) الحدود السياسية، والتخوم.

(ب)أثرت الثورة الصناعية منذ بداية القرن الـ١٩مفي تغيير النظرة إلي الكرة الأرضيه كوحدة و مجال لدراسة الجغرافيا السياسية.في ضوء هذه العبارة أجب عما يأتي:

(١) اهداف النظام العالمى الجديد؟

(٢)تاثير النظام العالمى الجديد على الدول المتقدمة والنامية .

امتحان (٢٢)

السؤال الاول

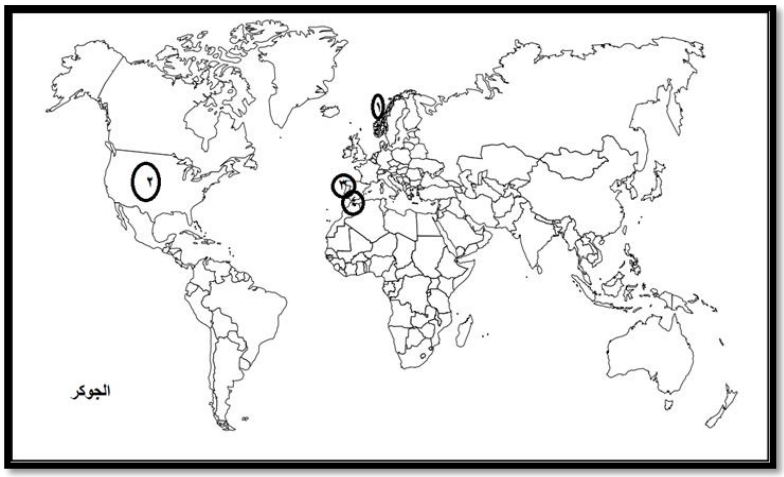

(أ) امامك خريطة صماء للعالم ،وضح مدلول الأرقام الآتيه:

(١) دولة..... وهي من أمثلة الدول ذات الشكل المستطيل.

(٢) دولة..... وهي من أمثلة الدول ذات الشكل المجزأ.

(٣) دولة.....وهي من الدول التي يجاورها دولة واحدة.

(٤) مشكلة سياسية.....

(ب) ما النتائج المترتبة على.....؟

(١) ظهور الشركات متعددة الجنسيات.

(٢) إسهامات فردريك راتزل في الجغرافيا السياسية.

(٣) ترسيم الحدود السياسية في إقليم السافانا الإفريقية بين دول الإقليم.

(٤)النزاع بين ليبيا و تونس علي الحدود البحرية.

(جـ) ما المقصود بكل من .....؟

(١)النظام الدولي العالمي الجديد. (٢) التجمعات العالمية والإقليمية. (٣) العولمة.

السؤال الثانى (أ)تُعد الحدود السياسية ظاهرة بشرية لأن الإنسان هو الذي قام بتخطيطها تبعاً لمصالحه

...في ضوء هذه العبارة أجب عما يأتي :

(١) ما الفرق بين الحدود السياسية و التخوم ؟

(٢)دلل:تُعد مرحلة التعريف و التخطيط من أهم مراحل تحطيط الحدود السياسية.

(٣) وضح أشكال الحدود النهرية مع ذكر مثال لكل منهما.

(ب) ماذا يحدث إذا....؟

(١) استغلت مصر بصورة جيدة موقعها الجغرافي المتميز.

(٢)استمر الاتحاد السوفيتي حتي الآن.

أبداعات الصفوة فى الواحة والصالون

(جـ) ما الفرق بين.....؟(١) الحدود الهندسية، والحدود الإثنوغرافية.

(٢) المياه الإقليمية، والمياه التكميلية.

السؤال الثالث (أ)دلل جغرافياً علي صحة العبارت الآتيه:

(١)يتميز النظام الدولي العالمي الجديد بعدد من الخصائص.

(٢)يتمتع سكان دول مجلس التعاون لدول الخليج بخصائص مشتركة.

(٣) لحلف شمال الأطلسي عدة أهداف.

(٤) تتميز الدولة الوحدوية بعدة خصائص.

(ب) أجب عما يأتي:

(١) ما الآثار الإيجابية للمساحة الكبيرة في قوة الدولة؟

السؤال الرابع (أ)اكتب المصطلح الجغرافي التي تدل عليه كل عبارة مما يأتي :

(١) منطقة تشكل أهمية وثقلاً اقتصادياً أو ثقافياً في الدولة.

(٣) حدود سياسية نشأت بعد نشأه المظاهر الحضارية وتفصل بين مجموعات لغوية.

(٤) مكان تتركز فيه الأقلية وعاشت فيه وتشكلت داخله ملامحها الخاصة.

(ب)ما العلاقه بين....؟

(١) العلاقات الدولية، والثورة الصناعية.

(٢)الحربين العالميتين الأولى والثانية، والحدود السياسية في أوروبا.

(٣) موقع مدينة سبتة، واحتلال إسبانيا لها.

امتحان (٢٣)

السؤال الأول

(أ)ضع علامه(√) أمام العبارة الصحيحة وعلامة (X) أمام العبارة غير صحيحة مع ذكرالسبب في:

(٢)الدول الوحدوية أكثر أنواع الدول هشاشة ( )

(٣) لم تتدخل الأمم المتحدة لحل مشكلة كشمير. ( )

(ب)

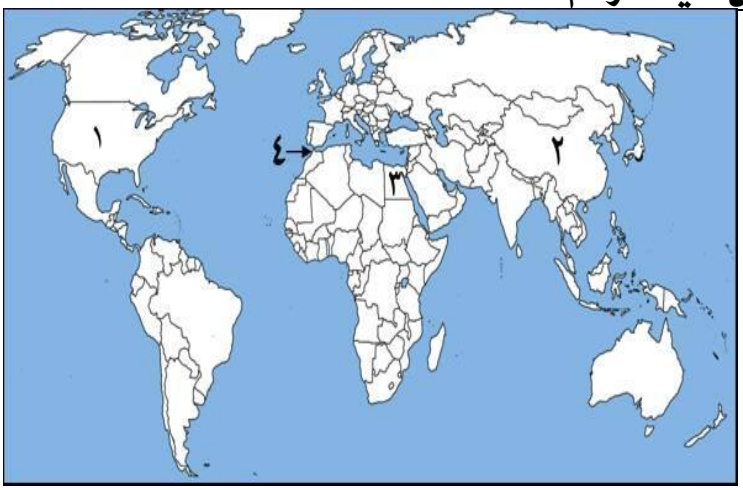

أمامك خريطة للعالم، اكتب ما تدل عليه الأرقام :

(١) دولة لهاحد سياسي بحيرى.....

(٢) دولة لهاحد سياسي طبيعي .....

(٣)دولة ذات شكل مندمج.....

(٤) مضيق.....

(جـ) دلل علي صحة العبارات الآتية:

(١) يمثل حجم السكان قوة بشرية مهمة في الإنتاج الاقتصادي.

(٢)تتضمن شروط كوبنهاجن شروط اقتصادية و تشريعية و سياسية.

(٣) مجهودات حلف شمال الأطلسي في حفظ السلام العالمي.

(٤) يعد الشكل المنتظم من اكثر الأشكال أهميه للدولة في الجغرافيا السياسية.

السؤال الثانى (أ) اختر الإجابة الصحيحة مما بين القوسين:

١)تعد مدينة..... مقر حلف شمال الأطلسي.
(بانكوك- بغداد- برلين - بروكسل)

٢) من الأنهار التي تخضع لسلطة سياسية واحدة نهر.....
(النيل- الريوجراند- الدانوب- المسيسبي)

(ب)ما العلاقه بين.....؟

(١) الحبوب الغذائية، والأمن القومي للدولة.

(٢) مناخ الدولة، والأنشطة الاقتصادية.

أبداعات الصفوة فى الواحة والصالون

(جـ) بم تفسر.....؟

(١) حرص الدولة المحتواه علي الاحتفاظ بعلاقات ودية مع الدولة المحيطة بها.

٢) تعتبر الحدود الجبلية من أفضل أنواع الحدود السياسية.

(٣) فشل وانهيار عصبة الأمم.

السؤال الثالث

(أ)وضح ما يلي :

(١) أهداف الجغرافيا السياسية.

(٢) دور الهجرة في الصراعات السياسية المعاصرة.

(ب)ما المقصود بكل من.....؟

(١) وطن الأقلية. (٢) الأحلاف العسكرية.

(٣) العلاقات الدولية. (٤) قلب الدولة.

السؤال الرابع

(أ) ما النتائج المترتبه علي....؟

(١) استخدام التقنيات الحديثة بالنسبة للحدود السياسية بين الدول.

(٢) تعدد الأقاليم المناخية في الولايات المتحدة الأمريكية.

(٣) زياده عدد السكان في قارة أوروبا وتأثيرها علي حدود القارة.

(٤)حصار الاتحاد السوفيتي السابق لبرلين عام ١٩٤٨م.

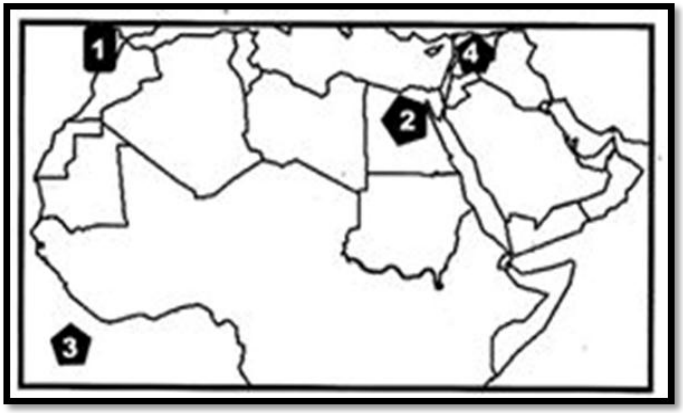

(جـ) أمامك خريطة صماء للوطن العربي، اكتب ما تدل عليه الأرقام:

(١) دولة .....

(٢) عاصمة دائمة.....

(٣)المحيط.....

(٤)دولة تطل تشرف على البحر بواجهة بحرية واحدة.....

امتحان (٢٤)

السؤال الأول

(أ)

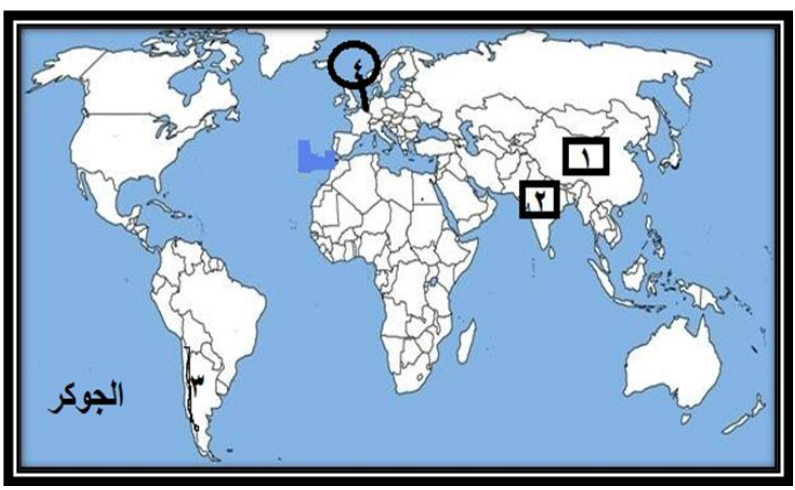

أمامك خريطة للعالم، اكتب ما تدل عليه الأرقامالآتية:

(١) دولة ذات مساحة كبيرة.....

(٢) دولة ذات أقلية دينية.....

(٣)حد جبلي سياسي.....

(٤) دولة ذات عواصم مقسمة.....

(ب) قارن بين:

(١) الدولة الفيدراليه، والدولة الكونفدرالية من حيث الخصائص مع ذكر الأمثلة.

(٢) البرلمان الأوروبي و المفوضية الأوروبية.

(جـ) ما المقصود بالمصطلحات الجغرافية الآتية.....؟

(١) الهجرة القسرية (٣) المشكلة السياسية.

السؤال الثانى (أ) دلل علي صحة أو خطأ العبارات الآتيه:

(١) للجغرافيا السياسية دور هام في وضع اقتراح حلول للمشكلات السياسية.

(٣) لم يشارك حلف الناتو في الحفاظ علي السلام العالمي.

(٤) حددت بعض الدول القوية لنفسها مناطق في وسط المياه المحايدة.

(ب) ماذا يحدث إذا.....؟

(١)لم يعلن جوربا تشوف استقالته من رئاسة الاتحاد السوفيتي ١٩٩٢م.

(٢) تركز سكان الدولة في المدن الكبرى فقط.

(٣)استطاعت الدول ان تحقق اكتفاءً ذاتياً من الغذاء.

(جـ)بم تفسر....؟

(١) أهمية التكنولوجيا في حياة الأمم في الوقت الحاضر.

(٢) تعد شعوب أوروبا أول من ساهمت في نشأه التكتلات الاقتصادية.

(٣) أهمية الرصيف القاري.

السؤال الثالث

(أ) اختر الإجابة الصحيحة مما بين القوسين:

(٢)تسيطر دولتي.....و.....علي مضيق هرمز.

(المغرب وإسبانيا- اليمن و جيبوتي- السعودية ومصر- عمان وإيران)

(٣) تعد الأقليات الروسية في الدول المجاورة لروسيا نموذج للأقليات.....

(القومية – الدينية – اللغوية – العراقية)

(٤) أسس العالم.....مدرسة الجيوبولتيك الألمانية في ميونخ عام ١٩٢٤م.

(ماكيندر- راتزل- كيلين- هوسهوفر)

أبداعات الصفوة فى الواحة والصالون

(ب) للحدود السياسية وتأمينها أهمية قصوى في حياه الشعوب والدول.

في ضوء هذه العبارة وضح:

(١)المقصود بالحد السياسي.

(٢) مراحل تخطيط الحدود السياسية.

(٣) وظائف الحدود السياسية.

السؤال الرابع

(أ)

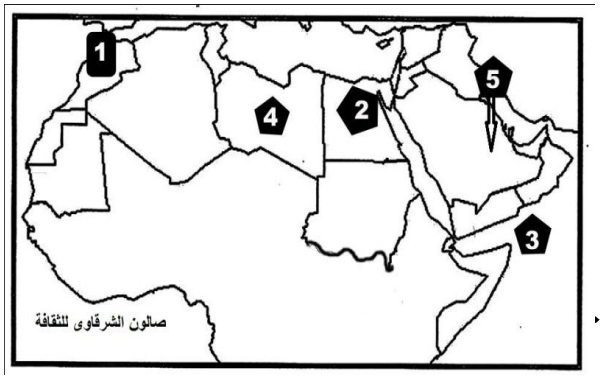

أمامك خريطة صماء للوطن العربي، اكتب ما تدل عليه الأرقام الآتية:

(١)مضيق.....

(٢) دولةتكتل كوميسا .....

(٣)مسطح مائي.....

(٤)دولة .....

(٥) دول تنتمى لمجلس التعاون لدول الخليج .....

(ب) التطورات والتغيرات التى حدثت علي الساحة الدولية في السنوات الأخيرة دفعت إلي الإعلان عن ضرورة قيام نظام عالمي جديد. في ضوء هذه العبارة السابقة أجب عما يأتي:

(١)ما المقصود بالنظام الدولي العالمي الجديد؟

(٢) اذكر أهداف النظام الدولى العالمى الجديد.

(٣) قارن بين: حلف وارسو، وحلف الناتو من حيث الأهداف.

(جـ) ما العلاقة بين.....؟

١- المساحة الكبيرة للدولة، وقوة الدولة.

٢- البنية الأساسية، والتكتلات الاقتصادية.

٣- حجم الأقلية،وقوتها الاقتصادية.

امتحان (٢٥)

السؤال الأول

(أ)

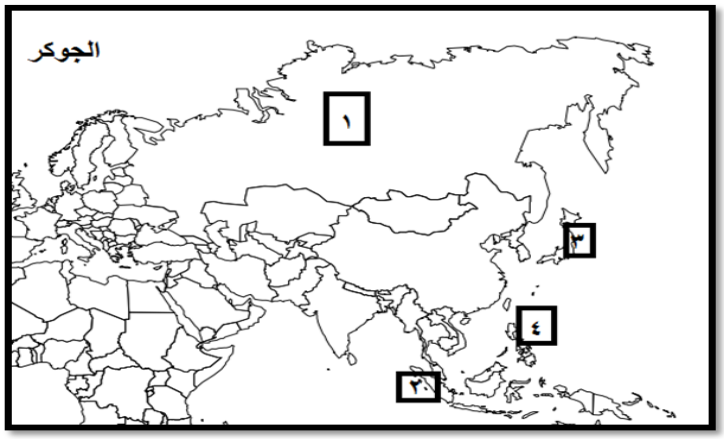

أمامك خريطة صماء لقارة آسيا اكتب ما تدل عليه الأرقام الآتية:

(١) دولة ذات مساحه كبيرة.....

(٢) دولة بحرية مجزأة.....

(٣) عاصمة مستحدثة.....

(٤) دولة تشرف علي البحر من جميع الجهات.....

(ب) دلل علي صحة أو خطأ العباراتالآتية:

(٣) كان لحف الناتو أثر دولي وآخر إقليمي.

(٤)جاء الميلاد الحقيقي للجغرافيا السياسية علي يد هالفورد ماكيندر.

(جـ) ما المقصود بكل من.....؟

(١) صندوق النقد الدولي . (٢)النفوذ. (٣)النظام السياسي في صورته التنظيمية.

السؤال الثاني

(أ)بم تفسر.....؟

(١) تعتبر الجبال بمثابة خطوط دفاعية.

(٢) تركزالسكان الشديد في مناطق معينة في الدول يمثل خطراً على سلامة الدولة.

(٤) انتشار الأحلاف العسكرية واتساع نطاق الدول التي تشترك فيها.

(ب) ماذا يحدث إذا....؟

(١) لم تهتم الدول بوضع القوانين والتشريعات لحماية الغابات.

(٢) عدم الثقة في إجراءات وممارسات العملية الانتخابية.

السؤال الثالث

(أ)ما النتائج المترتبه علي.....؟

(١) شدة البرودة في شمال روسيا و شمال كندا.

(٢)النظام الدولي العالمي الجديد بالنسبة للدول النامية و الدول المتقدمة.

(٣) الشكل المستطيل للدولة.

(ب) مجلس التعاون لدول الخليج العربي عبارةعن منظمة سياسية واقتصادية وإقليمية.

في ضوء هذه العبارة وضح:

(١) أهمال دول الأعضاء في هذا المجلس.

(٢) الخصائص المشتركة التي يتمتع بها سكان دول مجلس التعاون والتي زادت من تلاحمهم.

(٣) أهداف مجلس التعاون لدول الخليج العربي.

(جـ)ما العلاقه بين....؟

(١) الاستعمار، ومشكلة سبتة ومليلة.

(٢) زياده السكان، وحرفة الرعي.

السؤال الرابع

(أ)

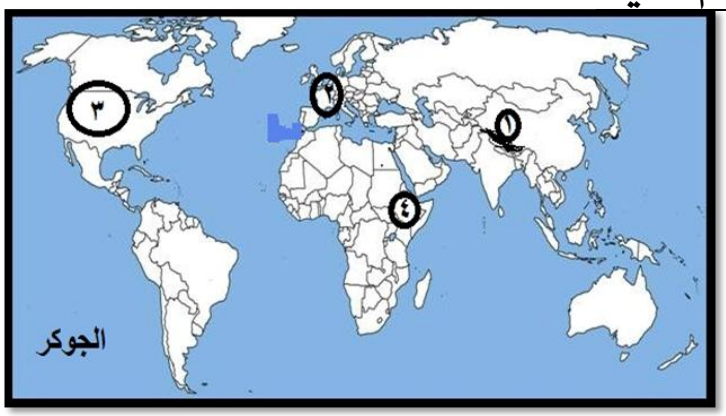

أمامك خريطة للعالم،اكتب ما تدل عليه الأرقام التالية:

(١)حد سياسي طبيعي.....

(٢) دولة ذات شكل مندمج.....

(٣) دولة برية مجزأة.....

(٤) دولة تتعدد فيها الأديان.....

(ب) اختر الإجابة الصحيحة مما بين القوسين:

(١)من الدول التي يسود فيها دين واحد.....

(لبنان- السعودية - الولايات المتحدة - إثيوبيا)

(٣) تعتبر الجبال..... من الحدود الجبلية بين الأرجنتين وشيلي.

(الإنديز-روكي– الألب-البرانس)

(٤) ظهر النظام العالمي الجديد للمرة الأولي في الخطاب السياسي العالمي للرئيس.....

(جورباتشوف- ويلسون- جورج بوش الأب- جورج بوش الابن)

(جـ)اذكر:

(١) أهم خصائص الدولة الوحدوية.

(٢) أسباب النزاع على الأنهار الدولية.

(٣) الخصائص المشتركة للأمة.

امتحان (٢٦)

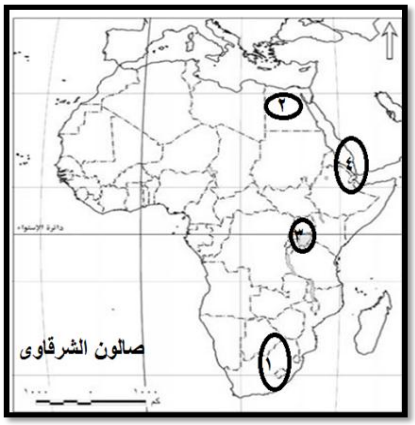

السؤال الأول

(أ) أمامك خريطة لقارة إفريقيا وضح ما تدل عليه الأرقام:

١. دولة ذات شكل محتوى .....
٢. دولة تشرف بواجهتين بحريتين.....
٣. بحيرة.....
٤. مضيق .....

(ب)أثبت بالادلة صحة العبارات الآتية:

١. موارد الطاقة من أهم الموارد التى يدور حولها الصراعات الدولية؟
٢. تلجأ بعض الدول إلى الاعتراف بحرية الأقليات فى لغتها القومية؟
٣. للنظام العالمى الدولى الجديد أهداف محددة.

(جـ) حدد أطراف الصراع فى كل مشكلة سياسية من المشكلات الآتية ثم أذكر أسباب المشكلة١

١- سبتة و مليلة. ٢- كشمير .

السؤال الثانى (أ) بم تفسر....؟

١. توجد صعوبة كبيرة فى هزيمة الدول التى تتسم بالكثافة السكانية العالية.
٢. انسحاب باكستان من حلف بغداد.
٣. تعد المقومات العسكرية من مقومات ٠باح واستمرار التكتل الاقتصادى.
٤. فشل عصبة الأمم.

(ب) صنف الحدود السياسية للدول الآتية تبعاً للمعيار التكوينى (الزمنى) أو المعيار المورفولوجى:

١. الحدود بين الهند و باكستان.
٢. الحدود بين كندا والولايات المتحدة الأمريكية.
٣. الحدود بين فرنسا وأسبانيا.
٤. الحدود بين شيلى والأرجنتين.

(جـ) اكتب كلمة (صح) أو كلمة (خطأ) مع ذكر السبب فى الحالتين :

١. التعليم أحد الركائز الأساسية لقوة الدولة ( )
٢. تعد الحماية و الأمن الوظيفة الأكثر أهمية للحدود السياسية ( )
٣. تقتصر الهجرة غير الشرعية على الدولة النامية فقط ( )
٤. لم تتأثر خريطة العالم السياسية بسياسة الأحتواء التى قام بها حلف الناتو فى السنوات خيرة فى القرن ( )

السؤال الثالث (أ) ما النتائج المترتبة على ....؟

١. تعدد الأقاليم المناخية فى الولايات المتحدة الأمريكية.
٢. إعلان جورباتشوف استقالته من رئاسة الاتحاد السوفيتى .
٣. وجود حجم سكانى كبير فى دول التكتل الاقتصادى .

(ب) اختر الاجابة الصحيحة مما بين القوسين:

١. دولة ..... من الدول ذات الشكل المندمج . (تركيا – إيطاليا – مصر – منغوليا)

٢. الأقليات فى روسيا تعتبر أقليات..... (قومية – دينية – لغوية – عرقية)

٣. هيئة الأمم المتحدة هى تجمع ..... (إقليمى – عالمى – محلى – عسكرى)

٤. نشأت منظمة ..... بعد نهاية الحرب العالمية الثانية واتخذت من نيويورك مقراً لها
(الفاو – الاوبك – التجارة العالمية – الأمم المتحدة)

(جـ) ما المقصود بكل من . . . ؟

(١)القوة الديموغرافية. (٢) البنك الدولى للإنشاء و التعمير. (٣) التكتلات الاقتصادية.

السؤال الرابع (أ) عرفت البشرية السلطة و القوة منذ فجر التاريخ ، فالسلطة ضرورة لاستقرار الحياة واستقرار المجتمع . فى ضوء هذه العبارة أجب عن الاتى:

١. كيف يمكن قياس قوة الدولة ؟

٢. وضح المقصود بكل من : القوة ، و النفوذ.

٣. ما أهم مؤشرات القوة الاقتصادية ؟

(جـ) ما العلاقة بين : الصراعات الداخلية فى الدولة ، والهجرة الإجبارية:

امتحان (٢٧)

السؤال الأول

(أ)

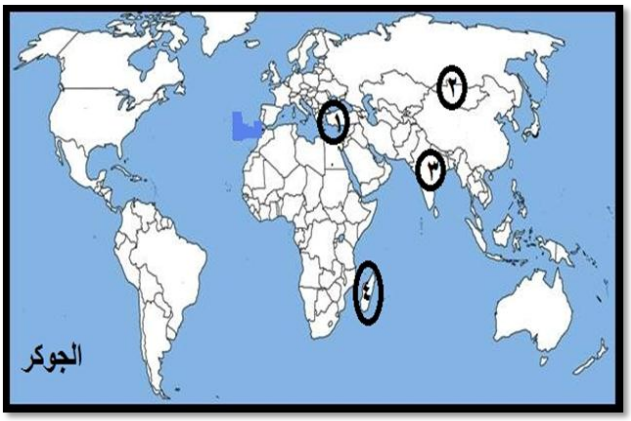

أمامك خريطة للعالم ، اكتب ما تدل عليه الأرقام:

١. دولة ذات شكل مستطيل عرضى.....

٢. دولة حبيسة.....

٣. دولة عملاقة فى عدد سكانها .....

٤. جزيرة .....

(ب) ما المقصود بـ...؟

١. الحرب.

٢. الدولة البرية البحرية المجزأة.

٣. الحدود الهندسية

(جـ) فى رأيك : هل الدول الأكثر سكاناً فى العالم هى الأقوى عسكرياً وسياسياً؟ (وضح إجابتك بالأدلة)

السؤال الثانى

(أ) يواجه العالم مشكلات اقتصادية كثيرة مثل الفقر و الجوع و الجفاف فى بعض الأقطارالآسيوية والإفريقية و أمريكا اللاتينية. من خلال دراستك وضح:

١) أسباب النزاع على الأنهار الدولية.

٢) العلاقة بين مصادر الطاقة و الصراعات الدولية.

(ب) ما الفرق بين : الصورة الاجتماعية و الصورة المؤسسية لمفهوم النظام السياسى.

السؤال الثالث

(أ) بم تفسر ..؟

١) فشل و انهيار عصبة الأمم.

٢) نشأة حلف شمال الأطلسى.

(ب) اذكر:

١) أهم العوامل المؤثرة على نشأة الحدود السياسية.

٢) أشكال الحدود السياسية التى تتبع الأنهار.

السؤال الرابع

(أ) دلل على صحة أو خطأ العبارات الآتية:

١) شهدت الخريطة السياسية العالمية تغيرات مستمرة على مر التاريخ.

٢) كل عناصر الأمة ضرورية للدولة.

٣) الطابع السهلى للدولة ليس له آثار سلبية عليها.

٤) أثر إنشاء السد العالى على أهالى النوبة.

(ب) ماذا يحدث إذا : تعاون العالم من أجل مواجهة المشكلات الاقتصادية؟

(جـ) حدد أوجه الشبه و الاختلاف بين التفرقة العنصرية فى كل من الولايات المتحدة الأمريكية و دول جنوب إفريقيا.

امتحان (٢٨)

السؤال الأول

(أ) من المشكلات الاجتماعية ذات البُعد السياسى الأقليات و الهجرة.

من خلال دراستك أجب عما يأتى:

١) دلل على اهتمام الدول و المنظمات بحقوق الأقليات فى العالم.

٢) اذكر دوافع الهجرة الإجبارية.

(ب) اختر الإجابة الصحيحة مما بين القوسين:

١) كان العالم ..... من أهم أساتذة الجيوبوليتيك و كتب عن القوة البحرية

(أرسطو – راتزل – ألفردماهان – رودلف كيلين)

٢) من مجالات الجغرافيا السياسية قديماً دراسة .....

(العلاقات السياسية بين الدول – التحليل السياسى للقوة – الدولة – سياسة النظام العالمى)

٣) يتم الاستعانة بالخرائط التفصيلية فى رسم الحدود السياسية فى .....

(مرحلة التعريف و التخطيط – مرحلة التعيين – مرحلة إدارة الحد – جميع ما سبق)

السؤال الثانى

(أ)

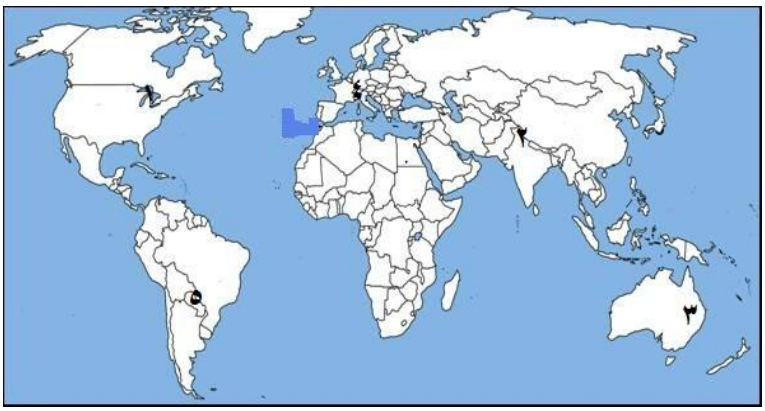

أمامك خريطة للعالم، اكتب ما تدل عليه الأرقام:

١- حد سياسى طبيعى .....

٢- مشكلة حدودية .....

٣- عاصمة صناعية .....

٤- دولة تتعدد بها اللغات .....

٥- دولة حبيسة .....

(ب) قارن بين:

١- خصائص النظام الرئاسى ، و النظام شبه الرئاسى.

٢- الانهار المحليه،والانهار الدوليه مع ذكر مثال لكل منهما.

أبداعات الصفوة فى الواحة والصالون

(جـ)من خلال دراستك وضح رأيك بالأدلة:

١- موقع مصرموقع استراتيجي.

٢- تمتلك مصر العديد من مظاهر القوة.

السؤال الثالث

(أ) بم تفسر ..؟

١- انتشار الأحلاف العسكرية واتساع نطاق الدول المشتركة فيها.

٢- أهمية موقع الدولة بالنسبة لدوائر العرض (الفلكى).

(ب)ماذا يحدث إذا.....؟

١- ارتفعت نسبه الشيوخ و الأطفال في دولة ما.

٢- استطاعت دولة ما أن تحقق اكتفاءً ذاتياً من الغذاء.

(جـ) اذكر أهم زوايا المركب الاقتصادي للدولة.

السؤال الرابع

(أ) ما النتائج المترتبة على.....؟

١- وجود نظام نقل متطور و متكامل داخل الدولة.

٢- وجود مناطق مرتفعة بالدولة.

(ب)ما الفرق بين: الهلال الداخلي ،والهلال الخارجي حسب نظريه ماكيندر؟

(جـ) ما المقصود بكل من ....؟

(١) المياه المحايدة.

(٢) النظام الانتخابي.

امتحان (٢٩)

السؤال الأول

(أ)

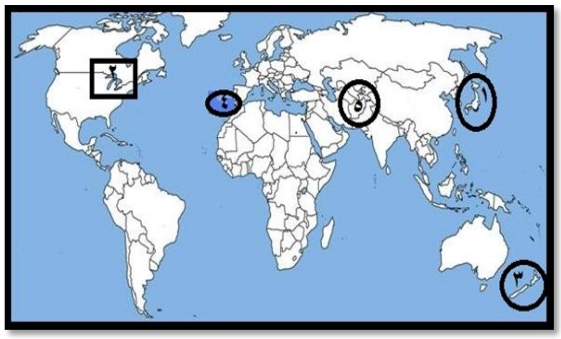

أمامك خريطة للعالم، اكتب ما تدل عليه الأرقام:

١ - دولة موحدة مجزأة.....

٢ - منطقة قلب ذات أهمية اقتصادية.....

٣ - دولة ذات موقع هامشي .....

٤ - مضيق.....

٥ - دولة ذات شكل مندمج ذو بروز.....

(ب)جاء الميلاد الحقيقي للجغرافيا السياسية على يد العالم الجغرافي فردريك راتزلمن خلال دراستك أجب عما يأتي

١ - وضح إسهامات راتزل في الجغرافيا السياسية.

٢ - اذكرأهم إسهامات ابن خلدون في الجغرافيا السياسية.

٣ - اذكر أهداف الجغرافيا السياسية.

(جـ)ما العلاقه بين.....؟

١ - الثورةالصناعيةوالجغرافياالسياسية.

٢ - الحبوب الغذائية، والأمن القومي للدولة.

السؤال الثانى

(أ)ما الفرق بين.....؟

١ - المواقع المركزية، والمواقع الهامشية للدول.

٢ - عصبة الأمم، والأمم المتحدة.

(ب)ضع علامه (√) أمام العبارة الصحيحة وعلامة(X) أمام العبارة غير الصحيحة، مع ذكر السبب:

١ - الرقابة في النظام البرلماني تكون متبادلة. ( )

٢ - يضم مجلس التعاون لدول الخليج جميع الدول المطلة علي الخليج العربي.( )

٣ -الطابع السهلي للدولة لهآ ثاراإيجابية بالنسبة لقوة الدولة.( )

٤ - توجد قاعدة واحدة لتحديدا لمياه الإقليميه تلتزم بها كل دول العالم.( )

(جـ) ماذا يحدث إذا.....؟

١ - تمكنت دولة صغيرة منهزيمة دول ةأكبر منها سكاناً.

٢ - أصبح المستوى التكنولوجي بين دول التكتل الاقتصادي غير متقارب.

السؤال الثالث

(أ)ما النتائج المترتبه علي .....؟

١ - إزالة الحواجزالجمركية وتخفيف تكاليف الإنتاج داخل التكتلات الاقتصادية.

٢ - حصار الاتحاد السوفيتي لبرلين عام ١٩٤٨م.

(ب) ما المقصود بكل من .....؟

(١) العلاقات الدولية.(٢)الجيو بوليتك.

(٣)وطن الأقلية.(٤) المشكلة السياسية.

(السؤال الرابع

الوزن السياسي لأي دولة هو محصلة مقوماتها الطبيعية والبشرية وبالتالي تؤثر هذه المقومات في العلاقات الدولية. من خلال دراستك أجب عما يأتي:

١- وضح أهم التغيرات التي طرأت علي العلاقات الدولية بعد انتهاء الاتحاد السوفيتي.

٢- ما هي طرق النزعات الدولية وقت السلم؟

(ب)قارن بين: الحدود السابقة، والحدود المنطبعة مع ذكر مثال لكل منهما.

(جـ) بم تفسر....؟

١- تعد الجوانب الاقتصادية من أهم مقومات الدولة.

٢- ارتباط دول العالم مع بعضها البعض في منظمات و أحلاف عسكرية دولية وإقليمية.

امتحان (٣٠)

السؤال الأول

(أ) ما المقصود بكل من ..؟

١- الحرب.

٢- النظام الدولى العالمى الجديد.

السؤال الثانى

(أ)

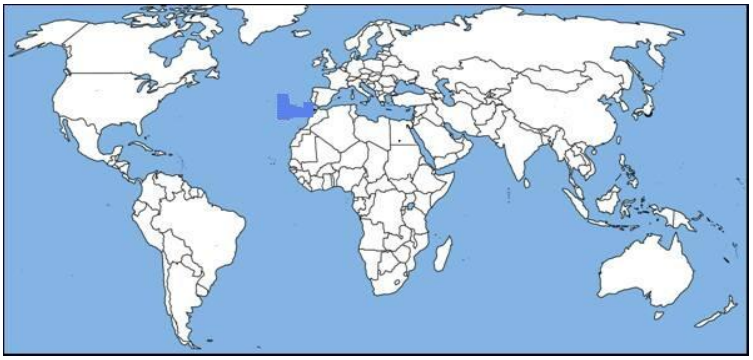

وضح على خريطة العالم السياسية التى أمامك موقع العواصم الآتية ثم صنفها وفقاً للمعيار الذى يناسبها:

١- أمستردام.

٢- برازيليا.

٣- روما.

٤- طوكيو.

٥- كانبرا.

(ب) بم تفسر ..؟

١- أهمية الحدود البحرية السياسية والمياه الإقليمية.

٢- تصاعد مشكلتى سبتة و مليلة عام ١٩٨٥م.

(جـ) ما العلاقة بين ..؟

١- المناخ و قوة الدولة.

٢- تطور وسائل الاتصالات، وتطور علم الجغرافيا السياسية.

السؤال الثالث

(أ) اختر الإجابة الصحيحة مما بين القوسين:

١) يعتبر ..... أقدم التكتلات الاقتصادية فى العالم.

(الاتحاد الأوروبى – النافتا – الكوميسا – الأبيك)

٢) من الدول ذات الشكل المندمج .....

(تركيا – إيطاليا – فرنسا –منغوليا)

(ب) توجد على خريطة العالم السياسية عدد من المنظمات الدولية و الإقليمية منها ذو الطابع السياسى و منها ذو الطابع الاقتصادى. من خلال دراستك أجب عما يأتى:

١) أذكر أمثلة للمنظمات ذات الطابع السياسى والمنظمات ذات الطابع الاقتصادى.

٢) وضح دور هيئة الأمم المتحدة فى حل المشكلات الدولية.

٣) اذكر أهم مجهودات حلف شمال الأطلسى فى حفظ السلام الدولى.

(جـ) ماذا يحدث إذا : أزيلت الحواجز الجمركية بين الدول العربية؟

السؤال الرابع

(أ) برهن صحة أو خطأ العبارات الآتية:

١) استخدمت الأنهار فى التحديد السياسى بالرغم من عيوبها.

٢) حدود مصر السياسية فى الغرب و الجنوب حدود هندسية.

٣) الدوافع الاقتصادية هى أهم الدوافع التى تحرك السكان عبر الأوطان.

(ب) ما النتائج المترتبة على ..؟

١) انتهاء الاتحاد السوفيتى عام ١٩٩١م بالنسبة للعلاقات الدولية.

٢) قيام النظام العالمى الجديد بالنسبة للدول النامية و المتقدمة.

٣) المساحة الكبيرة للدولة.

(جـ) وضح أوجه الشبه، و الاختلاف بين الدولة و الأمة.

امتحان (٣١)

السؤال الاول

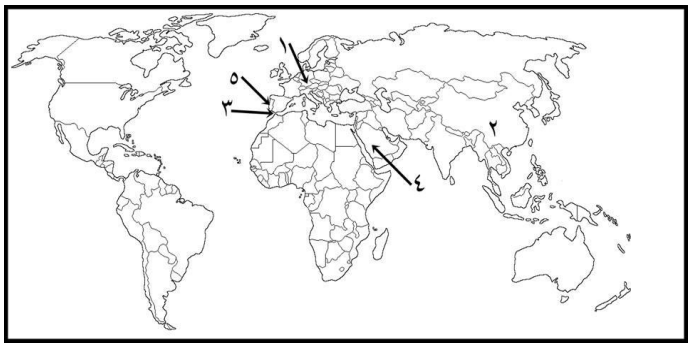

(أ) أمامك خريطة العالم، اكتب ما تدل عليه الأرقام:

١) دولة ذات طابع سهلى .....

٢) دولة عملاقة سكانياً.....

٣) مضيق.....

٤) منطقة قلب ذات أهمية دينية .....

٥) إحدى دول حلف الناتو .....

(ب) دلل على صحة العبارات الآتية:

١) ازدهرت الجغرافيا السياسية مع تطور التكنولوجيا و التقنيات الحديثة.

٢) توجد خلفية تاريخية للنظام الدولى العالمى الجديد.

٣) تطورت أشكال الحدود السياسية عبر العصور.

(جـ) ما المقصود بكل من ..؟

١) العولمة.

٢) العلاقات الدولية.

٣) خصائص السكان.

السؤال الثانى (أ) بم تفسر ..؟

١) أهمية الموقع البحرى للدولة.

٢) لجوء بعض الدول إلى الاعتراف بحقوق الأقليات.

٣) صعوبة قياس الأفراد لقوة الدولة.

(ب) **ماذا يحدث اذا:** نجحت سياسة جورباتشوف فى إيجاد نظام أكثر تطوراً أثناء حكمه لروسيا

(جـ) اختر الإجابة الصحيحة مما بين القوسين:

١) أسس العالم ..... علم الجيوبولتيك فى ميونخ عام١٨٩٩م.

(رودلف كيلين – هوسهوفر – ألفردماهان – راتزل)

٢) من الدول غير كاملة العضوية فى الأمم المتحدة دولة .....

(البحرين – فلسطين – جيبوتى – صربيا)

٣) الرئيس يسود ولا يحكم فى ظل النظام .....

(البرلمانى – الرئاسى – الشبه الرئاسى – جميع ما سبق)

السؤال الثالث

(أ) ما النتائج المترتبة على ..؟

١) التقدم العلمى و التكنولوجى بالنسبة لمناخ الدولة.

٢) تركز وسائل الإنتاج فى يد فئة قليلة من سكان الدولة.

(ب) الرعى نشاط يمارسه الإنسان منذ قديم الأزل و يعتقد البعض أنه نشاط ينشأ على حواف المناطق الزراعية فى المناطق التى لا تكفى أمطارها لنشاط الزراعة.

من خلال دراستك أجب عما يأتى:

١) ما هى أسباب النزاعات السياسية المترتبة على حركة القبائل بين الوحدات السياسية؟

٢) اذكر ثلاثة من الاتفاقيات الخاصة بتنظيم حركة الرعاة.

٣) وضح دور الحشائش فى قوة الدولة عبر العصور التاريخية.

(جـ) قارن بين:

١) المناطق السهلية و المناطق المرتفعة للدولة من حيث:

- الآثار الايجابية.
- الآثار السلبية.

٢) الجغرافيا السياسية و الجيوبوليتيك من حيث أوجه الاختلاف.

السؤال الرابع

(أ) الهدف من تكوين الدول التكتلات الاقتصادية هو تحقيق الأمن الاقتصادى و مزيد من الفرص للجميع تحت مظلة واحدة ، من خلال دراستك وضح:

١) أهداف قيام التكتلات الاقتصادية.

٢) مراحل تكوين الاتحاد الأوروبى.

٣) أهم أنشطة مجلس التعاون لدول الخليج العربى.

(ب) ما العلاقة بين ..؟

١) التنظيم الحكومى، وقوة الدولة.

٢) الجغرافيا السياسية ، و علم السياسة.

امتحان (٣٢)

السؤال الأول

(أ) ما المقصود بكل من ..؟

١) قلب الدولة ٢) الأقليات

(جـ) قارن بين: إسهامات أرسطو و فردريك راتزل فى الجغرافيا السياسية.؟

السؤال الثانى (أ) بم تفسر ..؟

١) تقسيم الدول إلى أقسام إدارية تستمد قرارتها من الحكومة المركزية.

٢) تحاول الدولة الدولة أن تكون عاصمتها محصنة و بعيدة عن الحدود.

(ب) ماذا يحدث إذا ..؟

١) لم توجد قناة السويس و ممرات سيناء الجبلية بمصر.

٢) تركزت جميع السلطات فى يد مؤسسة واحدة من مؤسسات الدولة.

(جـ) ما العلاقة بين: الأنهار الدولية ، و المشكلات السياسية؟

السؤال الثالث (أ) دلل على صحة العبارات الآتية:

١) للاستشعار عن بُعد دوراً هاماً فى الجغرافيا السياسية.

٢) تعد اللغة أهم عناصر تكوين القوميات فى العالم.

(ب)شهد العالم على مر العصور صوراً مختلفة من الأحلاف العسكرية و أصبحت أحد المعالم الرئيسية لسياسية توازن القوى المعاصرة. من خلال دراستك أجب عما يأتى:ـ

١) ما الفرق اسباب نشأة حلف الناتو وحلف وارسو؟

٢) اذكر الأهداف الاحلاف العسكرية؟.

(جـ) قارن بين :

الاتحاد الأوروبى ، و مجلس التعاون لدول الخليج العربى من حيث:

☆ **أهم المؤسسات التى يعتمد عليها كل منها.**

السؤال الرابع

(أ)

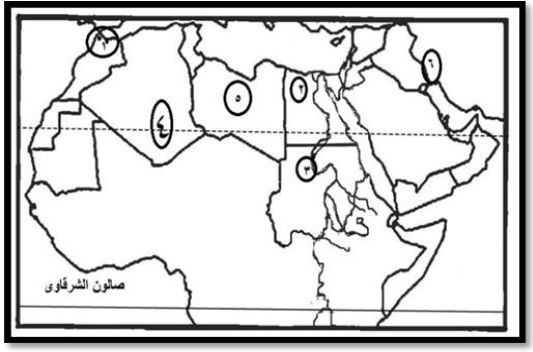

أمامك خريطة صماء للواطن العربي،اكتب ما تدل عليه الارقام:

(١) مدنتين بهما مشكلة سياسية.....و.....

(٢) دولة ذات موقع استراتيجي.....

(٣)نهر دولي.....

(٤) دولة تشرف على البحر بجبهة واحدة .....

(٥) دولة.....

(٦) منطقة حدود نهرية.....

(ب)اختر الإجابه الصحيحة مما بين القوسين:

(١) من الدول التي ترفض استخدام الأقليات لغتها.....(العراق-ايطاليا-سويسرا-المانيا)

(٢)تعد الدولة.....نموذجاً للنظام البرلماني.

(فرنسا- المملكة المتحدة - الولايات المتحدة الامريكية -مصر)

(٣)يفصل مضيق هرمز بين.....

(المغرب وإسبانيا- الصومال وجيبوتي- إيران وعمان- جزيرة سومطرة وسنغافورة)

امتحان (٣٣)

السؤال الأول

(أ) حدد صحة أو خطأ كل عبارة مما يأتي،مع ذكر السبب:

(١)تعد الحماية والأمن الوظيفة الأكثرأهمية للحدود السياسية.

(٢)جاء الميلاد الحقيقي للجغرافيا السياسية علي يد أرسطو.

(٣) الوظائف السيادية في الدولة الفيدرالية من اختصاصات الحكومات الإقليمية.

(٤) قامت الولايات المتحدة الأمريكية بتعديل مياهها الإقليمية الي ٢٠٠ميل بحري.

(ب)قارن بين:

(١) تطور الخريطة السياسية في النصف الأول من القرن العشرين وفي أواخر القرن العشرين.

(٢) خصائص الدولة الفيدرالية و الدولة الكونفدرالية.

(جـ)ما العلاقه بين.....؟

(١) التقنيات الحديثة، والحدود السياسية.

(٢)المناخ، والتكامل الاقتصادي .

السؤال الثانى

(أ)ما النتائج المترتبه علي .....؟

(١) اختلاف توزيع الثروة داخل الدولةالواحدة.

(٢) إحاطة دولة بدولة أخري من جميع الجهات.

(٣) الإغراءات التي تقدمها بعض الدول المتقدمة للعلماء.

(ب) ما المقصود بكل من.....؟

(١) المياه التكميلية. (٢) المشكلة السياسية.

(جـ) دلل علي صحة كل عبارة مما يأتي:

(١) للجغرافيا السياسية دور في اقتراح الحلول للمشكلات السياسية.

(٢)تعد العاصمة ضابط إيقاع لكل أجزاء الدولة.

(٣) يؤدي المناخ المتطرف إلي الحد من فاعلية الأنشطة البشرية.

(٤) للمرئيات الفضائية أهمية في الجغرافيا السياسية.

أبداعات الصفوة فى الواحة والصالون

السؤال الثالث

(أ) ماذا يحدث إذا .....؟

(١) استطاعت دولة ما أن تحقق اكتفاءً ذاتياً من الغذاء.

(٢) امتلكت الأقلية الموجودة بدولة ما قوة اقتصادية.

(ب)ما الفرق بين ..؟

(١) الصورة الاجتماعية، والصورة المؤسسية لمفهوم النظام السياسي.

(جـ) اذكر مميزات الجبال كحدود سياسية بين الدول، مع ذكرأهم أشكالها، وأمثلة تدل عليها.

السؤال الرابع

(أ) اختر الإجابة الصحيحة مما بين القوسين :

(١)الحدود بين مصر وليبيا حدود..... (جبلية – هندسية – بحرية – منطبعة)

(٢) من أمثلة الدول ذات الشكل المستطيل.....(فرنسا- الصين- السويد- اليابان)

(٣)يعد.....قمة أجهزة الاتحاد الأوروبي.
(المجلس الأوروبي- البرلمان الأوروبي- مجلس الاتحاد الأوروبي- المفوضية الأوروبية)

(٤) كانت مدينة..... مقر حلف جنوب شرق آسيا (بغداد- بانكوك- نيويورك- وارسو)

(ب)تعتبر حركه عدم الانحياز من نتائج الحرب العالمية الثانية، ونتيجة مباشرة للحرب الباردة بين المعسكر الغربي و المعسكر الشرقي. من خلال دراستك أجب عما يأتي :

(١) ماأهم التغيرات التي طرأت علي العلاقات الدولية بعد انتهاء الاتحاد السوفيتي؟

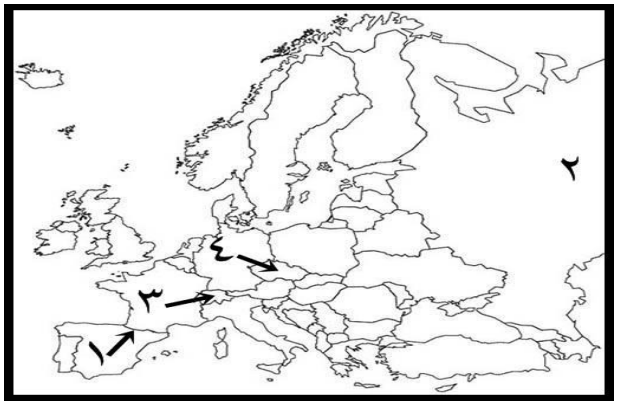

(جـ) أمامك خريطة لقارة أوروبا، اكتب ما تدل عليه الأرقام:

(١) حد سياسي جبلي.....

(٢) أكبر دول العالم مساحة.....

(٣) دولة متعددة اللغات.....

(٤) دولة حبيسة.....

امتحان (٣٤)

السؤال الأول

(أ)

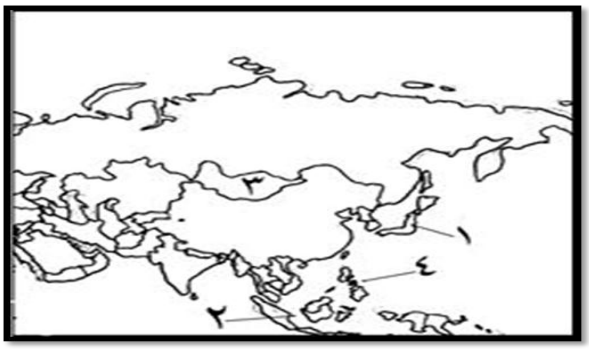

أمامك خريطة لقارة آسيا، اكتب ما تدل عليه الأرقام:

(١) عاصمة مستحدثة.....

(٢)مضيق.....

(٣) دولة حبيسة.....

(٤) دولة بحرية مجزأة.....

(ب)اذكر :

(١) أهداف الجغرافيا السياسية.

(٢) إسهامات فردريك راتزل في الجغرافيا السياسية.

(جـ)قارن بين:

(١) المساحة الكبيرة، والمساحة الصغيرة للدولة من حيث الآثار الإيجابية.

السؤال الثانى

(أ)ما الفرق بين.....؟

(١) العاصمة، وقلب الدولة.

(٢) الدولة، والإقليم.

(ب)بم تفسر.....؟

(١) ظهور التكتلات الاقتصادية في العالم.

(٢) أهمية الغابات كمورد من الموارد الطبيعية للدولة.

(٣) أهمية التقسيم الاجتماعي داخل الدولة كأحد مكونات المركب الاقتصادي.

(جـ) حدد صحة أو خطأ العبارات الآتية:

(١) كثرة الدول المتجاورة سلاح ذو حدين بالنسبة لقوة الدولة.

(٢) كانت للمعاهدات المبرمة بين الدول تأثير واضح في ترسيم الحدود السياسية.

السؤال الثالث

(أ) ما النتائج المترتبه علي .....؟

(١) انهيار الاتحاد السوفيتي و إلغاء الهيكل العسكري لحلف وارسو عام ١٩٩١م.

(٢) تطور نظام النقل الجوي والأقمار الصناعية بالنسبة للجغرافيا السياسية.

(٣) العولمة وظهور الشركات متعددة الجنسيات.

أبداعات الصفوة فى الواحة والصالون

(ب) اختر الإجابة الصحيحة مما بين القوسين:

(١) من أصغر خمس دول في العالم من حيث المساحة.....

(البحرين–الفاتيكان– سويسرا–لبنان)

(٢) يهدف مركز التجارة الدولي إلي.....

(مساعدة الدول في تمويل استثماراتها-تطوير التعاون الدولي- تنمية الصناعة في الدول النامية -تنظيم القضايا النقدية الدولية)

(٣)يفصل نهر..... بين الولايات المتحدة والمكسيك.

(المسيسبي–الراين–الريوجراند–الفستولا)

(جـ) ماذا يحدث إذا.....؟

(١) لم يتم عقد اتفاقيات خاصة بنصيب كل دولة من الثروات.

(٢)لم يكن هناك تنوع موارد بالنسبة لدول التكتل.

السؤال الرابع

(أ)تُعد الهجرة ظاهرة عالمية وكانت في السابق تتم دون مشاكل و لكن مع ترسيم الحدود السياسية ظهرت الهجرة الغير شرعية. من خلال دراستك أجب عما يأتي:

(١) وضح المقصود بالهجرة الغير الشرعية.

(٢) أعط أمثلة للهجرة غير الشرعية بين الدول.

(٣) اذكر دوافع الهجرة الدولية.

(ب) وضح علاقة الاستعمار بمشكلة سبتة و مليلة موضحاً دور المغرب في هذه المشكله.

(جـ) دلل علي صحة مايلي:

(١)يؤثر عددالسكان في العلاقات الدولية.

(٢) توجد خلفية تاريخية للنظام الدولي العالمي الجديد.

امتحان (٣٥)

السؤال الاول (أ)ما العلاقة بين.....؟

(١)تفكك الاتحاد السوفيتي، والنظام العالمي الجديد

(٢) مساحه الدولة، ونظرية الدفاع بالعمق.

(ب) بم تفسر....؟

(١) فشل عصبة الأمم.

(٢) أهمية الدولة كظاهرة سياسية.

(٣) أهمية المياه المحايدة والأرصفة القارية لبعض دول العالم.

(جـ) ماذا يحدث إذا.....؟

(١) استفادت الدول العربية من تجربة الاتحاد الأوروبي كأهم التكتلات الاقتصادية في العالم.

(٢)لم يتفكك الاتحاد السوفيتي.

السؤال الثانى

(أ) الوزن السياسي لأي دولة هو محصلة مقوماتها الطبيعية والبشرية وبالتالي تؤثر هذه المقومات في العلاقات الدولية. من خلال دراستك أجب عما يأتي:

(١) وضح أهم التغيرات التي طرأت علي العلاقات الدولية بعد انتهاء الاتحاد السوفيتي.

(٢)اذكر خصائص النظام العالمي الجديد.

(٣)برهن:يُعد حجم سكان الدولة مقياساً لقوتها و وزنها السياسي إذا توفرت لها المقومات الاخري.

(ب)ما المقصود بكل من .....؟

(١) الدول الحبيسة. (٢) الحدود الطبيعية.

(٣) الأقليات. (٤) الجغرافيا السياسية.

(جـ)قارن بين.....؟

(١) البرلمان الأوروبي للاتحاد الأوروبي، والمجلس الوزاري لدول الخليج العربي.

السؤال الثالث (أ) دلل على صحة العبارات الآتية:

(١) تهتم الدول والمنظمات بحقوق الأقليات في العالم.

(٢) الحجم الكبير للسكان له مميزاته و عيوبه.

(٣) شهدت خريطة العالم السياسية تغيرات سريعة في أواخر القرن العشرين.

(ب) اختر الإجابة الصحيحة مما بين القوسين:

(١)يطلق علي السوق المشتركة لشرق جنوب إفريقيا.....
(الكوميكون–الكوميسا– الأبيك–النافتا)

(٢)جاء الميلاد الحقيقي للجغرافيا السياسية يد العالم.....
(ابن خلدون– ألفرداماهان- فردريك راتزل-ماكنيذر)

(٣)من الدول التي يسود فيها دين واحد.....
(لبنان– السعودية -الولايات المتحدة - إثيوبيا)

(٤)من الدول التي تشرف علي البحر بواجهة واحدة.....
(السعودية –شيلي–فرنسا–المغرب)

(جـ)وضح رأيك: أيهما أنسب لقوة الدولة" العاصمة الساحلية"أم "العاصمة الداخلية" أيد إجابتك من خلال دراستك.

السؤال الرابع

(أ) يُعد مجلس التعاون لدول الخليج العربي منظمة سياسية واقتصادية وإقليمية.

في ضوء دراستك أجب عما يأتي:

(١) اذكر الدول الأعضاء لهذا المجلس.

(٢) وضح أهم الخصائص التي تزيد من تلاحم سكان دول المجلس.

(٣) ما أهداف مجلس التعاون لدول الخليج العربي؟

(ب)

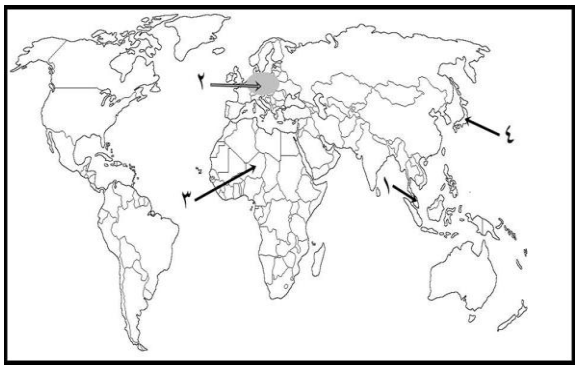

أمامك خريطة للعالم،اكتب ما تدل عليه الأرقام:

(١) دولة منضمة لتكتل الأبيك.....

(٢)تكتل اقتصادي.....

(٣) دولة حبيسة.....

(٤) دولة مجزأة بحرية.....

امتحان (٣٦)

السؤال الاول (أ) أثر التطور المعرفي و التكنولوجي الذي شهده العالم في تطور علم الجغرافيا السياسية. في ضوء هذه العبارة وضح:

(١) كيف أصبحت الجغرافيا السياسية جغرافيا حية علي الهواء.

(٢) أهم المجالات التي استفادت منها الجغرافيا السياسية منتطور وسائل النقل الجوي والأقمار الصناعية.

(ب)

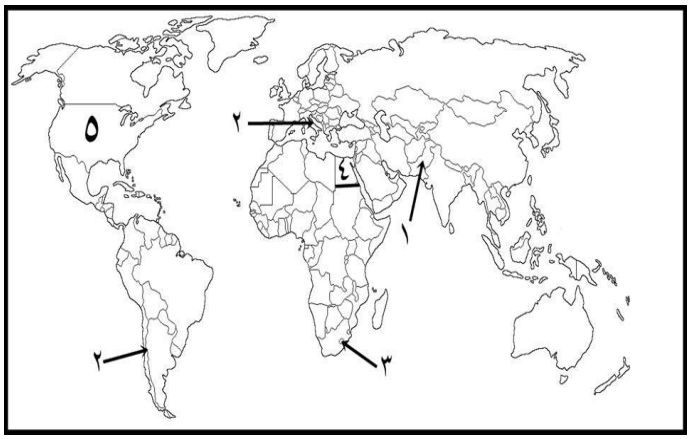

أمامك خريطة للعالم، اكتب ما تدل عليه الأرقام:

(١) دولة فيدرالية تحولت الي دولة وحدوية مركزية.....

(٢) دولة ذات شكل مستطيل.....

(٣) دولة محتواه.....

(٤) من الدول المراسلة للمهاجرين ....

(٥) دولة ذات نظام سياسي رئاسى .....

(جـ) بم تفســـــر.....؟

(١) تقسيم الدول إلي أقسام إدارية.

(٢) صعوبة قياس قوة الدولة.

(٣)لا يستطيع الحدود السياسيةأن تفصل بين شعوب تنتمي لأصول عرقية مختلفة.

(٤) النزاعات السياسية المترتبة على حركة القبائل بين الوحدات السياسية.

السؤال الثانى (أ) ضع علامة(√)أمام العبارة الصحيحة وعلامه (X) أمام العبارة غير الصحيحة، مع ذكر السبب:

(١) لم تتأثر خريطة العالم السياسية بسياسة الاحتواء التي قام بها حلف الناتو في القرن العشرون. ( )

(٢) يدخل الفحم بنسبة كبيرة في التجارة الدولية. ( )

(٣)تعد اللغة أهم عناصر تكوين القوميات في العالم. ( )

(٤) تم تهجيرأهالي النوبة بسبب دوافع قومية. ( )

(٥)تختلف مظاهر السطح لدول الاتحاد الأوروبي. ( )

(ب)ماالعلاقه بين .....؟

(١) الاستعمار، ومشكلة كشمير.(٢) الموارد الصناعية، وقوة الدولة.

(جـ) ماالمقصود بكل من .....؟

(١) الدولة الكونفدرالية.(٢) المواقع الاستراتيجية.(٣)التكنولوجيا.(٤)النظام الانتخابي.

السؤال الثالث (أ) اخترالإجابة الصحيحة مما بين القوسين:

(١) يتم الاستعانة بالخرائط التفصيلية في رسم الحدود السياسية في.....
(مرحلة التعريف والتخطيط- مرحلة التعيين- مرحلة إدارة الحد-جميع ما سبق)

(٣)لم توقع دولة.....علي ميثاق حلف وارسو ولكنها تعهدت بدعم الأعضاء في الحلف.
(رومانيا- الاتحاد السوفيتي –الصين- ألبانيا)

(٤) تعتبر دولة..... دولة قزمية في عدد السكان.(قبرص –الهند–الصين- روسيا

(ب) ماالفرق بين: أهداف حلف وارسو، وأهداف حلف الناتو؟

(جـ) ما النتائج المترتبة علي.....؟

(١) وجود نسبة كبيرة من البطالة بين السكان.

(٢) رسم الحدود السياسية في إقليم السافانا الإفريقية.

(٣) الحرب العالمية الثانية بالنسبة للعلاقات الدولية.

السؤال الرابع (أ) قضت اتفاقية جنيف عام ١٩٥٨م الخاصة بقانون البحار أن مدي المياه الإقليمية يجب ألا يتعدي ١٢ ميلا بحرياً. من خلال دراستك وضح :

(٢) أسباب أهمية اتفاقيات تحديد المياه الإقليمية والدولية.

(٣) أنواع المناطق المائية في العالم.

(ب)اذكر:

(١) إجراءات تكون التكتلات الاقتصادية.

(٢) أهم المتغيرات والتطورات التي أدت إلي الإعلان عن إقامة نظام دولي عالمي جديد.

(٣) العلاقة بين حركة عدم الانحياز والحرب الباردة بين المعسكرين الغربي و الشرقي.

امتحان (٣٧)

السؤال الأول

(أ)ضع علامة صح أو خطأ مع التعليل:

١ - الجغرافيا السياسية تتسم بالتطور والحركة بينما الجيوبوليتيك تتميز بالثبات.

٢ - يمكن أن تتحول الدولة ذات الحكم الفيدرالى إلى دولة ذات حكم كونفدرالى.

٣ - التخوم موارد طبيعية بينما الحدود السياسية لا تحتوى على أى موارد.

٤ - المقومات العسكرية لدول التكتل لا تمثل شرط أساسى لقيام تكتل ناجح.

٥ - ليس هناك من وسيلة لحل المنازعات بين الدول إلا بالحرب المسلحة.

(أ) **دلل جغرافيا على صحة العبارة الآتية:**

١ - اختلاف تصنيف الدول من حيث قدرتها على الإنتاج الغذائى.

٢ - شهدت خريطة العالم السياسية تغيرات سريعة فى أوائل القرن العشرين.

٣ - يوجد عدة أسباب للنزاع بين الدول على الأنهار الدولية.

٤ - فشل الاتحاد السوفيتى فى حصار برلين عام ١٩٤٨م.

(جـ) ما النتائج المترتبة على :

١ - زيادة عدد الدول المجاورة إلى دولة ما.

٢ - تغير مجرى نهر الريوجراند بين الولايات المتحدة والمكسيك.

٣ - انهيار الاتحاد السوفيتى وإلغاء الهيكل العسكرى لحلف وارسو عام١٩٩١م.

٤ - انسحاب باكستان من حلف بغداد.

السؤال الثانى:

(أ) **بم تفسر:**

١ - الهدف الخارجى هو الأكثر تعبيرا عن مفهوم الجيوبولتيك ونظرتها للدولة.

٢ - الدولة الكونفدرالية أقل أنواع الدول وأكثرها هشاشة.

٣ - هناك أهمية كبيرة لاتفاقيات تحديد المياه الإقليمية والدولية.

٤ - فشل عصبة الأمم فى تحقيق أهدافها.

٥ - للنظام العالمى الجديد تأثيره على الدول المتقدمة والنامية على السواء.

(ب) **اكتب ما تشير إليه العبارة:**

١ - يعد من أشهر من كتب الجغرافيا السياسية قديما وصاحب مؤلف (السياسة).

٢ - دولة تختص الحكومة المركزية وحدها فى الأمور السيادية بينما تختص الحكومات المحلية فى إدارة شئونها الداخلية.

٣ - ظاهرة بشرية حديثة، تظهر إلى الخرائط كخطوط تحديد أبعاد الدول.

٤ - نطاق من المياه البحرية تحدد حافته الخارجية من جهة البحر الحد السياسى للدولة.

٥ - مجموعة من الترتيبات والإجراءات التى تهدف إلى تعزيز حالة أو درجة من التكامل الاقتصادى بين الدول.

(جـ) ماذا يحدث إذا:

١- لم يكن للبرلمان حق مساءلة الحكومة.

٢- لم تحكم حدود الدولة معاهدات واتفاقيات دولية.

السؤال الثالث:

(تضم خريطة العالم ١٩٣ دولة كاملة العضوية إلى جانب العديد من الدول غير كاملة العضوية مثل الفاتيكان وفلسطين)

من خلال دراستك وضح:

١- التغيرات التى حدثت على الخريطة السياسية أواخر القرن العشرين؟

٢- ما أهمية اتفاقيات تحديد المياه الإقليمية والدولية؟

٣- ما هى عيوب استخدام الأنهار كحدود سياسية؟

(أ)

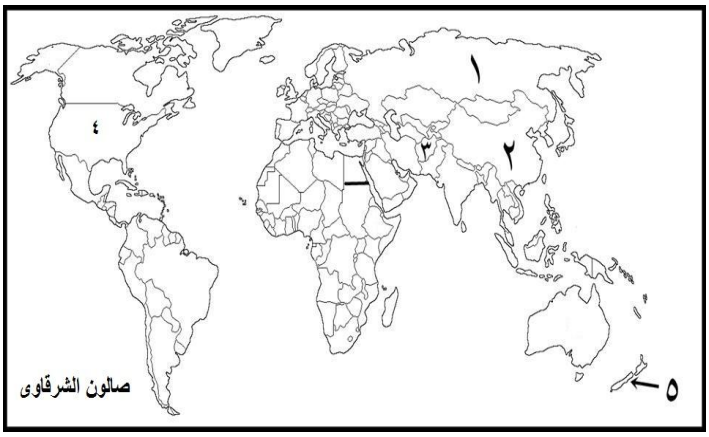

أمامك خريطة للعالم ادرسها جيدا ثم اجب عن الآتى:

١- دولة تغيرت حديثا.

٢- دولة عملاقة.

٣- دولة حبيسة.

٤- دولة مجزأة برية.

٥- دولة هامشية.

السؤال الرابع:

(أ) قارن بين:

١- الجغرافيا السياسية والجيوبوليتيكا.

٢- الدولة الفيدرالية والدولة المركزية.

(ب) اختار من بين الأقواس:

١- تتميز الدولة المركزية بوجود.....

(حزب واحد – حكومة واحدة – أمم متعددة)

٢- الحدود الحضارية هى الحدود التى يتم ترسيمها وفقا للخصائص الحضارية للسكان مثل.....

(اللغات – الديانات – السلالات – كل ما سبق)

(جـ) ما العلاقة بين كل من :

١- العلاقات الدولية – الثورة الصناعية.

٢- الصين – حجم السكان وتأثيره على العلاقات الدولية.

امتحان (٣٨)

السؤال الأول:

(أ) **ضع علامة صح أو خطأ مع التعليل:**

١- أرسطو أشهر من كتب فى الجغرافيا السياسية قديما.

٢- العواصم المجزأة هى العواصم التى قررت بعض الحكومات نقلها من أماكنها إلى مدن أخرى لسبب أو لآخر.

٣- ليس هناك فارق بين مشكلة التفرقة العنصرية فى كل من أمريكا وجنوب أفريقيا.

٤- التكامل يقوم على أساس التشابه فى الموارد لا التنوع.

٥- الجوانب الطبيعية فقط هى المؤثر الحقيقى فى قوة الدولة.

(ب) **دلل جغرافيا على صحح العبارة الآتية:**

١- شكل الدولة المحتوى يؤثر سلبيا على قوتها.

٢- تعدد أنواع المناطق المائية بجوار سواحل الدول.

٣- يمر تكوين التكتلات الاقتصادية بعدة مراحل.

(جـ) **ما النتائج المترتبة على:**

١- تأثير الحجم السكانى الكبير على الدولة ايجابيا وسلبيا.

٢- التطور الحديث لأدوات الحرب وأثره على وظائف الحدود السياسية.

٣- التكامل الذى تسعى إليه التكتلات الاقتصادية.

السؤال الثانى:

(أ) **بم تفسر:**

١- هناك فرق واضح بين علم العلاقات الدولية وعلم الجغرافيا السياسية.

٢- الرقابة متبادلة فى النظام البرلمانى.

٣- تمسك اسبانيا بمدينتى ستة مليله.

٤- وجود قوة عسكرية لدى أعضاء التكتل تعد من مقومات ˙ ياحه واستمراره.

٥- تتعدد طرق حل النزاعات الدولية فى وقت السلم بين الدول.

(ب) **اكتب ما تشير إليه العبارة:**

١- الدول التى تقع داخل اليابس وليس لها اتصال مباشر بالعالم الخارجى بحرا ويتم ذلك من خلال المرور فى أراضى الدولة المجاورة.

٢- السوق المشتركة لشرق وجنوب أفريبيا.

٣- طريقة للدفاع حيث يمكن التخلى عن جزء من الدولة ثم معاودة الدفاع.

(جـ) **ماذا يحدث إذا:**

١- استمرت الهجرة من مصر إلى الدول العربية.

٢- كانت الأقلية منتشرة ومبعثرة فى أنحاء الدولة.

السؤال الثالث:

(أ) **تعد الحدود السياسية ظاهرة بشرية حديثة، تظهر على الخرائط كخطوط تحدد أبعاد الدول، وفى إطار هذه الحدود تمارس الدولة سيادتها على أراضيها ومياهها الإقليمية ومجالها الجوى) اقرأ العبارة ثم اجب:**

١- اذكر عناصر الاتفاق فى مرحلة إدارة الحد فى تخطيط الحدود السياسية.

٢- وضح دور التطورات التكنولوجية فى وسائل الحرب وأثر ذلك على الحدود السياسية؟

٣- ما أهمية دور الحدود السياسية من أجل الحفاظ على اقتصاد الدولة؟

(ب)

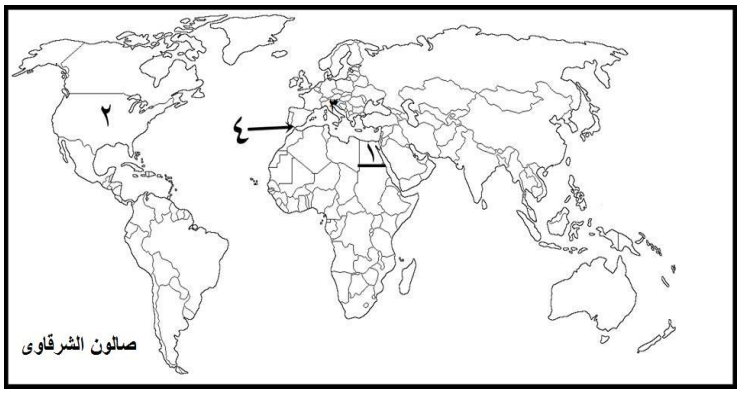

أمامك خريطة للعالم ادرسها جيدا ثم اجب عن الآتى:

١-دولة يعتنق معظم سكانها دين واحد.

٢-دولة لديها اكتفاء ذاتى فى الغذاء.

٣-دولة برية مجزأة.

٤-أهم المضايق على خريطة العالم.

السؤال الرابع:

(أ) **قارن بين:**

١-المياه التكملية والمياه المحايدة.

٢-ظروف نشأة عصبة الأمم والأمم المتحدة.

(ب) **اختار من بين الأقواس:**

١- يتوقف أثر القلاقل السياسية التى تثيرها الأقلية على.....

(حجم الأقلية – توزيعهم الجغرافى – قوتهم الاقتصادية – كل ما سبق)

٢- السوق المشتركة لشرق وجنوب أفريقيا يسمى.....

(النافتا – السوق الأوروبية – الكوميسا – الاتحاد الخليجى)

٣- بقاء التكتلات الاقتصادية مرهون ببقاء..... المشتركة فى التكتل.

(الأمم المتحدة – منظمة التجارة العالمية – البنك الدولى – الدول)

٤- اعتمد النظام الدولى الجديد على.....

(الاعتماد التبادل – مبدأ المشروعية الدولية – توازن المصالح – جميع ما سبق)

(جـ) **ما العلاقة بين كل من:**

١- حجم السكان – قوة الدولة.

٢- الحد السياسى وسيادة الدولة.

امتحان (٣٩)

السؤال الأول:

(أ) **ضع علامة صح أو خطأ مع التعليل:**

١ - أغلبية سكان كشمير مسلمين بما فيهم السلطة الحاكمة لها.

٢ - تقوم التكتلات الاقتصادية على التشابه فى الموارد الطبيعية.

٣ - تم اختيار مدينة واشنطن لتكون مقرا دائما للأمم المتحدة.

(ب) **دلل جغرافيا على صحة العبارة الآتية:**

١ - الجيوبولتيك ترسم تصورا لما يجب أن تكون عليه الدولة فى المستقبل.

٢ - أهمية دراسة مقومات الدولة الطبيعية والبشرية.

٣ - اختلاف الأنهار المحلية عن الأنهار الدولية.

٤ - اختلاف التفرقة العنصرية فى جنوب أفريقيا عن الولايات المتحدة.

(جـ) **ما النتائج المترتبة على:**

١ - اتجاه النظام العالمى الجديد نحو أحادية القطبية.

٢ - اتساع حجم السكان بالنسبة لدول أعضاء التكتلات الاقتصادية.

٣ - وضع الحواجز ونقاط التفتيش ومراكز الحراسة والمراقبة على طول الحدود.

٤ - وجود الدولة فى منطقة متطرفة مناخيا (برد شديد أو حرارة شديدة).

٥ - ظهور أفكار راتزل فى الجغرافيا السياسية.

السؤال الثانى:

(أ) **بم تفسر:**

١ - تتطلب الدولة سلطة وسيادة بينما الأمة يتطلب وجودها تاريخ مشترك.

٢ - تتعدد الحدود السياسية حسب معيار التكوين.

٣ - بالرغم من تعدد اللغات فى الولايات المتحدة إلا أنه لا يوجد أقليات لغوية بالمعنى الحرفى.

٤ - اتجاه معظم دول العالم إلى تكوين التكتلات الاقتصادية.

٥ - توسع حلف الناتو شرق على حساب الكتلة الشرقية.

(ب) **اكتب ماتشير إليه العبارة:**

١ - انضام دولتين أو أكثر فى اتحاد تنظمه معاهدة بينهما لتحقيق غايات مشتركة.

٢ - نطاق يمتد من نهاية المياه الإقليمية إلى مسافة محددة فى اتجاه البحر، وتمارس الدولة فى هذه المياه جميع أشكال الرقابة كالحماية الجمركية.

٣ - هى تلك الحدود السياسية التى تتخذ أشكالا هندسية أو خطوط مستقيمة.

(جـ) **ماذا يحدث إذا:**

١ - لو استطاعت الأمة أن تحصل على السيادة والسلطة.

٢ - إذا وصف الحد السياسى بشكل غير دقيق فى المعاهدة.

السؤال الثالث:

(أ) **ينقسم نظام الحكم فى الدول الاتحادية إلى نوعين فيدرالى وكونفدرالى ويعتمد كل منهما على حكومة مركزية وحكومات أقاليم "**

١- خصائص الدولة الفيدرالية والدولة الكونفدرالية.

٢- حدد أوجه التشابه والاختلاف بين النظامين من حيث الآتى:

أ- السلطة المركزية. الحكومات الإقليمية.

(ب)

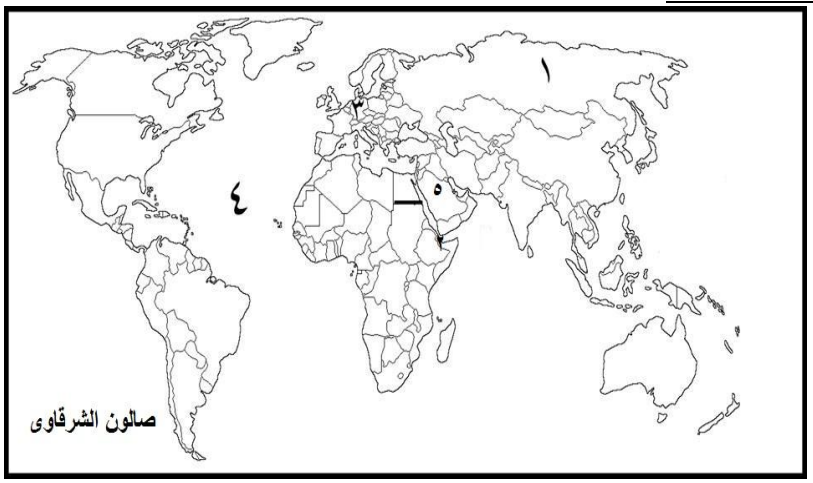

أمامك خريطة للعالم ادرسها جيدا ثم اجب عن الآتى:

١- دولة.....

٢- مضيق.....

٣- دولة.....

٤- المحيط.....

٥- مدينة مقر مجلس التعاون لدول الخليج.....

السؤال الرابع:

(أ) **قارن بين:**

١-الحدود السياسية والتخوم.

٢-الأنهار المحلية والأنهار الدولية.

٣-المقومات البشرية والاقتصادية لقيام التكامل.

٤-طبيعة العلاقات الدولية فى الحرب والسلم.

(ب) **اختار من بين الأقواس:**

١-تعتبر دولة..... من الدول المتعددة فى لغاتها الرسمية وذلك لا يؤثر على قوة الدولة.

(الولايات المتحدة – إيطاليا – الهند – سويسرا)

٢-غالبا ما تمتد هذه الحدود الهندسية فى مناطق.....

(غير آهلة بالسكان – آهلة بالسكان – جبلية – نهرية)

٣-يعد تشكيل التكتلات الاقتصادية ظاهرة حديثة ترجع إلى.....

(قبل الحرب العالمية الأولى – بعد الحرب العالمية الأولى – قبل الحرب العالمية الثانية – بعد الحرب العالمية الثانية)

(جـ) **ما العلاقة بين كل من:**

١-النظام العالمى الجديد – الثورة الصناعية الثالثة.

٢-توفر البنية الأساسية – التكتلات الاقتصادية.

امتحان (٤٠)

السؤال الأول:

(أ) **ضع علامة صح أو خطأ مع التعليل:**

١- الدولة الكونفيدرالية هى الدولة التى يوجد بها حكومة واحدة ومجلس نيابى واحد.

٢- يتمتع البرلمان فى النظام الرئاسى بالسلطة والتشريع.

٣- لا تخضع السفن ولا الأفراد فى المياه الإقليمية لسيادة الدولة المواجهة للمياه.

٤- ليس للعادات والتقاليد بين شعوب الدول دور على قيام التكتل واستمراره.

٥- القوة والوزن السياسى للدول على المسرح الدولى وجهان لعملة واحدة.

(ب) **دلل جغرافيا على صحة العبارة الآتية:**

١- المساحة الكبيرة للدولة تؤثر فى قوة الدولة ايجابيا.

٢- هناك أكثر من اتجاه لتحديد عرض المياه الإقليمية.

٣- اعتمد النظام الجديد العالمى على مبدأ المشروعية الدولية.

٤- تمر عملية تعين الحدود على الطبيعة بعدة مراحل.

(جـ) **ما النتائج المترتبة على:**

١- اختفاء الاتحاد السوفيتى والكتلة الشرقية

٢- استخدام الجبال كحدود سياسية.

٣- المساحة الصغيرة للدولة.

٤- زيادة نسب الأطفال بالنسبة لبقية السكان فى دولة ما.

السؤال الثانى:

(أ) **بم تفسر:**

١- يختلف مفهوم الأمة عن مفهوم الدولة.

٢- هناك العديد من العوامل يتوقف عليها أثر الأقليات على الدول.

٣- للتكتل الاقتصادى أهداف متعددة.

٤- تضاؤل الدور الذى تلعبه حركة عدم الانحياز فى العلاقات الدولية.

٥- تختلف الحدود السياسية عن التخوم.

(ب) **اكتب ما تشير إليه العبارة:**

١- على يده كان الميلاد الحقيقى للجغرافيا السياسية.

٢- وحدة جغرافية مساحية يتم وضع حدود له على أساس ومعايير عملية من قبل الجغرافيين.

٣- هى عبارة عن المناطق البحرية المفتوحة للجميع بدون قيود، ولا تدعى أى دولة ملكيتها.

٤- هى جماعة من البشر يعيشون على رقعة من الأرض لهم تاريخ مشترك ولغة وعادات واحدة.

٥- فرع الجغرافيا البشرية الذى يهتم بتقييم الوزن السياسى للدولة.

(جـ) ماذا يحدث إذا:

١ - اختلاف توزيع الثروة بين أفراد المجتمع وتركزها فى أيدى قلة من الأفراد.

٢ - كانت معاهدة الحدود غير دقيقة.

٣ - استمرت أفكار الجيوبوليتيكا حتى اليوم.

السؤال الثالث (أ) قارن بين:

١ - ارسطر وابن خلدون ودورهم فى الجغرافيا السياسية.

٢ - التهجير الاجبارى والهجرة الاختيارية.

٣ - العلاقات الدولية قديما والعلاقات الدولية حديثا.

٤ - شكل الدولة المندمج والمستطيل.

٥ - الحدود التالية والحدود السابقة.

اختار من بين الأقواس:

١ - من الدول التى تسمح للأقليات باستخدام لغتها.....(ألمانيا – إيطاليا – العراق – أمريكا)

٢ - التكتل هودرجة من درجات التكامل الاقتصادى، الذى يقوم بين مجموعة من الدول المتجانسة.....(جغرافيا – ثقافيا – اجتماعيا – كل ما سبق)

٣ - ظهور نظام دولى جديد للعالم وأصبحت السيادة العالمية لـ.....
(روسيا – أمريكا – الصين – الهند)

٤ - صراع مسلح بين دولتين أو أكثر تنشب لتحقيق مصالح وطنية من وجهة نظر الدولتين.....
(القوة – الحرب – الأحلاف العسكرية – المنازعات)

امتحان (٤١)

السؤال الأول:

(أ) ضع علامة صح أو خطأ مع التعليل:

١- ناقش ابن خلدون موضوع الحدود السياسية المحصنة وموقع الدولة الجغرافى وتأثير المناخ عليها.

٢- الدولة والأمة يتشابهان فى عناصر التكوين وهى السلطة والسيادة.

٣- مصر من الدول ذات الشكل المنتظم.

٤- القوة العسكرية لها علاقة وثيقة بقيام التكتل الاقتصادى.

٥- تتأثر العلاقات الدولية سلبا أو ايجابيا بعوامل كثيرة ومتنوعة.

(ب) دل جغرافيا على صحة العبارة الآتية:

١- المساحة الصغيرة للدول لها عيوب ومميزات.

٢- الحدود السياسية لم تعد قاطعة بين لغات أو ديانات أو سلالات.

٣- ليس بالضرورة توافر الموارد الأولية لنجاح التكتل الاقتصادى.

(جـ) ما النتائج المترتبة على:

١- هجرة السكان من الدولة المرسلة إلى المستقبلة.

٢- تغير نهر ريوجراند لمجراه وأثر ذلك على الحدود السياسية بين أمريكا والمكسيك.

٣- اعتمدت الدولة على وفرة الخام واهملت دور التكنولوجيا.

٤- ارتفاع فئة صغار السن فى (أقل من ١٥سنة) فى الدول النامية.

السؤال الثانى

(أ) بم تفسر:

١- تكوين الأمة يحتاج إلى فترة طويلة لتكوينها على عكس الدولة.

٢- قامت تركيا بنقل عاصمتها من اسطنبول إلى أنقرة.

٣- أهمية التكتلات الاقتصادية.

٤- يمر تكوين التكتلات الاقتصادية بعدة مراحل.

٥- تختلف مشكلة التفرقة العنصرية فى الولايات المتحدة عن دولة جنوب أفريقيا.

(ب) اكتب ما تشير إليه العبارة:

١- مدرسة جغرافية تنادى بدراسة مطالب الدولة التوسعية، أى استخدام الحقائق الجغرافية من أجل التوسع.

٢- مواقع فى الدول ذات أهمية خاصة لا تقل أهميتها عن العاصمة.

٣- القوة التى تعنى نوعية الحكومة ومستويات الإدارة والحكم داخل الدولة.

٤- شكل الدول التى يكون جزء من أرضيها متصل مع اليابس والجزء الآخر موجود كجزيرة فى البحر.

(جـ) ماذا يحدث إذا:

١- لم يتعرف باحث الجغرافيا السياسية على المقومات الجغرافية الطبيعية والبشرية لدولة ما.

٢- إذا زاد عدد الدول المجاورة للدولة.

٣- استمرت ظاهرة هجرة العقول وأثر ذلك على الدول النامية.

السؤال الثالث:

(أ)بعد انتهاء الحرب العالمية الثانية ١٩٤٥م تعددت الجهود المنادية بإقامة منظمة دولية أثباتا وعمقا وأكثر قدرة على حل المشكلات الدولية.اقرأ العبارة ثم اجب عن الآتى:

١- ما هى المنظمة التى ظهرت بعد الحرب العالمية الثانية.

٢- ماهى طبيعة العلاقات الدولية وطرق حل المشكلات فى وقت السلم؟

(أ) **قارن بين:**

١- العواصم القديمة والعواصم المستحدثة.

٢- حدود أفريقيا السياسية وحدود أوروبا من حيث الشكل.

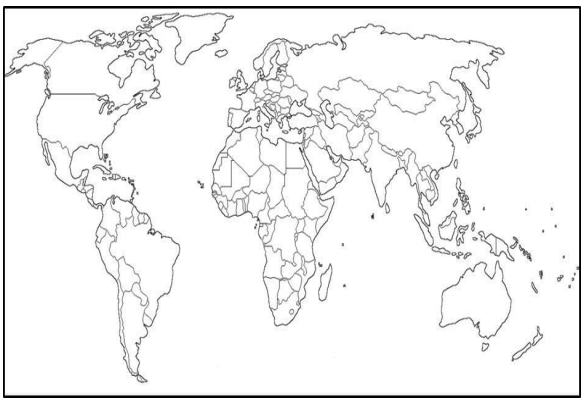

(جـ) أمامك خريطة للعالم وضح عليها ثم انقلها لكراسة اجابتك ما يلى:

١- دولة سهلية الطابع .

٢- منطقة قلب ثقافى.

٣- دولة ذات شكل مستطيل واخرى مجزأة بحريا.

٤- قناة ملاحية تربط بين الشرق والغرب.

السؤال الرابع:

(أ) **اختار من بين الأقواس:**

١- من الدول الهامشية فى العالم.....

(مصر – فرنسا – نيوزيلاندا – تشاد)

٢- أشهر نماذج النظام الرئاسى.....

(روسيا – الصين – الولايات المتحدة الأمريكية – اليابان)

٣- يعتبر..... منطقة تمتد من خط الساحل حتى عمق ١٠٠ قامة وللدولة حق استكشاف الموارد التى بها.

(أعالى البحار – الرصيف القارى – المياه التكميلية – المياه المحايدة)

٤- مرحلة تراجع الوفاق (١٩٧٦ – ١٩٨٥) تدهورت العلاقات بين القطبين بعد تدخل روسيا فى.....

(سوريا – العراق – أوكرانيا – أفغانستان)

٥- تعتبر..... مؤسسة نقدية دولية تأسست عام ١٩٤٤ لتنظيم القضايا النقدية الدولية.

(البنك الدولى – صندوق النقد الدولى – اليونيدو – الفاو)

(ب) **ما العلاقة بين كل من:**

١- المناخ والنشاط الاقتصادى.

٢- علم السياسة وعلم الجغرافيا السياسية.

٣- الحجم السكانى للدولة – قيام التكتل الاقتصادى.

٤- النظام العالمى الجديد – أزمة الخليج ١٩٩٠.

(جـ) ما هى أسباب اختيار العواصم التالية:

- مدريد.
- باريس.
- موسكو.
- نواكشوط.

امتحان (٤٢)

السؤال الأول:

(أ)أي العبارت الآتية صحيح و أيهما خطأ ،لماذا؟

١ـ عقد الملك رمسيس الثالث معاهدة مع الملك حثين عام ١٢٧٨ق.م .

٢ـ ظهر مصطلح الجيوبولتيك لأول مرة على يد العالم الجغرافي هوسهوفر.

٣ـ تعد الحماية والأمن الوظيفية الأكثر أهمية للحدود السياسية.

٤ـ تعد العاصمة ضابط إيقاع لكل أجزاء الدولة.

(ب)بم تفسر....؟

١ـاتساع و تعدد مجالات الجغرافيا السياسية.

٢ـ فشل الاتحاد السوفيتي في حصار برلين.

٣ـ يعد المجلس الوزري الجهاز التنفيذي لمجلس التعاون لدول الخليج العربي.

(ج)

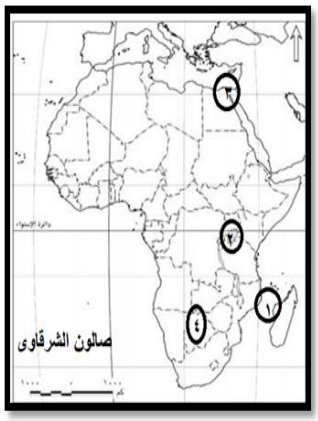

أمامك خريطة صماء لإفرقيا اكتب ما تدل عليه الأرقام على الخريطة:

١ـ مضيق.....

٢ـ بحيرة.....

٣ـ ممر مائي.....

٤ـدولة حبيسه.....

السؤال الثاني:

(أ)تعد الحدود السياسية ظاهرة بشرية ،لأن الإنسان هو الذي يقوم بتخطيطها تبعا لمصالحه الاقتصادية والعسكرية و السياسية في ضوء هذة العبارة وضح:

١ـالفرق بين الحدود السياسية و التخوم.

٢ـ تعدمرحلة التعريف و التخطيط من أهم مراحل تخطيط الحدود السياسية.

(ب) ما العلاقة بين.....؟

١ـ العلاقات الدولية – الثورة الصناعية.

٢ – اللغة – قوة الدولة السياسية.

٣ـ زيادة السكان – الناتج القومي للدولة.

(ج) ما النتائج التي تترتب على:

١ـانهيار حلف جنوب شرق أسيا.

٢ـوجود نسبة كبيرة من البطالة بين السكان.

٣ـإسهامات فردريك راتزال في الجغرافيا السياسية.

السؤال الثالث:

(أ)تجرى الانتخابات في كل مكان بالعالم ،فهي لا تقتصر على الجانب السياسي،ولكنها موجودة في كل مجالات المجتمع في ضوء هذه العبارة وضح:

١ـ مراحل العملية الانتخابية.

٢. دلل جغرافيا :توجد علاقة بين الجغرافيا السياسية وجغرافيا الانتخابات؟

(ب)ما المقصود بالمفاهيم الجغرافيه الأتيه:

١ـ الأحلاف العسكرية.

٢ـ الدولة الكونفدرالية.

٣ـ النظام الانتخابي.

٤ـ المياه المحايدة.

(ج)

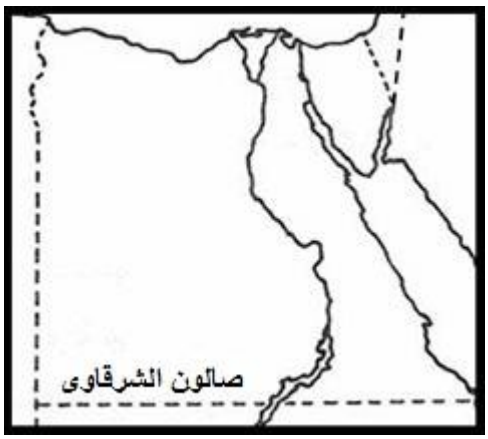

أمامك حريطة صماء لمصر.انقلها في كراسة إجابتك ثم وضح عليها :

١ـ دائره عرض ٢٢ شمالا .

٢ـ خليج العقبة.

٣ـ خط طول ٢٥ شرقا.

٤ـ البحر المتوسط.

٥- قناة السويس.

==========

السؤال الربع:

(أ)ماذ يحدث إذا.....؟

١ـ لم يتم ترسيم الحدود السياسية و تخطيطها بين الدول.

٢ـ كانت الأقلية مركزه جغرافيا في مكتن ما في الدولة.

٣ـ تعاون العالم من أجل مواجهة المشكلات الاقتصادية.

(ب)اختر الإجابة الصحيحة مما بين القوسين :

١ـ من أمثلة الحدود السياسية الجبيلة التي تفصل بين فرنسا و إسبانيا جبال.....

(البرانس – الألب – الانديز – أطلس)

٢ـ تعد الحدود الفاصلة بين ارتيريا و إثيوبيا عام ١٩٩٤ حدود.....

(سابقة ـ منطبعة – تالية –أثرية)

٣ـ يعد..... من أهم أساتذة الجيوبولتيك وهوالذي كتب عن القوة البحرية.

(راتزال ـ أرسطو ـ الفردماهان ـ رودلف كيلين)

٤ـ اعتبر راتزال ..... .بمثابة كائن حي تنطبق عليه قوانين الميلاد و النمو و الوفاة.

(الدولة ـ الإقليم ـ الأمة ـ الإمبراطورية)

(ج)ما الفرق بين:

١ـ الحدود الهندسية – الحدود الإثنوغرافية.

٢ـ الجغرافيا السياسية ـ الجيوبولتيك.

امتحان (٤٣)

السؤال الأول:

(أ)دلل علي صحة أو خطأ العبارات الآتية جغرافيا؟

١ـ تتعدد أشكال الظاهرات الساسية على خريطة العالم السياسية.
٢ـ قوة الدولة في المجال العسكري تلعب دورا مؤثرا في علاقاتها الدولية.
٣ـالحدود السياسية على الجبال تأخد عدة أشكال مختلفة.

(ب) تأثرت خريطة العالم السياسية في السنوات العشر الأخيرة من القرن العشرين بحدث عالمي تمثل في سقوط الاتحاد السوفيتي و تفتيته إلى دول في ضوء هذه العبارة وضح:

١ـ ما المقصود بالنظام العالمي الجديد؟
٢ـ وضح تصورات مستقبل خريطة العالم السياسة ثم أي التصورات من وجهة نظرك سيكون لها القوى العظمى.
٣ـوضح مظاهر تأثير النظام الدولي العالمي الجديد على الدول المتقدمة و النامية.

(ج)

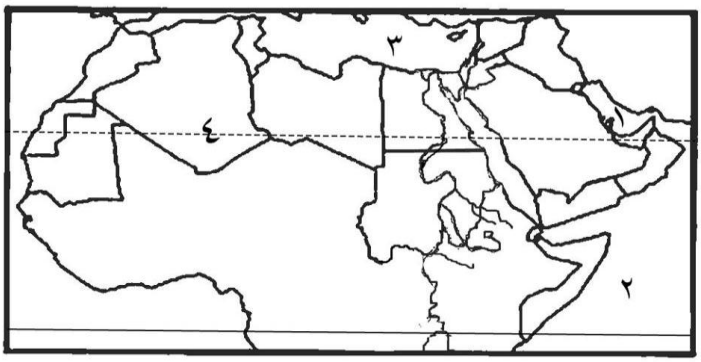

أمامك خريطة صماء للوطن العربي ....اكتب ما تدل عليه الأرقام على الخريطة:

١ـ خليج .....
٢ـالمحيط.....
٣ـالبحر.....
٤ـدائرة عرض.....

السؤال الثاني:

(أ)بم تفسر.... ؟

١ـ تعد المقومات العسكرية من مقومات **نجاح** و استمرار التكتل الاقتصادي.
٢ـأنهيار حلف وارسو.
٣ـ يعد أرسطو أشهر من كتب في الجغرافيا السياسية.
٤ـ سيطرة الأوربين على مضيق جبل طارق.

(ب)اكتب المفهوم أو المصطلح الجغرافي الذي تدل عليه كل من العبارات الأتيه:

١ـ منطقة تشكل أهمية و ثقلا اقتصاديا أو سكانيا أو ثقافيا في الدولة.
٢ـ العواصم التي ظلت لقرون عدة المركز الاقتصادي و الثقافي الرئسي في الدولة.
٣ـ حدود سياسية نشأت بعد نشأة المظاهر الحضارية و تفصل بين مجموعات لغوية.
٤ـنطاق من المياه البحرية تحدد حافته الخارجية من جهة البحر الحد السياسي البحري للدولة.

(ج)ماذا يحدث إذا.....؟

١ـتواجد حجم سكاني مناسب في الدول التي يضمها التكتل الاقتصادي.
٢ـكان هناك عدم ثقة في إجراءت العملية الانتخابية.
٣- استطاعت الدولة أن تحقق اكتفاء ذاتيا من الغذاء.

السؤال الثالث:

(أ)ما النتائج المترتبةعلى .....؟

١ـ تصفية الاستعمار لمستعمراته عند نشأة الحدود السياسية.

٢ـ تأثير الحرب العالمية الأولى و الثانية على خريطة العالم السياسية.

٣ـ التقدم العلمي التكنولوجي و تأثيره على مناخ الدولة.

(ب)ما أوجهه الشبه والأختلاف بين .....؟

١ـالدولة والأمة؟

٢ـ نظام الترشيح الفردي و نظام الترشيح بالقوائم.

(ج)

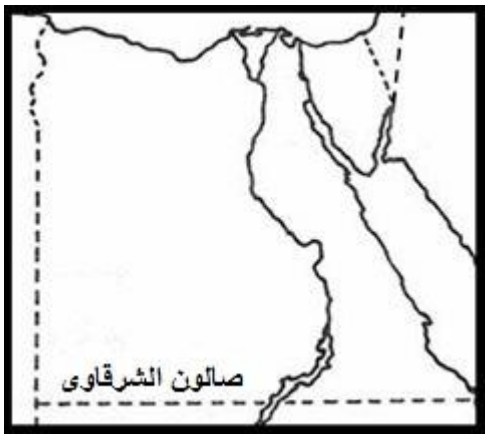

أمامك خريطة صماء لمصر وقع عليها مايلي:

١ـ اسم الدولةالمجاورة لمصر جنوبا .

٢ـخليج العقبة.

٣ـ حدين هندسين .

٤ـحدين طبيعين.

السؤال الرابع:

(أ)((لقد شهدت خريطة الوطن العربي السياسية بعض المشكلات الحدودية التي أوجدها الاستعمار الأوربي))

في ضوء هذه العبارة وضح:

١ـ أسباب تمسك الإ ˙ بليز و إسبانيا بالسيطرة علي مضيق جبل طارق.

٢ـ ما المقصود بالمشكلة السياسية.

(ب) ما العلاقة بين.....؟

١ـالجغرافيا السياسية – العلوم السياسية.

٢ـ تطور وسائل الاتصالات – تطور علم الجغرافيا السياسية.

٣ـالتنظيم الحكومي ـ قوة الدولة.

(ج)ما النتائج التي تترتب على.....؟

١ـ تأثير الثورة الصناعية على الجغرافيا السياسية.

٢ـ ترسيم الحدود السياسية في اقليم السافانا الإفرقية بين دول الإقليم.

٣ـ حصار الاتحاد السوفيتي السابق علي برلين عام ١٩٤٨.

امتحان (٤٤)

السؤال الأول:

(أ)اختر الاجابة الصحيحة مما بين القوسين:

١ـ الحدود الفاصلة لبن دولتي ألمانيا و فرنسا حدود.....

(جبلية ـ حضارية ـ نهرية – هندسية).

٢ـ الحدود السياسية بين مصر و السودان تتماشى مع دائرة عرض.....

(٢٧ـ ٢٥ـ ٢٣ـ٢٢) شمالا.

٣ـ من الدول البحرية المجزأة التي تفصل بين أراضيها دول اخرى، دولة.....

(اليابان ـ الولايات المتحدة ـ إيطاليا ـ أفغانستان).

٤ـ تعتبر.....قمه أجهزة الاتحاد الأوروبي ،و يكون من رؤساء الدول والحكومات التي يتشكل منها الاتحاد الأوروبي.

(المجلس الأوروبي ـ البرلمان الأوروبي ـ المفوضية الأوروبية ـ مجلس الاتحاد الأوروبي).

(ب)بم تفسر.....؟

١ـ أهمية الحكومة وعلى رأسها الحاكم بالنسبة للدولة.

٢ـعدم صلاحية الأنهار كحدود سياسية.

٣ـ أهمية المقومات البشرية و التكنولوجية في قيام التكتلات الاقتصادية.

(ج)

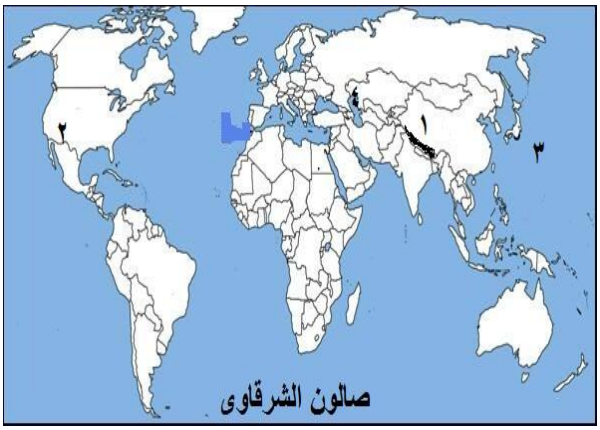

أمامك خريطة صماء للعالم .وضح ما تدل عليه أرقام الخريطة:

١ـ جبال تفصل بين الهند والصين.....

٢ـ نهر يفصل بين الولايات المتحدة و المكسيك.....

٣ـالمحيط.....

٤ـ بحر مغلق .....

==========

السؤال الثاني:

(أ)دلل جغرافيا على صحة أو خطأ العبارات الآتية:

١ - تتعدد وظائف الحدود السياسية في العالم.

٢ - تدعى بعض الدول سيادتها على المياه المحايدة.

٣ - جهود حلف شمال الأطلسي في حفظ السلام العالمي.

(ب)قارن بين:

١ـإسهامات أرسطو و أبن خلدون في مجال الجغرافيا السياسية.

٢ـالمجلس الأوروبي ـ المجلس الأعلى لدول الخليج العربي.

٤ - خصائص النظام الرئسي ـ خصائص النظام البرلماني.

(ج)ما المقصود بالمفاهيم الجغرافية الآتية:

الهجرة الغير شرعية- الحدود الحضارية - العواصم القديمة - الدولة.

==========

السؤال الثالث:

(أ) ((التكتلات الاقتصادية و سيلة تلجأ إليها دول معينة ضمن حيز مكاني:لتحقيق أهداف محددة)) في ضوء هذة العبارة وضح.

١-إجراءات تحقيق التكامل الاقتصادي .

٢-العلاقة بين مجلس الأتحاد الأوروبي و البرلمان الأوروبي.

٣-بم تفسر:نشأة حلف شمال الأطلسي(الناتو).

(ب) ما النتائج المترتبة علي....؟

١-بروز ظاهرة الاعتماد الدولي المتبادل.

٢-تركز سكان الدول في جهات محددة.

(ج) أمامك عدد من خرائط الخاصة بأشكال الدول المختلفة .صنف هذه الأشكال ،أيهما أكثر أهمية في الجغرافيا الساسية ؟ولماذا؟

السؤال الرابع:

(أ)ماذا يحدث إذا.....؟

١- كانت الأقلية مركزة جغرافيا في مكان ما في الدولة.

٢- لم يوجد تماثل بين أنظمة الدول السياسية.

(ب)أمامك مجموعة من أنواع المناطق المائية المختلفة و التي تدعى ببعض الدول سيادتها على عدة مناطق من البحر خارج حدودها البحرية لتحقيق أهداف خاصة.انسب كل منطقة إلى أنواع المناطق المائية.

(١) نطاق من المياه البحرية تحدد حافته الخارجية من جهة البحر الحد السياسي البحري للدولة و تمارس الدولة سيادتها كاملة عليه مثل ممارستها على اليابس.	(أ) المياه التكميلية أو الملاصقة.
(٢)تمارس الدولة في هذة المياه سلطات جمركية و اجراءت خاصة بالرقابة والإشراف لتحقيق الأمن والسلامة.	(ب)المياه الإقيمية
(٣)تضم كل الأشكال المائية المتصلة بالبحر و تقع فوق يابس الدولة وتشمل البحيرات الساحلية ومصبات الأنهار.	(ج)المياة الداخلية
(٤)منطقة تدعى بعض الدول سيادتها عليها وتمنع الدولة ممارسة العمليات العسكرية الأجنبية فيها.	(د)أعالي البحار(المياه الدولية)
(٥)مناطق بحرية مفتوحة للجميع بدون قيود و التي لا تدعى دولة ملكيتها أي مشاع للبشرية.	(ه)الرصف القاري.
(٦) امتداد لليابس تحت مياه البحر و يمتد من خط الساحل حتى عمق١٠٠قامة.	(و)المياه المحايدة.

(ج)في ضوء دراستك للنظام السياسي و الانتخابات بالدولة.وضح ما هي المكونات النظام الأنتخابي مع التطبيق على بلدك مصر.

امتحان (٤٥)

السؤال الأول:

(أ) **أي العبارت الآتية صحيح و أيهما خطأ، مع ذكر السبب؟**

١ - تتشابه الدول البحرية من حيث اشرافها علي المسطحات المائية.

٢ - تحدد الدول الرسوم الجمركية على السلع المستوردة .

٣ - يتم اختيار مدينة ما عاصمة للدولة بناء على عدة عوامل.

٤ - اعتمد النظام الدولي الجديد على مبدأ المشروعية الدولية.

(ب) **ما النتائج المترتبة على:**

١ - التكامل الذي تسعى إليه التكتلات الاقتصاديه.

٢ - زيادة عدد السكان في قارة أوربا و تأثيرهاعلى حدود القارة.

٣ - توزيع حجم الثورة على القطاعات الاقتصادية المختلفة.

(ج)

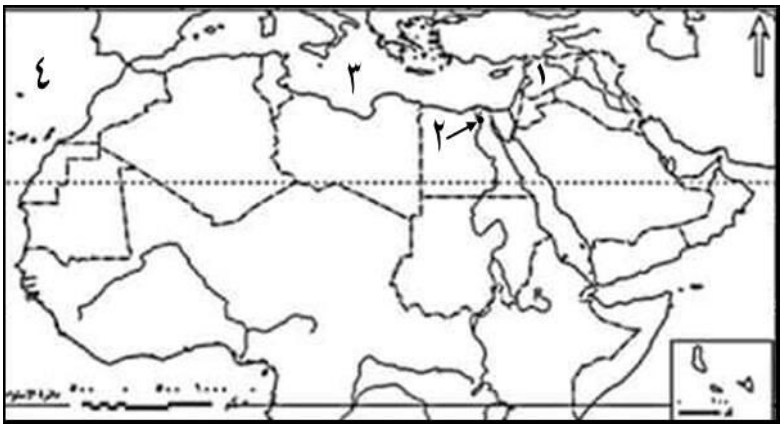

أمامك خريطة صماء للوطن العربي اكتب ما تدل عليه الأرقام على الخريطة:

١ـ دولة تطل على البحر بجبهه بحرية واحدة .....

٢ـمدينة تاريخية .....

٣ـالبحر.....

٤ـالمحيط.....

السؤال الثاني:

(أ) **بم تفسر:**

١ - تضاؤل الدور الذي تقوم به حركة عدم الانحياز في العلاقات الدولية.

٢ - نشأة الحدود السياسية الخطية بين الدول.

٣ - عدم صلاحية الأنهار كحدود سياسية.

(ب) **ما المقصود بالمفاهيم الجغرافية الآتية:**

الأقليات ـ الحدود السابقة ـ الأحلاف العسكرية ـ العواصم الدائمة.

(ج) **ما العلاقه بين....؟**

١ـ تطور صناعة المعدات الحربية ـ تطور الجغرفيا السياسية.

٢ـ زيادة السكان ـ حرفة الرعي.

٣ـالثروات المعدنيةو المصايد ـ المياة المحايدة و الأرصفة القارية.

السؤال الثالث:

(أ) شهدت خريطة العالم السياسية تغيرات سريعة في العشر الأواخر من القرن العشرين.....في ضوء هذه العبارة وضح.

١- إلى أي مدى تنطبق العبارة السابقة على خريطة العالم السياسية الآن.

٢- دلل جغرافيا على صحة هذة العبارة حدوث تغيرات تؤثر على مستقبل خريطة العالم السياسية.

٣- ما الفرق بين معاهدة باريس١٨٥٦ـ اتفاقية برشلونة الخاصة بالأنهار الدولية؟

(ب)

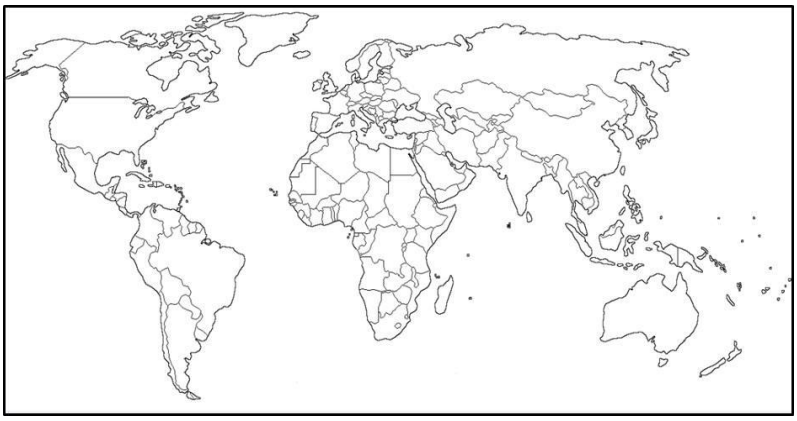

أمامك خريطة صماء للعالم .حدد عليها ما يلي:

١- جبال تفصل بين فرنسا و أسبانيا.

٢- مضيق جبل طارق.

٣- دولة لها حدود بحرية على بحيرة.

٤- أكبر دول العالم مساحة.

٥- بحيرة فيكتوريا.

(ج)ما الفرق بين؟

١ـ المياه الاقليمية ـ المياه التكميلية

٢ـالمفوضية الأوروبية ـ الأمانة العامة لدول الخليج العربي.

= == = = = = = = == = = = = = =

امتحان (٤٦)

السؤال الأول :

(أ)أكمل العبارت الآتية:

١ - ظهر مصطلح الجيوبولتيك لأول مرة علي يد.....العالم السويدي١٨٩٩.

٢ - أكبر قارات بها دول حبيسة هي قارة.....وتليها قارة.....

٣ - يطلق على الثورة الصناعية الثالثة اسم.....

٤ - ظهرت التكتلات الاقتصادية في صورة مشروعات قدمتها.....للدول الأوروبية و دول الشرق الأوسط مثل مشروع.....

(أ) دلل جغرافيا على صحة العبارت الآتية:

١ - هناك اختلاف و تشابه بين الدول والأمة.

٢ - الطابع السهلي له آثار إيجابية على الدولة.

٣ - تمارس الدولة سيادتها كاملة علي المياه الإقليمية.

٤ - توجد العديد من الإجراءت لتحقيق التكامل الاقتصادي بين الدول.

٥ - قيام النظام الدولي العالمي الجديد على عدة أسس.

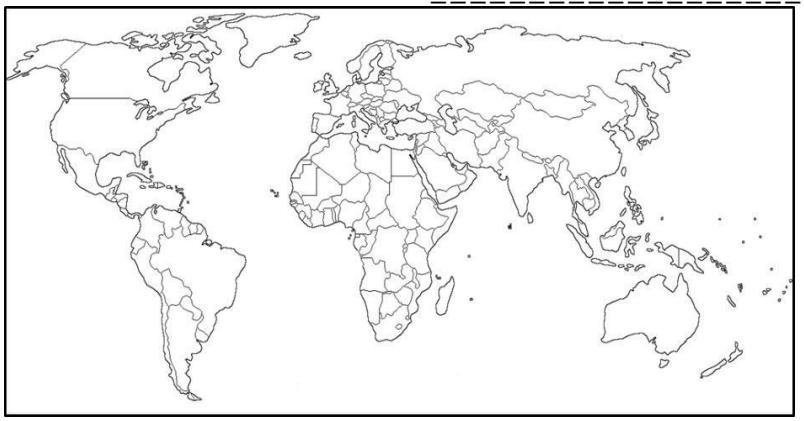

(جـ)حدد على خريطة العالم السياسية موقع المدن الآتية:

(القاهرة- برازيليا- باريس – طوكيو- الكاب)ثم صنف هذه العواصم إلى أشكالها المختلفة.

==========

السؤال الثاني:

(أ) ما العلاقة بين:

١ - الجغرافيا الساسية - علم التاريخ.

٢ - الموارد الصناعية و قوة الدولة السياسية.

(ب) بم تفسر:

١ - أهمية الموقع البحري للدولة؟

٢ - ظهور أهمية الرصيف القاري؟

٣ - استمرار القطبية الثنائية بين الولايات المتحدة و روسيا الاتحادية على المستوى العسكري و الاستراتيجي؟

٤ - يعد المجلس الوزاري الجهاز التنفيذي لمجلس التعاون لدول الخليج العربي؟

أبداعات الصفوة فى الواحة والصالون

(جـ)قارن بين:

١ـ اسهامات أرسطو –آراء الفردماهان في الجغرافيا السياسية.

٢ـالحدود الطبيعية وـالحدود الحضارية .

٣ـأهم مهام البرلمان الأوروبي خصائص المجلس الأعلى لدول الخليج العربي.

==========

السؤال الثالث:

(أ) وضح كيف يتم تقسيم الدوائر الانتخابية مع التطبيق على بلدك مصر؟

(ب) ما النتائج التي تترتب على:

١ - بروز ظاهرة الاعتماد الدولي المتبادل.

١ - التنوع المناخي للدولة سياسيا.

٢ - الاغراءت التي تقدمها بعض الدول المتقدمة أمام العلماء.

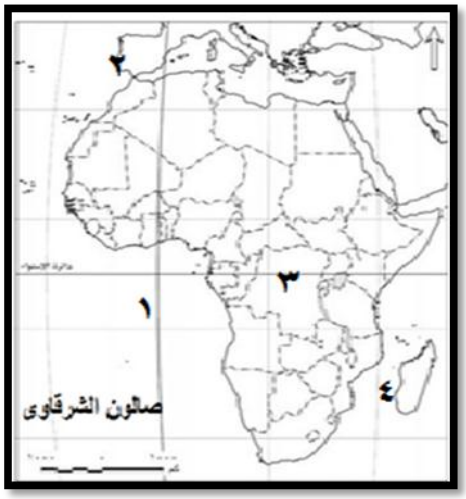

(جـ)أمامك خريطة صماء لأفرقيا،اكتب ما تدل عليه الأرقام علي الخريطة:

١ - خط طول.....

١ - مضيق.....

٢ - دولة ذات شكل مندمج ذو بروز.....

٤ - المحيط.....

السؤال الرابع:

(أ) يتكون نظام الانتخابي في الأساس من مجموعة من المكونات و المقومات في ضوء هذه العبارة وضح:

١ - أوجه الشبه و الاختلاف بين نظام الترشيح الفردي و نظام الترشيح بالقوائم.

١ - وضح ما هي مكونات النظام الانتخابي مع التطبيق علي وطنك مصر.

٢ - دلل جغرافيا على صحة هذه العبارة يتميز النظام البرلماني بعدة سمات وخصائص.

(ب) ماذا يحدث إذا:

١ - كانت الأقلية مركزة جغرافيا في مكان ما في الدولة.

١ - لم توجد قوة عسكرية لدى أعضاء التكتل الاقتصادي.

(جـ) ما المقصود بالمفاهيم الآتية:

التكتلات الاقتصادية- النظام السياسي- قلب الدولة- المياه التكميلية.

امتحان (٤٧)

السؤال الأول:

(أ) **أكمل العبارات التالية بكلمات مناسبة؟**

١- تعد.....أشهر الظاهرات السياسية على خريطة العالم.

٢- من مجالات الجغرافيا السياسية قديما.....و تطور وسائل الاتصالات وتكنولوجيا المعلومات.

٣- من أمثلة الدولة الكونفدرالية مجموعة دول.....

٤- انسحبت دولة..... رسميا من الحلف المركزي بعد الثورة علي النظام الملكي.

٥- مازالت دولة..... الوريث الأكبر لاتحاد السوفيتي.

(ب)

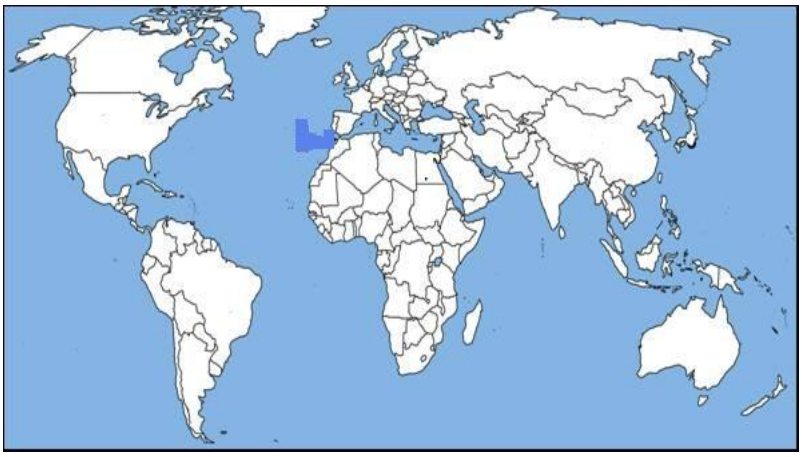

أمامك خريطة صماء للعالم و المطلوب منك أن توقع عليها الآتي:

١- دولة نحيفة من الشرق للغرب في وسط آسيا.

٢- عاطمة تاريخية بالقارة الإفريقية

٣- دولة ذات محتوى بإفريقيا.

٤- دولة برية مجزأة

٥- دولة هامشية.

(جـ) **قارن بين.....؟**

١- اراء الفرد ماهان ورودلف كيلين في الجيوبولتيك

أهداف الأتحاد الأوربي و أهداف مجلس التعاون لدول الخليج العربي.

السؤال الثاني:

(أ) **بم تفسر.....؟**

١- أهمية دراسة الدولة كمجال للجغرافيا السياسية.

٢- خصائص الدولة الكونفدرالية.

٣- أهمية وسائل النقل للدولة العصرية.

٤- الآثار الايجابية للطابع الجبلي بالنسبة للدولة.

٥- خصائص النظام الدولي العالمي الجديد.

(ب) **قارن بين.....؟**

١- تقسيمات ماكيندر للجزيرة العالمية.

٢- أوجه التشابة و الاختلاف بين الدولة الفيدرالية و الدولة الكونفدرالية.

(ج) **ما المقصود بالمصطلحات التالية:**

١ـ الحروب. ٢ـ الكوميسا . ٣ـالاقليات . ٤ـالتخوم. ٥ـالدولة.

أبداعات الصفوة فى الواحة والصالون

السؤال الثالث:

(أ) (تعد القوة الاقتصادية من أهم عناصر الدولة و قوتها).في ضوء هذه العبارة أجب عن الاسئلة الآتية:

١ - ما مؤشرات القوى الاقتصادية؟

٢ - لماذا يصعب قياس قوة الدولة؟

٣ - اذكر مراحل تخطيط الحدود السياسية.

٤ - ما المتغيرات التي تؤثر على مستقبل خريطة العالم السياسية.

٥ - خطورة مشكلة المياه بالنسبة للدول.

(ب)ما النتائج المترتبة على.....؟

١-انهيار حلف وارسو.

٢- التكنولوجيا كعامل مؤثر في قوة الدولة.

(ج)وضح ما يلي.....؟

١ - أسباب الهجرة الاجبارية.

٢ - المشكلات التي تعاني منها الاقليات مع التمثيل بمشكلة الزنوج في الولايات المتحدة و جنوب إفرقيا.

السؤال الربع:

(أ)

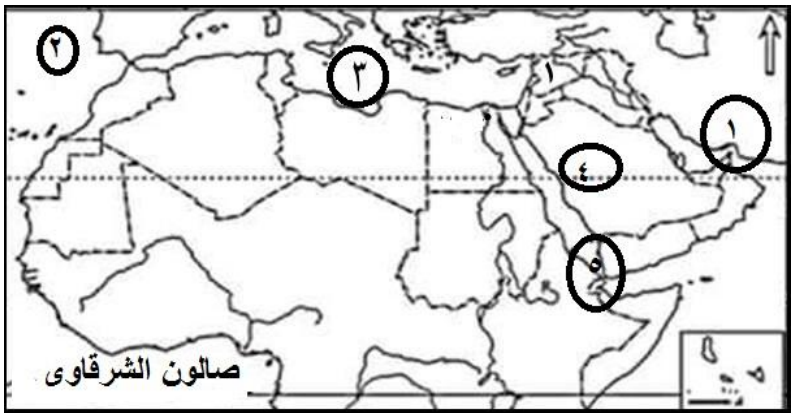

أمامك خريطة للوطن العربي صماء وضح مدلول الارقام المبينة عليها:

١ - مضيق.....

٢ - المحيط.....

٣ - البحر.....

٤ - دولة تطل بجبهتين.....

٥ - مضيق.....

(ب) اكتب المصطلح الجغرافي:-

١-الحدود التي نشأت قبل تعمير منطقة الحد.

٢-الحدود التي نشأت في البداية كخطوط هدنه بين قوتين متصارعتين.

٣-انتقال السكان من دولة إلى أخرى بفرض الاقامة الدائمة.

٤-كلمة روسية تعني إعادة البناء من خلال اعطاء فرصة أكبر للقطاع الخاص.

٥-الانهار التى تجري من منابعها إلي مصبها داخل حدود دولة واحدة.

(ج)أمامك ثلاثة أشكال من الحدود النهرية ..... و المطلوب منك:-

١ - اذكر أنواعها.

٢ - أيهما تفضل و لماذا؟مع استخدام الأمثلة.

امتحان ٤٨

السؤال الأول:

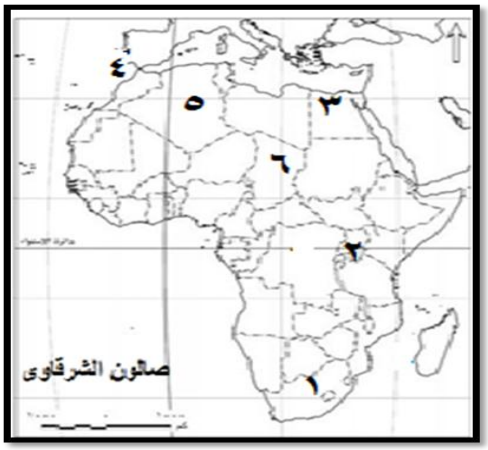

أ) أمامك خريطة لقارة أفريقيا وضح ما تدل عليه الأرقام:

١ - دولة ذات شكل محتوى.....

٢ - بحيرة.....

٣ - دولة تشرف بجبهتين بحريتين.....

٤ - مضيق.....

٥ - دولة تشرف بجبهة بحرية واحده.....

٦ - دولة حبيسة.....

ب) حدد أطراف الصراع في كل مشكلة من المشكلات السياسية الآتية

١ـ سبته و ميليه. ٢ـ كشمير.

(ج)ما أوجه التشابه و الاختلاف بين.....؟

١ـالدولة والأمة. ٢ـالجغرافيا السياسية و الجيوبولتك.

السؤال الثاني:

(أ)بم تفسر.....؟

١ـ أهداف الجغرافيا السياسية.

٢ـأهمية دراسة نظم المعلومات الجغرافية.

٣ - أهم سمات العاصمة.

٤ - شروط الأنتخابات .

٥ - تطور الحدود السياسية عبر التاريخ.

٦ - أسباب النزاع على الأنهار.

(ب)اختر الإجابة الصحيحة مما بين الأقواس.....؟

١ـ تغطي الغابات..... ٪من مساحة اليابس.

(٤٠ـ٦٠ـ٨٥ـ٩٥)

٢ـالحد الغربي لمصر كامل الأستقامة عدا الجزء ..... متعرج قليلا.

(الشمالي ـ الشرقي ـ الجنوبي ـ لاشئ مما سبق)

٣ـمن أمثلة الحدود النهرية التي تتماشى مع خط الوسط نهر.....

(النيل ـ شط العرب ـ سيبو ـ ريوجراند).

٤ـتمتد المياه الإقليمية لمصر و السعوديةلمسافة.....ميل

(٨ـ١٢ـ٣٧ـ٢٠٠).

٥.أقل دول الأتحاد الأوروبي سكانا دولة.....

(ألمانيا – انجلترا – أسبانيا – مالطة).

(ج)ما الفرق بين...؟

١ـالمجلس الأوروبي و مجلس الأتحاد الأوروبي.

٢ـالأنهار المحلية و الأنهار الدولية.

==========

السؤال الثالث:

(أ) ضع علامة √ أمام العبارات الصحيحة و علامة X أمام العبارات الخطأ مع ذكر السبب في الحالتين:

١ - يتميز نطاق الهلال الخارجي بقوة برية عظيمة.

٢ - تواجه الدول ذات الشكل المستطيل (النحيل)مشاكل كثيرة.

٣ - تلعب الجبال دورا هاما في نشأة الدول و حمايتها.

٤ - المؤشر الحقيقي لقوة الدولة العسكرية يعتمد على أفراد الجيش فقط.

٥ - يواجه الرعاة مشاكل كثيرة في تنقلاتهم بين الحدود السياسية.

٦ - يتميز الأمم المتحدة بالحيادية و العدالة المطلقة.

(ب) ما النتائج المترتبة على.....؟

١ - تكوين التكتلات الاقتصادية.

٢ - تشابه العادات و التقاليد بدول التكتل الاقتصادي.

٣ - النزاع بين تونس و ليبيا على تحديد الرصيف البحري.

٤ - الحرب العالمية الأولى و الثانية على تطور الخريطة السياسية للعالم.

(ج) ما المقصود بالمصطلحات الجغرافية التالية:

١ـالمشكلة السياسية. ٢ـالنظام الانتخابي. ٣ـالظهير الساحلي.

٤ـالدول الحبيسة. ٥ـالعولمة. ٦ـالأقليات.

==========

السؤال الرابع:

(أ)

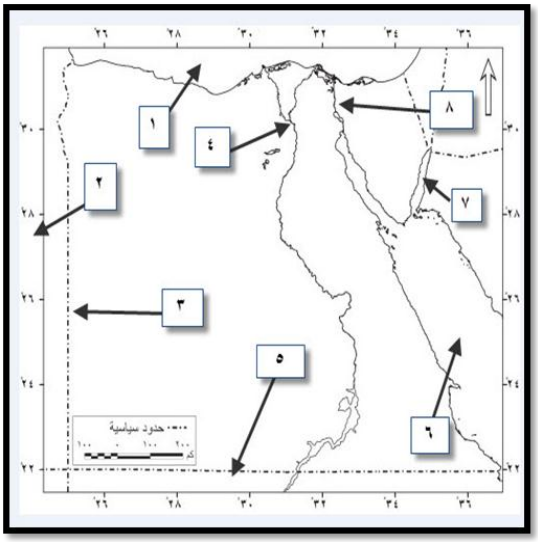

أمامك خريطة لمصر اكتب مدلول الأرقام الموضحة عليها:

١ - البحر.....

٢ - دولة.....

٣ - خط طول.....

٤ - مدينة .....

٥ - دائرة عرض.....

٦ - البحر.....

٧ - خليج.....

٨ - ممر مائى.....

(ب) **قارن بين.....؟**

١- مميزات و سلبيات الحجم الكبير للسكان.

٢- مميزات وعيوب الأنهار كحدود سياسية.

٣- أسس قيام النظام الدولي العالمي الجديد و أهداف مجلس التعاون لدول الخليج العربي.

٤- التخوم و الحدود السياسية.

(ج) **اختر من المجموعة (ب) ما يناسب المجموعة (أ)**

المجموعة (أ)	المجموعة(ب)
١- تعد وسيلة التفاهم و الاتصال و تبادل الآراء و الافكار. ٢- توفير الغذاء بكمية و نوعية كافية للشعب. ٣- فن الإنتاج أي الأساليب و الوسائل المستخدمة في عمليات الإنتاج. ٤- المرحلة التي يتم فيها الاتفاق على منافذ العبور و نقاط التفتيش. ٥- المنطقة التي تلي منطقة المياه التكميلية ويمنع فيها ممارسة العمليات العسكرية.	أ. التكنولوجيا. ب. مرحلة إدرة الحد. ج- اللغة. د- المياه المحايدة. ه- الأمن الغذائي. و- الرصيف القاري.

السؤال الأول : **اختبار (٤٩)**

(أ) **اختر الإجابة الصحيحة مما بين القوسين:**

١- تتكون أركان الدولة من السيادة و الأرض و السلطةو.....
(الموارد الاقتصادية- القوانين- المناخ- الشعب).

٢- يتم تصنيف أنظمة الحكم بالدولة من حيث الشكل إلى نظام ملكي ونظام.....
(شبه رئاسي- جمهوري- برلماني- دكتاتوري)

٣- من الدول ذات الشكل المحتوى في قارة إفريقيا.....
(تشاد- سان مارينو- أثيوبيا- ليسوتو)

٤- تقد الأقلية..... أقل أنواع الأقليات انتشارا.
(اللغوية- الدينية- القومية- العرقية)

٥- يعد الرئيس الأمريكي .....أول من نادى بفكرة النظام العالمي الجديد.
(نيكسون- أوباما- ويلسون- لنكولن)

(ب)

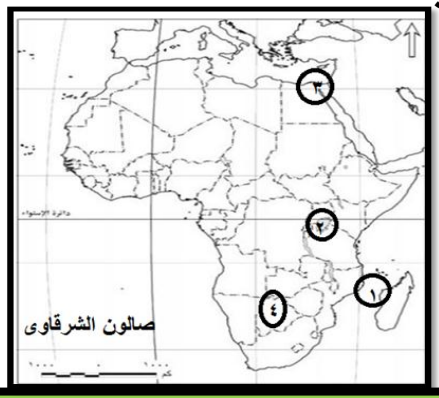

أمامك خريطة صماء لإفريقية وضح مدلول الإرقام المبينة عليها:

١- مضيق.....

٢- بحيرة .....

٣- ممر مائى .....

٤- دولة حبيسة .....

(ج)ماذا يحدث إذا.....؟

١- فقدت هيئة الإمم المتحدة دورها الإنساني .

٢- كانت الإقلية مركزة جغرافيا في مكان ما بالدولة.

٣- انعدمت الثقة في الممارسات الانتخابية.

٤- ارتفع معدل البطالة في دولة ما.

السؤال الثاني:

أ) بم تفسر...؟

١- عدم صلاحية الإنهار كحدود سياسية.

٢- نشأة حلف جنوب شرق آسيا.

٣- أهداف النظام الدولي العالمي الجديد.

٤- خصائص الأمة .

٥- خصائص منطقة قلب الأرض من وجهة نظر ماكيندر.

ب) أكمل العبارت التالية بكلمات مناسبة:

١- يتم تصنيف الدول وفقا للتركيب الديني إلى دول يسود فيها دين واحد و.....و.....

٢- يؤدي تعدد اللغات إلى .....الدول بينمايتحدث سكان العالم أكثر من.....لغة.

٣- التكنولوجيا هي.....بينما يقصد بالتقسيم الاجتماعي داخل الدول.....

٤- تعد الحدود بين أثيوبيا و اريتريا حدود.....بينما الحدود بين الهند و باكستان حدود.....

(ج)اذكر المصطلح الاقتصادي للعبارت التالية:

١- العلم الذي يهتم بدراسة مقومات الدولة الطبيعية و البشرية و أثرها علي قوة الدولة السياسية

٢- المنطقة التي تقع خلف منطقة الشاطئ أو الميناء البحري.

٣- الدول التي يبلغ طولها ٦ أمثال عرضها و مستطيلة الشكل.

٤- مناطق ذات طول وعرض وتوجهها خارجي.

٥- منظمة أقليمية أعلن قيامها عام١٩٨١في مدينة أبو ظبي.

السؤال الثالث:

أ) ما النتائج المترتبة على.....؟

١- تطور وسائل النقل الجوي و الأقمار الصناعية.

٢- موقع الدولة بالنسبة للدول المجاورة.

٣- تطور وسائل النقل.

٤- تصفية الاستعمار المستعمرات على نشأة الحدود السياسية.

٥- مؤتمر سان فرنسيسكو عام ١٩٤٥.

ب) ما المقصود بالمصلحات التالية:

١- الدول الحبيسة.
٢- القوة الديموغرافية.
٣- المياه المحايدة.
٤- الهجرة الغير شرعية.
٥- النظام الدولي العالمي.

(ج)ما الفرق بين....؟

١- خصائص الدولة المركزية و الدولة الفيدرالية.
٢- أهداف الحلف المركزي (حلف بغداد) و أهداف حلف شمال الاطلنطي.

==========

السؤال الرابع:

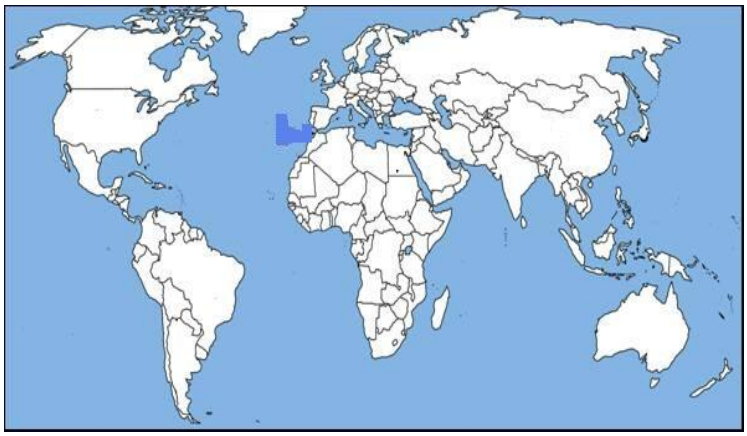

أ) أمامك خريطة صماء للعالم و المطلوب توقيع الآتي:

١- دولة نحيلة من الشرق للغرب بشمال شرق البحر المتوسط
٢- دولة برية بحرية مجزأة بشمال البحر المتوسط.
٣- عاصمة صناعية بأمريكا الجنوبية.
٤- عاصمة تاريخية بإفرقيا .
٥- دولة ذات بروز بآسيا.
٦- دولة هامشية.

(ب) (لا تفصل الحدود فصلا تاما بين شعوب تنتمي لأصول عرقية مختلفة) في ضوء هذه العبارة أجب عن الاسئلة الآتية:

١- دلل على صحة العبارة التالية"تعد مرحلة إدرة الحد من أهم مراحل تخطيط الحدود الساسية".
٢- اذكر وظائف الحدود الساسية.
٣- لماذا تعتبر الصناعة ركيزة أساسية من ركائز اقتصاديات الدول؟
٤- أهمية الرصيف القاري للدول.

(ج)ما رأيك في مشروع العملة الموحدة بين الدول العربية كأحدأنشطة مجلس التعاون لدول الخليج؟
هل تستطيع الدول العربية تحقيق هذا الهدف؟أم لا؟

امتحان (٥٠)

السؤال الاول:

(أ) **اختر الإجابة الصحيحة ممابين القوسين:**

١-تعد دولة.....نموذجا للنظام البرلماني.
(الولايات المتحدة- السعودية- بريطانيا- البحرين)

٢-من الدول غير كاملة العضوية في الأمم المتحدة دولة.....
(فلسطين- الهند- الصين- سوريا)

٣-تعتبر الحدود بين كوريا الشمالية وكوريا الجنوبية حدود.....
(تالية- سابقة- منطبعة- مستحدثة)

٤-تعد الأقليات الروسية من الدول المجاورة لروسيا نموذج للأقليات.....
(اللغوية- الدينة- العرقية- القومية)

٥-تتم اجتماعات المجلس الوزاري لمجلس تعاون دول الخليج العربي كل.....شهور. (٣- ٦- ٨- ١٠)

٦-تم توقيع معاهدة .....عام ١٩٩٢و بمقتضاها تحولت السوق المشتركة إلى الاتحاد الأوربي.
(روما- ما سترخت- كامب ديفيد- كل ما سبق)

(ب)

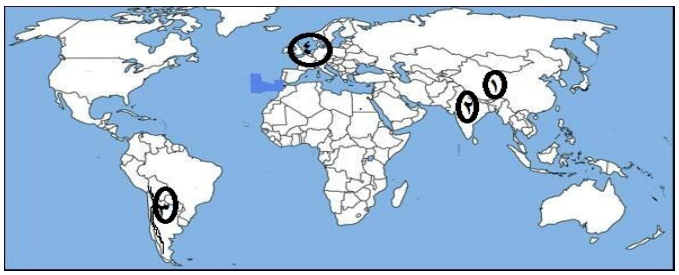

الخريطة التي أمامك خريطة صماء للعالم :اكتب ما تدل عليه الأرقام الآتية:

١-دولة ذات مساحة كبيرة.....

٢-دولة ذات أقلية دينية.....

٣-حد جبلي سياسي.....

٤-دولة ذات عواصم مقسمة.....

(ج)**ما العوامل التي يجب أن تهتم بها بجوار عامل المساحة(العوامل المحددة لأهمية مساحة الدولة)؟**

السؤال الثاني (أ)ضع علامة √ أمام العبارات الصحيحة و علامة X أمام العبارات الخطأ مع ذكر السبب في الحالتين:

١-تؤثر الحبوب الغذائية في علاقات الدول الاقتصادية.

٢-تعد الزيادة السكانية أحد العوامل المؤثرة على نشأة الحدود السياسية.

٣-لا يوجد نزعات بين الدول على الأنهار الدولية.

٤-يمر التكامل الاقتصادي بين التكتلات بعدة مراحل لتحقيقة.

٥-تتشابه الدول البحرية من حيث اشرافها على المسطحات المائية.

٦-تمثل الغابات موردا طبيعيا هاما للدول.

(ب) **ما المقصود بالآتي:**

١-المواقع الاستراتيسجية.

٢-المشكلة السياسية.

٣-المياه المحايدة.

أبداعات الصفوة فى الواحة والصالون

السؤال الثالث:

(أ)

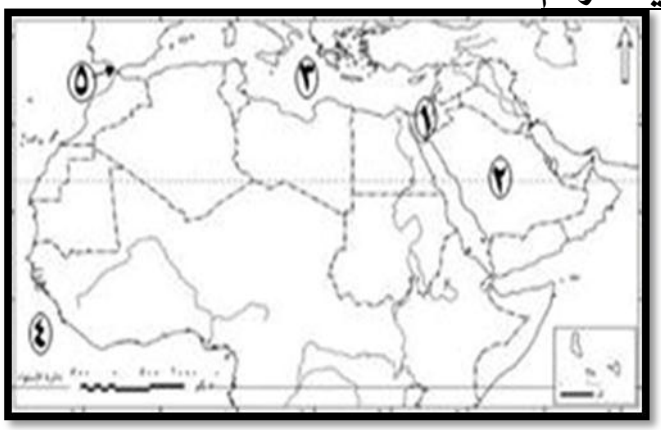

أمامك خريطة صماء للوطن العربي ، اكتب ما تدل عليه الأرقام؟

١-مشكلة سياسية.....

٢-دائرة عرض.....

٣-البحر.....

٤-المحيط.....

٥-مضيق.....

(ب) بم تفسر.....؟

١-أهداف الأحلاف العسكرية.

٢-شروط كوبنهاجن.

٣-أهمية التكتلات الاقتصادية.

٤-أهمية اتفاقيات تحديد المياة الاقليمية و الدولية.

(ج)اختر من القائمة (ب) ما يناسب القائمة(أ)

القائمة (أ)	القائمة (ب)
١- يعد من أبرز مفكري المسلمين و صاحب مقدمة التاريخ	الأثار السلبية للجيال(١)
٢- إدرة شئون البلاد و تشريع القوانين و توفير الخدمات.	التخوم(٢)
٣- يمثل موقع الدولة بالنسبة لخطوط الطول و دوائر العرض.	ابن خلدون(٣)
٤- تمثل عائق أمام حركة التنمية و تصعب من اتصال الدول ببعضها	مهام السلطة(٤)
٥- ظاهرة ثابتة ذات توجه خارجي.	المياه التكميلية(٥)
	الموقع الفلكي(٦)

السؤال الرابع:

(أ) قارن بين.....؟

١-منطقة القلب ذات الأهمية الاقتصادية و منطقة القلب ذات الأهمية الثقافية و الدينية مع استخدام الامثلة.

٢-الأثار الايجابية و السلبية للطابع الجلي بالنسبة للدول.

٣-جذور مشكلة سبته وميلية وجذور مشكلة كشمير.

٤-مزايا و سلبيات الدول ذات الحجم السكاني الكبير.

(ب) الحروب هي صرعات مسلحة من أجل تحقيق مصالح وطنية من وجهة نظر الدولتين في ضوء هذه العبارة وضح الآتي:

١-أسباب الحروب.

٢-طبيعة العلاقات الدولية في وقت السلم.

٣-تأثير النظام العالمي الجديد على الدول النامية و المتقدمة.

(ج) أجب كما هو مطلوب.....؟

١ـ ما أهمية دراسة مقومات الدولة؟

٢ـما النتائج المترتبة على التنوع المناخي؟

امتحان (٥١)

السؤال الأول:

(أ) **ضع علامة √ أمام العبارات الصحيحة و علامة X أمام العبارات الخطأ مع ذكر السبب في الحالتين :**

١- يعد الفروماهان أول من استخدم عبارة الجيوبولتيك.

٢- تتميز سياسة النظام العالمي بالشمولية.

٣- شهدت خريطة العالم السياسة في أواخر القرن العشرين و مطلع العقد الثاني من الألفية الثالثة تغيرات كثيرة.

٤- تهدف منطقة الفاو إلى تمويل استثمارات الدول بغرض الانتاج.

٥- تعد هجرة العقول من أسوء أنواع الهجرات التي تواجه الدول النامية.

٦- تهدف دول حركة عد الانحياز إلى اشعال الحروب بين الدول.

(ب) **بم تفسر.....؟**

١- عوامل اختيار العواصم.

٢- التغيرات التي طراءت على العلاقات الدولية بعد أنتهاء الاتحاد السوفيتي.

٣- دور الأمم المتحدة في حل بعض المشكلات سياسيا و أنسانيا.

٤- أهداف الاتحاد الأوربي.

٥- أثر الأقليات على استقرار الدول.

٦- دور محكمة العدل الدولية بالنسبة لمشكلة الرصيف القاري بين ليبيا و تونس.

(ج) **ما العلاقة بين.....؟**

١- علم الجغرافيا السياسية بعلم الجغرافيا.

٢- التركيب العمري للسكان و قوة أو ضعف الدول.

==========

السؤال الثاني:

(أ) **(تؤدي كثرة الدول المتجاورة إلى زيادة الأعباء و قد تؤدي إلى تحقيق التعاون بالنسبة للدول المحاطه).**

في ضوء العبارة أجب عن الآتي:

١- اشرح العبارة السابقة مع استخدام الأمثلة.

٢- ما العوامل التي يجب أن تهتم بها الدول بجوار عامل المساحة؟

أبداعات الصفوة فى الواحة والصالون

٢-

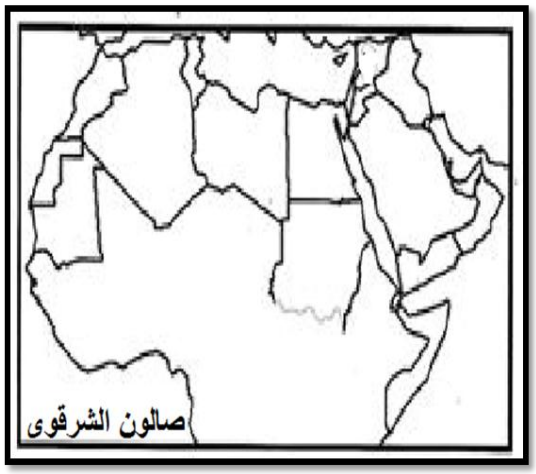

أمامك خريطة صماء للوطن العربي وقع عليها الآتي:

١- مضيق جبل طارق .
٢- مضيق هرمز.
٣- مضيق باب المندب.
٤- قناة السويس.
٥- سيناء
٦- مشكلة سياسية في شمال غرب الوطن العربي.
٧- المحيط الاطلنطي.
٨- المحيط الهندي.
٩- دولة تطل على البحر الأحمربجبهة واحدة في الجناح الإفريقي.
١٠- أحدى مشاكل الإقليات في الجناح الأسيوي العربي.

(ب) ما المقصود بالعبارت التالية.....؟

١- العولمة. ٢-الحروب. ٣-التكتلات الاقتصادية ٤—العلاقات الدولية .

(ج)اختر الاجابة الصحيحة مما بين القوسين:

ملحوظة الهدف من هذا السؤال هو مراجعة شاملة أما أمتحان آخر العام فلا يحتوى علي هذا الكم من الاختيارات.

١- من التجمعات العالمية.....
(حلف الاطلنطي- الأمم المتحدة- السوق الأوربية- جامعة الدول العربية)

٢- من أمثلة العواصم المستحدثة.....
(أثينا- روما- طوكيو-القاهرة)

٣- كل العواصم التالية قديمة عدا.....
(نيويورك- القاهرة- لندن- باريس)

٤- تعد دولة ..... دولةداخلية على الرغم من طول سواحلها البحرية.
(مورتيانيا- اليمن- هولندا- أوغندا)

٥- تغطي الغابات حوالي.....٪من مساحة اليابس.
(٧٠- ٧٥- ٨٥-٩٩)

٦- تمنع دولة..... الاقليات النمساوية من استخدام لغتها.
(بولندا- بولونيا- البانيا- ايطاليا)

٧- تعد مصر و فرنسا من الدول ذات الشكل.....
(المندمج- ذات البروز- المجزأة- كل ما سبق)

٨- تفصل جبال.....بين دولتي شيلي و الأرجنتين.
(الانديز- الروكي- الهيمالايا- الالب)

٩- من أمثلة الانهار خط الوسط نهر.....بين الولايات المتحدة و المكسيك.
(ميسوري-المسيسي- ريوجراند-الأمزون جانيرو)

١- يمتد الرصيف القاري من خط الساحل السؤال الثالث اختر من (ب) ما يناسب المجموعة(أ)

المجموعة (أ)	المجموعة(ب)
١- من الدول التي يقل عدد سكانها عن ١٠٠ألف نسمة.	٣٠٠ميل بحري(١)
٢- من الدول التي وافقت الأقلية استخدام لغتها.	اتحاد غرف مجلس التعاون(٢)
٣- وسعت الصين مياهها للأقليمية لمسافة.	الفاتيكان(٣)
٤- معظم سكان كشمير من.	انهيار حلف وارسو(٤)
٥- يعد من أقدم مؤسسات مجلس التعون لدول الخليج العربي.	العراق(٥)
	المسلمين(٦)

السؤال الرابع:

(أ) اكتب المفهوم أو المصطلح الجغرافي للعبارات التالية:

١- نطاق المياه البحرية تحدد حافته الخارجية من جهة البحر الحد السياسي البحري للدولة.

٢- فرع الجغرافيا الذي يهتم بدراسة المقومات الجغرافية و البشرية للدولة وأثرها على قوتها السياسية.

٣- مؤسسة نقدية دولية انشأت لتنظيم القضايا النقدية الدولية.

(ب) ما النتائج المترتبة علي....؟

١- اسهامات راتزال في الجغرافيا السياسية.

٢- التنوع المناخي للدولة سياسيا.

(ج)أكمل العبارات الاتية بالكلمات المناسبة.....؟

١- يطلق علي الثورة الصناعية الثالثة اسم.....

٢- عقد الملك رمسيس الثاني معاهدة مع الملك الحثين.....عام ١٢٧٨ق.م.

٣- من المنظمات ذات الطابع الاقتصادي.....و.....

٤- حددت بعض الدول القومية لنفسها مناطق في وسط المحيط بهدف.....

الجغرافيا السياسية

2017

100 خريطة

الدرس الأول

امتحان(٥٢)

(أ) ضع علامة √ أمام العبارات الصحيحة و علامة X أمام العبارات الخطأ مع ذكر السبب في الحالتين:

١- الجغرافيا السياسية هي أحد فروع الجغرافيا الطبيعية التي تهتم بالخريطة السياسية العالمية.

٢- أعتبر رودلف كيلين أن الأرض بمثابة جسم الدولة و العاصمة قلبها.

٣- تساعد الجغرافيا السياسة في تعزيز الأمن الوطني و السلام العالمي.

٤- لقد ظلت خريطة العالم ثابتة لفترات طويلة من التاريخ.

٥- للخصائص الثقافية دورا هاما في قيام التكتلات الاقتصادية.

(ب)

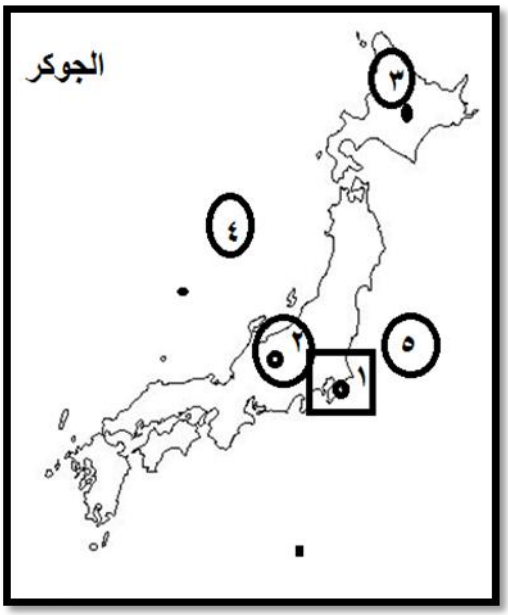

أمامك خريطة صماء لليابان المطلوب ذكر مدلول الأرقام المبينة عليها:

١- عاصمة مستحدثة.....

٢- عاصمة قديمة.....

٣- جزيرة .....

٤- البحر.....

٥- المحيط .....

(ج) ما العلاقة بين...؟

١- الجغرافيا السياسية وجغرافيا الانتخابات

٢- الهجرة و الصرعات السياسية المعاصرة.

السؤال الثاني:

(أ) بم تفسر.....؟

١- أهداف الجغرافيا السياسة.

٢- يعد ارسطو أشهر من كتب في الجغرافيا الساسية.

٣- يعد ماكندر أشهر عالم في الجيبو لتيك.

٤- أهمية اتفاقيات تحديد المياه الأقليمية و الدولية.

٥- تعد الولايات المتحدة الأمريكية متحفا لغويا.

٦- حدوث الهجرة الاجبارية.

(ب) قارن بين.....؟

١- الأنهار المحلية و الأنهار الدولية.

٢- معاهدة باريس ١٨٥٦ و اتفاقية برشلونة الخاصة بالأنهار الدولية.

٣- خصائص الدولة الفيدرالية و الدولة الكونفدرالية.

(ج) ما المقصود بالمصطلحات التالية:

١- الدولة الحبيسة. ٢ـ العولمة . ٣ـ الحدود الهندسية. ٤ـ الاحلاف العسكرية.

أبداعات الصفوة فى الواحة والصالون

السؤال الثالث:

أ) ما النتائج المترتبة على.....؟

١- تأثير الثورة الصناعية على الجغرافيا السياسية.

٢- التغيرات السريعة التي شهدها العالم أوخر القرن العشرين.

٣- تطور وسائل النقل الجوي و الأقمار الصناعية .

٤- أهمية موقع كشمير.

٥- العولمة و ظهور الشركات متعددة الجنسيات.

(ب) اختر الاجابة الصحيحة مما بينالقوسين:

١- قد توجد الأمة في دولة واحدة مثل .....

(أمريكا- الهند -بولندا –لاشئ مما سبق)

٢- من المواقع البحرية الصناعية الاستراجية في مصر .....

(خليج العقبة- نهر النيل- ترعة المحمودية- قناة السويس)

٣- يعرف التجمع الذي يضم معظم دول آسيا و الباسفيكي باسم.....

(الكوميسا- النافتا- الجامعة العربية-عصبة الأمم)

٤- عقد الملك رمسيس الثاني أول معاهدة في التاريخ مع ملك الحيثيين .....عام ١٢٧٨ق.م.

(قراقوش- جنكيز خان- وانج هو- خانوسبل)

(ج)اكتب ما التشير إليه العبارت التالية:

١- المواقع التي تكتسب أهمية بالغة نظرا لاشرافها على الطرق البرية و الطرق الملاحة الدولية.

٢- العواصم التى قررت الحكومات نقلها من مكانها إلى مكان آخر بسبب أو لآخر.

٣- نباتات لا دخل للانسان في نموها أو كثافتها أو في نوعيتها.

٤- وحدة جغرافية لها حدودها الموضوعة على أسس و معايير علمية من قبل الجغرافين.

٥- موقع الدولة بالنسبة لخطوط الطول و دوائر العرض.

السؤال الرابع:

أ) أكمل العبارات التالية بكلمات مناسبة:

١- من أهم المنظمات العالمية..... بينما من أهمها أقليميا.....

٢- تعد حدود دولة...حدود مثالية بينما تم اختيار مدينة...بدلا من مدينة أستانبول مما أعطاها عمقا جغرافيا.

٣- تعد قارة..... من أكثر قارت العالم التي تحتوي على دول حبيسه بسبب.....

٤- تتماشى حدود فرنسا مع أسبانيا مع جبال..... بينما تفصل سلاسل جبال..... بين شيلي و الارجنتين.

(ب) (تعد اتفاقيات تحديد المياه الاقليمية و الدولية من أخطر الاتفاقيات التى تواجه الدول و تسبب المشاكل)في ضوء هذه العبارة وضحالآتي:

١- النزاع بين ليبيا و تونس بخصوص الحد البحري.

٢- خصائص المياه التكميلية و المحايدة.

٣- إجراءت تكوين التكتلات الاقتصادية .

٤- أثر المناخ علي الأنشطة الاقتصادية.

امتحان (٥٣)

السؤال الأول:

أ) ضع علامة √ أمام العبارات الصحيحة و علامة X أمام العبارات الخطأ مع ذكر السبب في الحالتين:

١- دراسة العلاقات السياسية بين الدول لم تكن محور اهتمام الجغرافيا السياسة قديما.

٢- نظام الاستشعار عن بعد متخذي القرار على اتخاذ القرارت السياسية الحكمية.

٣- تقع مدينة سبته و مليله في مواجهة مضيق هرمز.

٤- ظهر الاستقطاب العالمي على أشده في بداية التسعينيات بين الكتلة الشيوعية و الكتلة الرأسمالية.

٥- للأمم المتحدة دورا هاما في حل مشكلة كشمير.

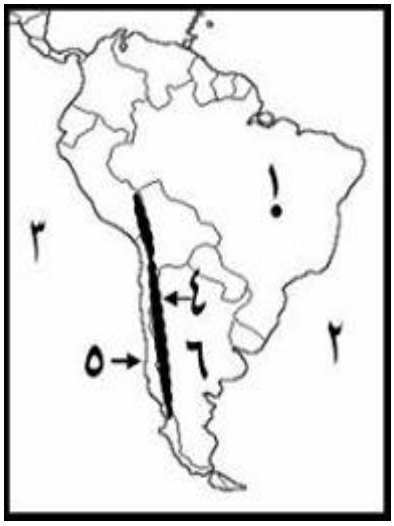

ب) أمامك خريطة صماء لأمريكا الجنوبية و المطلوب منك ذكر مدلول الأرقام:

١- عاصمة صناعية.....

٢- المحيط.....

٣- المحيط.....

٤- سلاسل جبال.....

٥- دولة.....

٦- دولة.....

ج) ما المقصود بالمصطلحات الآتية:

١ـ الدولة.

٢- النظام النتخابي.

٣- منظمة التجارة الحرة .

السؤال الثاني:

أ) بم تفسر.....؟

١- أهمية الحكومة و على رأسها الحاكم بالنسبة للدولة.

٢- تقسيم الدول إلى وحدات إدرية ومحافظات و مراكز.

٣- تحاول الدولة أن تكون عاصمتها محصنة و بعيدة عن الحدود.

٤- تلجأ بعض الدول للأعتراف بحرية الاقليات في لغتها القومية.

٥- تعد الحبوب الغذائية من أهم متطلبات الأمن القومي للدولة.

ب) اختر الإجابة الصحيحة مما بين القوسين:

١- لايساهم الفحم الإبـ.....٪ من حجم التجارة الدولية.

(٢ـ ١٠٨ـ ٣٨)

٢- يعد نهر بوج أحد فروع نهر.....

(الفستولاـ الفولجاـ المسيسبيـ اللوار)

٣- يتفق نهر شط العرب مع.....

(خط العمقـ خط الوسطـ أحد ضفتي النهرـ كل ماسبق)

أبداعات الصفوة فى الواحة والصالون

(ج)ما النتائج المترتبة على.....؟

١- إحاطة دول ما بدولة أخرى من جميع الجهات.

٢- اتساع حجم السكان بالنسبة لدول أعضاء التكتلات الاقتصادية.

٣- التكامل الذي تسعى إليه التكتلات.

٤- ازالة الحواجز الجمركية و تخفيض تكاليف الانتاج داخل التكتلات الاقتصادية.

السؤال الثالث:

(أ) أكمل العبارت التالية بكلمات مناسبة:

١- تأسس حلف وارسو بسبب.....و.....

٢- تعد.....اكثر دول الاتحاد الأوربي سكانا بينما يضم الحلف حوالي..... لغة رسمية.

٣- تم تهجير أهالي النوبةإلى..... بسبب.....

٤- يعد.....مؤسسة نقدية يهدف إلى.....

٥- يبلغ عدد الدول ذات العضوية الكاملة بالأمم المتحدة .....دولة

(ب) تعد مشكلة كشمير من أخطر مشاكل الحدود بين الهند و باكستانفي ضوء هذه العبارة وضح الآتي:

١- أهمية موقع كشمير الجغرافية.

٢- جذور المشكلة.

٣- دور الأمم المتحدة لحل المشكلة.

السؤال الرابع:

(أ) قارن بين.....؟

١- مرحلة التعريف ومرحلة التحديد كأحد مراحل تخطيط الحدود السياسية.

٢- التخوم و الحدود السياسية.

(ب) اكتب مدلول العبارات التالية:

١- الصراع بين دولتين بشكل مسلح لتحقيق مصالح وطنية من وجهة نظر الدولتين.

٢- انتقال شخص من دولة لأخرى بغير الطرق القانونية.

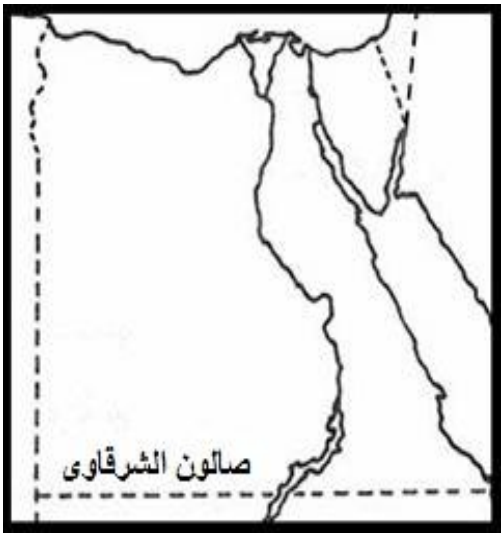

(جـ)أمامك خريطة صماء لمصر وضح عليها الآتي:

١- مدينة القاهرة

٢- قناة السويس.

٣- خط طول ٢٥ ° شرقا.

٤- دائرة عرض٢٢ ° شمالا.

٥- دولة السودان.

٦- دولة فلسطين.

٧- البحر المتوسط.

٨- البحر الأحمر

امتحان (٥٤)

السؤال الأول:

(أ) أكمل العبارات التالية بكلمات مناسبة:

١- تعد..... أشهر الظاهرات السياسية على خريطة العالم.

٢- من التجمعات الاقتصادية..... بينما من الأحلاف العسكرية حلف.....

٣- من وظائف الحدود السياسية الحماية الاقتصادية والوظيفة السياسية والقانونية.....و.....

٤- من أمثلة الحدود الدينية الحدود بين الهند و.....

(ب)

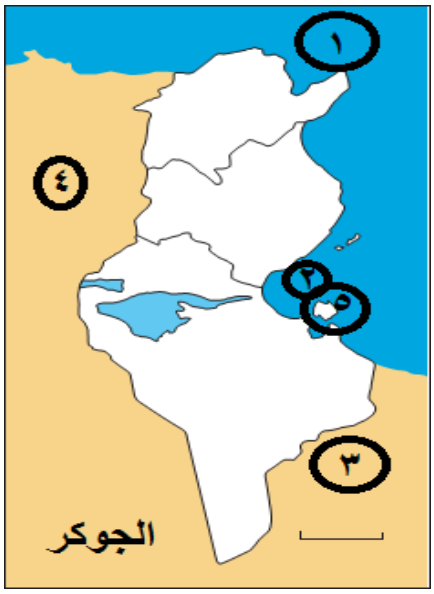

أمامك خريطة صماء لدولة تونس والمطلوب منك ذكر مدلول الأرقام:

١ـ البحر.....

٢ـ خليج.....

٣ـ دولة.....

٤ـ دولة.....

٥-جزيرة .....

(جـ) ما المقصود بالمصطلحات الجغرافية التالية:

١- الجيوبولتيك.

٢- العواصم المجزأة.

٣- القوة التنظيمية.

٤- مجلس التعاون لدول الخليج العربى.

٥- قوات درع الجزيرة.

==========

(أ) السؤال الثانى (أ) بـــم تفســـر.....؟

١- منطقة قلب الدولة ذات ثقل اقتصادى وسكانى وثقافى وسياسى.

٢- شروط قيام الدول (اركان قيام الدولة).

٣- أهمية الموقع الفلكى للدولة.

٤- أهمية الغابات كمورد طبيعى للدول.

٥- أهمية اللغة كأحد المقومات الحضارية لقيام الدول.

(ب) دلل جغرافيا على صحة العبارات الآتية

١- النظام السياسى فى صورته الاجتماعية يقوم بأدوار ووظائف متعددة.

٢- يتميز النظام الرئاسى بعده سمات وخصائص تميزه عن غيره.

٣- النظام الانتخابى فى العالم يستند إلى عدة قواعد و أسس.

٤- يوجد العديد من نماذج اتفاقيات تنظيم حركة الرعاة.

٥- أثر التكتلات الاقتصادية على الساحة العالمية والاقليمية.

أبداعات الصفوة فى الواحة والصالون

(جـ) ما العلاقة بين.....؟

١ - مجلس الاتحاد الأوروبى – البرلمان الأوروبى.

٢ - الثورة الصناعية – العلاقات الدولية.

٣ - الصين – حجم السكان وتأثيره على العلاقات الدولية.

السؤال الثالث:

أ. اختر الإجابة الصحيحة مما بين القوسين:

١ - من الأحلاف العسكرية القائمة حتى الآن حلف.....

(حلف وارسو – حلف شمال الاطلنطى – حلف جنوب شرق آسيا – الحلف المركزى)

٢ - كل البحيرات التالية من مكونات البحيرات العظمى عدا بحيرة.....

(هورن – قارون – إيرى – انتاريو)

٣ - تعد الاقلية..... أقل أنواع الاقليات انتشاراً.

(الدينية – القومية – اللغوية – العرقية)

٤ - تتمتع دولة..... بالاكتفاء الذاتى من حيث الانتاج الغذائى.

(فرنسا – شيلى – مصر – البحرين)

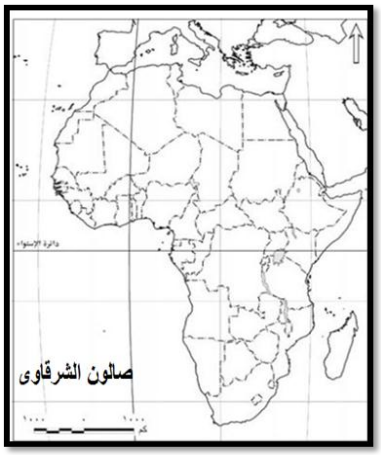

ب. اذكر المصطلح الجغرافى للعبارات التالية:

١ - يوجد بها حكومة واحدة ومجلس ينابى واحد وتسيطر فيها الحكومة على السلطة.

٢ - نطاق ساحلى يغلق الجزيرة العالمية على شكل هلال.

٣ - المواقع التى تقع على الاطراف مثل نيوزيلاندا.

٤ - تضم كل الاشكال المائية المتصلة بالبحر وتقع فوق يابس الدولة.

٥ - اتفاق رسمى بين مجموعة من الدول بهدف استخدام القوة العسكرية.

السؤال الرابع:

(أ) أمامك خريطة صماء لقارة إفريقيا والمطلوب منك توقيع الآتى:

١ - دولة ذات محتوى.

٢ - البحر المتوسط.

٣ - مضيق باب المندب.

٤ - دولة ذات بروز

٥ - ثلاثة دول حبيسة.

(ب) تختلف دول العالم من حيث مظاهر التضاريس فى ضوء هذه العبارة وضح الآتى:

١ - الآثار الإيجابية للسهول.

٢ - الوظيفة السياسية والقانونية للحدود.

٣ - تطور اشكال الحدود السياسية عبر العصور.

٤ - تأثير الصراع حول الموارد الطبيعية ومصادر الطاقة على العلاقات الدولية.

امتحان (٥٥)

السؤال الأول:

(أ) اختر الإجابة الصحيحة مما بين القوسين:

١- من الدول ذات البروز فى قارة إفريقيا.....

(مصر – المغرب – الكنغو – الصومال)

٢- تعد الحدود السياسية ظاهرة.....

(قانونية شرعية – كونية – عابرة – ثابته لاتتغير)

(ب) بـــم تفســـر.....؟

١- تعد مرحلة تعيين الحدود من المراحل الهامة.

٢- قيام التكتلات الاقتصادية.

٣- أهمية التكتلات الاقتصادية.

٤- المقومات العسكرية أحد مقومات نجاح واستمرار التكتلات الاقتصادية.

(جـ) ما المقصود بالمصطلحات التالية:

١- قلب الدولة.

٢- الهجرة الغير الشرعية .

٣- العلاقات الدولية.

السؤال الثانى:

(أ) دلل على صحة العبارات التالية جغرافيا:

١- تبنى الاتحاد الأوروبى لشروط عديدة للأنضمام إليه.

٢- تمتع سكان دول مجلس التعاون بخصائص مشتركة.

٣- الأهداف السياسية لمجلس التعاون لدول الخليج العربى لكى يقوم دوره.

(ب) قارن بين.....؟

الاتحاد الأوروبى ومجلس التعاون لدول الخليج العربى من حيث:-

١- المساحة. ٢.عدد الاعضاء ٣.المقر ٤.الاهداف ٥.اهم المؤسسات التابعة له.

(جـ) ما النتائج المترتبة على.....؟

١- انهيار الاتحاد السوفيتى وإلغاء الهيكل العسكرى لحلف وارسو عام ١٩٩١م.

٢- انهماك الولايات المتحدة والاتحاد السوفيتى (سابقاً) فى سياسة سباق التسلح.

٣- التحولات الكبرى التى شهدها العالم فى منتصف الثمانينات من القرن العشرين.

٤- سياسية الإصلاح التى اتبعها الرئيس جورباتشوف فى الاتحاد السوفيتى.

السؤال الثالث:

(أ) **ماذا يحدث إذا.....؟**

١- كانت الأقلية مبعثرة فى الدولة.

٢- فقدت الثقة فى العملية الانتخابية.

٣- لم تهتم الدول بحماية الغابات.

(ب) **ضع علامة (√) أمام العبارات الصحيحة وعلامة (X) أمام العبارات الخطأ مع ذكر السبب فى الحالتين:**

١- يتكون حلف شمال الاطلنطى من ١٧ دولة ثم انضمت إليه تركيا وأسبانيا عام ١٩٤٥ ( )

٢- نص حلف وارسو على أن يكون مفتوحاً لانضمام جميع دول العالم. ( )

٣- يتم اختيار العواصم على ضوء موقعها وسهولة اتصالها ببقية اجزاء الدولة. ( )

٤- تمثل المواقع الاستراتيجية أهمية للدول. ( )

٥- يعتمد التكامل الاقتصادى بين الدول على تشابه المنتجات. ( )

.....

(جـ) **ما رأيك فى القضايا التالية.....؟**

١- التحديات التى تواجه قيام تكتل اقتصادى عربى موحد.

٢- قوات درع الجزيرة المشتركة والصراعات الحالية.

السؤال الرابع:

(أ)

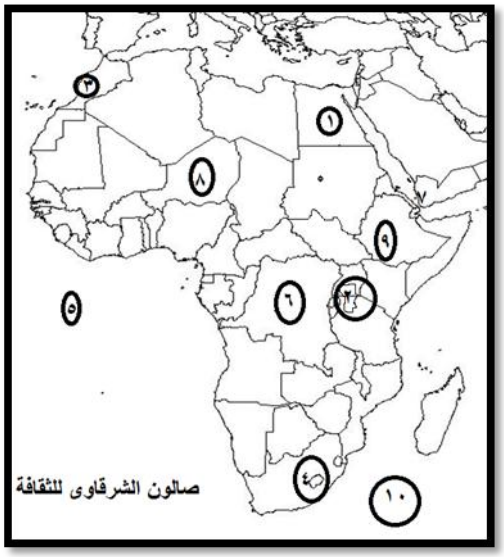

أمامك خريطة صماء لقارة إفريقيا والمطلوب ذكر مدلول الارقام التى بها:

١- دولة مندمجة.....

٢- ثانى بحيرة عذبة فى العالم.....

٣- دولة بها مشكلة سياسية.....

٤- دولة محتواه.....

٥- المحيط.....

٦- دولة ذات بروز.....

٧- مضيق.....

٨- دولة حبيسة.....

٩- دولة حبيسة.....

١٠- المحيط.....

(أ) **أن الاستقرار العالمى لن يتم الإ من خلال قواعد الشرعية الدولية واحترام دور الأمم المتحدة فى ضوء هذه العبارة وضح الآتى:**

١- اهداف النظام العالمى الجديد.

٢- الأسس التى يقوم عليها النظام العالمى الجديد.

امتحان (٥٦)

السؤال الاول

(أ) أختر الإجابة الصحيحة مما بين القوسين

١- تحولت سويسرا من دولةكونفدرالية إلى دولة.....
(وحدوية مركزية – كونفدرالية – رأسمالية – إرهابية)

٢- تعد مدينة..... عاصمة مستحدثة باستراليا.
(برازيليا – كانبرا – ملبورن – جاكرتا)

٣- تعد دولتى بتسوانا وتشاد من الدول.....
(الساحلية – المحيطية – الحبيسة – لا شئ مما ذكر)

٤- طالب مجلس الأمن من أسبانيا والمغرب حل الخلاف بينهما عن طريق.....
(الحوار – القتال المسلح – طرد سكان منطقة الخلاف – فصل الأقليم ذاتيا)

(ب)بـــم تفســـــر.....؟

١- تمسك أسبانيا بالسيطرة على سبته ومليله.
٢- ظهور مشكلة كشمير.
٣- أهمية موقع كشمير.
٤- أهداف الاحلاف العسكرية.
٥- نشأة حلف شمال الأطلنطى.
٦- نشأة حلف وارسو.

(جـ) ما المقصود بالمصطلحات التالية.....؟

١- الحدود السياسية.
٢- التخوم.
٣- النظام السياسى.
٤- القوة التنظيمية.

السؤل الثانى:

(أ) ضع علامة (√) أمام العبارات الصحيحة وعلامة (X) أمام العبارات الخطأ مع ذكر السبب فى الحالتين:

١- حجم السكان يؤثر فى قوة الدولة فى مختلف المجالات خاصة فى المجال الاجتماعى والسياسى. ( )
٢- اعتماد الصناعة فى الدولة خاصة الصناعات الحربية على خامات معدنية من داخلها على جانب كبير من الأهمية. ( )
٣- تؤدى وحدة اللغة إلى ضعف وتفكك الدولة. ( )
٤- يعد الدين من عوامل التجانس السكانى للدولة. ( )
٥- تعد وسائل النقل من الأمور الضرورية للدولة العصرية. ( )
٦- للهجرة السكانية أثار إيجابية وأخرى سلبية على الدول المرسلة والدول المستقبلة للمهاجرين. ( )

(ب) أكمل العبارات الآتية: بكلمات مناسبة:-

١- تصنف أجهزة الحكم من حيث الشكل إلى نظام.....و.....

٢- تعد دولة..... نموذجا للنظام شبه الرئاسى.

٣- الانتخابات أداة..... وعن طريقها يتم الاختيار على أساس..... بين كل المواطنين.

٤- يتكون النظام السياسى من عدة مؤسسات منها.....و..... و القضائية.

٥- يقوم الاتحاد الأوروبى على ركيزتين هما.....و.....

٦- تعد..... أهم المقومات التى تدفع أو تشجع على قيام التكتلات الاقتصادية بينما أفرز النظام الدولى خلال فترة ما بعد الحرب العالمية الثانية ظاهرة.....

(جـ) ما المقصود بكل من :-

١- المياه الدولية.

٢- الحدود الاثنوغرافية.

٣- منظمة التجارة الحرة.

==========

السؤال الثالث:

(أ)

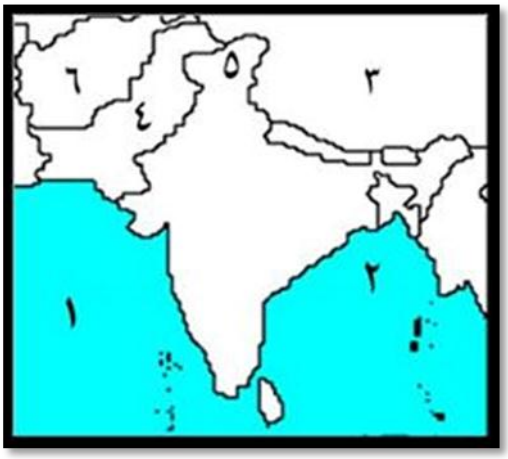

أمامك خريطة للهند صماء المطلوب منك ذكر مدلول الارقام:

١- البحر.....

٢- خليج.....

٣- دولة عظمى.....

٤- دولة.....

٥- مشكلة سياسية .....

٦- دولة ذات بروز.....

(ب) ما النتائج المترتبة على.....؟

١- النظام الدولى العالمى الجديد على الدول النامية والمتقدمة.

٢- احتكار دول الغرب الرأسمالية للسلاح والمال والتكنولوجيا.

٣- التغير فى مكونات وعناصر قوة الدولة نتيجة للتطورات التكنولوجية.

٤- اعلان جورباتشوف استقالته من رئاسة الاتحاد السوفيتى.

(جـ) إلى من تنسب هذه الأعمال.....؟

١- أشهر من كتب فى الجغرافيا السياسية والذى تناول تحديد عناصرالدولة المثالية فى خمسة عناصر.

٢- أبرز مفكرى الاسلام الذى اهتم بظاهرتى القبيلة والمدينة.

السؤال الرابع:

(أ) ما العلاقة بين.....؟

١- مساحة الدولة وقوة الدولة.

٢- التنظيم الحكومى وقوة الدولة.

(ب)قارن بين.....؟

١ - خصائص نطاق الهلال الداخلى ونطاق الهلال الخارجى.

٢ - الموقع الجغرافى والاستراتيجى لمدينتى سبته ومليله.

٣ - المياه الداخلية والمياه الاقليمية (خصائص كل منهم).

٤ - المبادئ الحاكمة للنظام العالمى الجديد وخصائص النظام الدولى العالمى الجديد.

(جـ) ما رأيك فى:-

١ - كيفية الوصول إلى سلام شامل فى العالم.

٢ - السوق العربية المشتركة هل هى واقع سيتم أم لا.

مع اطيب تمياتى للجميع بالنجاح والتوفيق الجوكر هانى الشرقاوى

فريق عمل كتاب ١٠٠ اسبرطة الجزء الثانى((الامتحانات))

١- هانى الشرقاوى
٢- ابراهيم حامد
٣- حسن سالم المعصراوى
٤- كامل ابو على
٥- احمد يحيى
٦- عصمت النقيب
٧- كحلاوى فتحى
٨- مصطفى الدهشورى
٩- ياسر الباشا
١٠-طلعت ليلة
١١-هند سليم
١٢-اسلام هليل
١٣-سيد الخطيب
١٤-وائل حسين
١٥-محمود الحلوانى
١٦-محمد مجدى
١٧-احمد مجدى
١٨- سعيد رزق